১৬ পাতার সংখ্যা

দাম : ৫ টাকা

কর্মসংস্থান

www.karmosangsthan.com

Vol. 36 ■ Issue No. 1 ■ 7th January 2023 ■ Saturday ■ Kolkata ■ R.N.I. 44167/88

ভর্তি চলছে
10th, 12th, BA, MA, B.Sc., M.Sc., B.Com., M.Com., B.LiSc.
B.Ed., B.P.Ed., M.Ed., M.P.Ed., D.El.Ed., LLB, LLM
D.Pharmacy, B.Pharmacy, Paramedical, GNM / B.Sc. Nursing
BBA, BCA, MBA, MCA, B.Tech, M.Tech, Ph.D
www.haldargroup.org
HALDAR GROUP (সোনারপুর)
GOVT. REG. No. : IV-1903-00118/2022
Admission 6294181779
Franchisee 7003323135

সাঁতরাগাছি, খড়গপুর, আদ্রা, রাঁচি, চক্রধরপুর ওয়ার্কশপে

দক্ষিণ-পূর্ব রেলে ১,৭৮৫ অ্যাপ্রেন্টিস

মাধ্যমিক ও আই.টি.আই থেকে পাশ

নিজস্ব সংবাদদাতা, কলকাতা : দক্ষিণ-পূর্ব রেলের খড়গপুর, চক্রধরপুর, আদ্রা, রাঁচি ডিভিশন ও সিনি ওয়ার্কশপ 'অ্যাপ্রেন্টিস' হিসাবে ১,৭৮৫ জন ছেলেমেয়ে নিচ্ছে। নেওয়া হবে এইসব ট্রেডে : ফিটার, টার্নার, ইলেক্ট্রিশিয়ান, ওয়েল্ডার, মেশিনিস্ট, মেকানিক (ডিজেল), পেইন্টার, রেফ্রিজারেশন অ্যান্ড এ.সি. মেকানিক, লাইনম্যান, ওয়াইন্ডার, কার্পেন্টার, কেবল জয়েন্টার, ফোর্জার অ্যান্ড হিট ট্রিটার। কারা কোন ট্রেডের জন্য যোগ্য।

শিক্ষাগত যোগ্যতা : কোনো স্বীকৃত পর্ষদ বা, বিশ্ববিদ্যালয় থেকে মোট অন্তত ৫০% নম্বর পেয়ে মাধ্যমিক পাশ ছেলেরা এন.সি.ভি.টি.'র অনুমোদিত আই.টি.আই. থেকে এরপর ৭ পাতায়

নতুন ব্যাচে ভর্তি চলছে
ICE Academy
WBCS'24 SSC
General Combined
PSC-JE (EE, ME, CE)
বালিগঞ্জ কেন্দ্র
9804412898
7044517509

১,৪৫৮ টাইপিস্ট ও স্টেনো কেন্দ্রীয় সুরক্ষা বাহিনীতে

উচ্চমাধ্যমিক ছেলেমেয়ের জন্য

নিজস্ব সংবাদদাতা, নয়া দিল্লি : সেন্ট্রাল রিজার্ভ পুলিশ ফোর্স 'হেড কনস্টেবল (মিনিস্ট্রিয়াল)' ও 'অ্যাসিস্ট্যান্ট সাব-ইন্সপেক্টর (স্টেনোগ্রাফার গ্রেড-।।।)' পদে ১,৪৫৮ জন ছেলেমেয়ে নিচ্ছে। কারা কোন পদের জন্য যোগ্য :

হেড কনস্টেবল (মিনিস্ট্রিয়াল) : শিক্ষাগত যোগ্যতা : যে কোনো শাখায় উচ্চমাধ্যমিক পাশ ছেলেমেয়েরা কম্পিউটারে ইংরিজি টাইপিংয়ে মিনিটে অন্তত ৩৫টি শব্দ তোলার গতি থাকলে আবেদন করতে পারেন। মূল মাইনে : ২৫,৫০০-৮১,১০০ টাকা।

শূন্যপদ : ১,৩১৫টি (জেনাঃ ৫৩২, ও.বি.সি. ৩৫৫, তঃজাঃ ১৯৭, তঃউঃজাঃ ৯৯, ই.ডব্লু.এস. ১৩২)।

অ্যাসিস্ট্যান্ট সাব-ইন্সপেক্টর (স্টেনোগ্রাফার) : শিক্ষাগত যোগ্যতা : যে কোনো শাখায় উচ্চমাধ্যমিক পাশ ছেলেমেয়েরা ইংরিজি শর্টহ্যান্ডে মিনিটে অন্তত ৮০টি শব্দ এরপর ৫ পাতায়

কর্মসংস্থান
৩৬
বছরে পা দিল
পাঠক-পাঠিকা, বিক্রেতা, বিজ্ঞাপনদাতা ও শুভানুধ্যায়ীদের শুভেচ্ছায়

এবার প্রাইমারির টিচারের ইন্টারভিউয়ে ক্লাস নিতে হবে

আরো ৪ জেলার ইন্টারভিউ ১০ থেকে ১৪ জানুয়ারি

রঞ্জিৎ ঘোষ, কলকাতা : পর্যায়ের ইন্টারভিউয়ের তারিখ প্রাথমিকের প্রথম পর্যায়ের পর দ্বিতীয়, তৃতীয়, চতুর্থ ও পঞ্চম ঘোষণা করল পশ্চিমবঙ্গ প্রাথমিক শিক্ষা পর্ষদ। প্রথম শ্রেণি থেকে পঞ্চম শ্রেণি পর্যন্ত স্কুলে 'প্রাইমারি টিচার' পদে ১১,৭৬৫টি শূন্যপদে 'টেট' পাশ প্রার্থীদের জন্য প্রথম পর্যায়ে এরপর ৫ পাতায়

বর্ডার রোডস অর্গানাইজেশনে

৫৬৭ অপারেটর, ড্রাইভার, ভেহিকল মেকানিক, গ্রুপ 'ডি'

মাধ্যমিক, আই.টি.আই পাশ ছেলেদের

নিজস্ব সংবাদদাতা, পুণে : কেন্দ্রীয় সরকারের সড়ক পরিবহণ ও জাতীয় সড়ক মন্ত্রকের অধীন বর্ডার রোডস অর্গানাইজেশনের জেনারেল রিজার্ভ ইঞ্জিনিয়ার ফোর্স 'ভেহিক্যাল মেকানিক', 'ড্রাইভার মেকানিক্যাল ট্রান্সপোর্ট (অর্ডিনারি গ্রেড)', 'অপারেটর কমিউনিকেশন', 'মাল্টি স্কিল্ড ওয়ার্কার পেইন্টার', 'মাল্টি স্কিল্ড ম্যাসন', 'মাল্টি স্কিল্ড ওয়ার্কার ড্রিলার' ও 'মাল্টি স্কিল্ড ওয়ার্কার মেস ওয়েটার' পদে ৫৬৭ এরপর ১৪ পাতায়

বেরিয়েছে
সব চাকরি পরীক্ষার Current Affairs-এ আসবেই, এমনভাবে প্রশ্নোত্তর আকারে সাজিয়ে,
বেরোল
সাফল্য
২১২ পাতার বিশেষ সংখ্যা
ফিরে দেখা ২০২২
আর কয়েকদিনের মধ্যে বোরাবে ২০২৩ সালের WBCS-এর বিজ্ঞপ্তি। তাই এখন থেকেই চালু হল
স্পেশাল WBCS ম্যানুয়াল
এছাড়াও বেরোলো
কেন্দ্রীয় ৮ বাহিনীর কনস্টেবল পরীক্ষার কয়েকশো প্রশ্নোত্তরের সেট
না পেলে সরাসরি যোগাযোগ করুন : 9830624170

কলকাতা পুর নিগমে ৭৫ সাব-ওভারসিয়র

নিজস্ব সংবাদদাতা, কলকাতা : কলকাতা পুর নিগমে কাজের জন্য 'সাব-ওভারসিয়র' পদে ৭৫ জন ছেলেমেয়ে নেওয়া হচ্ছে।

শিক্ষাগত যোগ্যতা : মাধ্যমিক পাশরা আবেদন করতে পারেন। উচ্চশিক্ষাগত যোগ্যতা থাকলেও আবেদন করতে পারেন।

বয়স: বয়স হতে হবে ১-১-২০২২'র হিসাবে ৪০ বছরের এরপর ১৬ পাতায়

৮ বাহিনীর
লিখিত পরীক্ষায় সফল পরীক্ষার্থীদের দিয়ে তৈরি করা মডেল প্রশ্নোত্তর (সম্পূর্ণ ব্যাখ্যা সহ) পেতে আজই যোগাযোগ করুন এই নম্বরে :
9830624170

ভেতরের পাতায় : ৮ কেন্দ্রীয় বাহিনীর কনস্টেবল পদের পরীক্ষার সম্ভাব্য প্রশ্নোত্তর
■ রাষ্ট্রীয় কেমিক্যাল ফার্টিলাইজরে ২৪৭ চাকরি

বিশ্ববিদ্যালয় মঞ্জুরি কমিশনের 'নেট' পরীক্ষার মাধ্যমে

কয়েকশো অ্যাসিস্ট্যান্ট প্রফেসর

নিজস্ব সংবাদদাতা, কলকাতা : সারা ভারতের বিভিন্ন কলেজ ও বিশ্ববিদ্যালয়ে হিউম্যানিটিজ (ল্যাঙ্গোয়েজ-সহ), সোশ্যাল সায়েন্স, কম্পিউটার সায়েন্স অ্যান্ড অ্যাপ্লিকেশন ও ইলেক্ট্রনিক সায়েন্স ইত্যাদি বিষয়ে কয়েকশো অ্যাসিস্ট্যান্ট প্রফেসর পদে চাকরি / জুনিয়র রিসার্চ ফেলোশিপের জন্য 'ন্যাশনাল এলিজিবিলিটি টেস্ট (UGC-NET)' পরীক্ষার জন্য দরখাস্ত নেওয়া হচ্ছে। পরীক্ষা নেবে 'ন্যাশনাল টেস্টিং এজেন্সি (এন.টি.এ.)'।

শিক্ষাগত যোগ্যতা : হিউম্যানিটিজ (ল্যাঙ্গোয়েজ-সহ), সোশ্যাল সায়েন্স, এরপর ৪ পাতায়

রাজ্যে ২৯ বিচারক

নিজস্ব সংবাদদাতা, কলকাতা : পশ্চিমবঙ্গের বিভিন্ন আদালতে কাজের জন্য পশ্চিমবঙ্গ জুডিশিয়াল সার্ভিস পরীক্ষার মাধ্যমে ২৯ জন ছেলেমেয়ে এরপর ২ পাতায়

সিল্ক বোর্ডে ৯২ ক্লার্ক, স্টেনো

নিজস্ব সংবাদদাতা, কলকাতা : কেন্দ্রীয় সরকারের বস্ত্র মন্ত্রকের অধীন সেন্ট্রাল সিল্ক বোর্ড 'আপার ডিভিশন ক্লার্ক', 'স্টেনোগ্রাফার', 'ফিল্ড অ্যাসিস্ট্যান্ট' ও 'কুক' পদে ৯২ এরপর ৪ পাতায়

'টেট' পাশদের বয়স পেরিয়ে গেলেও প্রাইমারি চাকরিতে ছাড়

নিজস্ব সংবাদদাতা, কলকাতা : ২০১৭ সালের প্রাইমারি 'টেট' পরীক্ষায় যাঁরা কোয়ালিফাই করেছেন কিন্তু বয়স ৪০ বছরের বেশি হয়ে গেছে, তাঁরাও এবার প্রাইমারির ইন্টারভিউয়ের জন্য দরখাস্ত করতে পারবেন। ১২-৫-২০১৭ থেকে ২৭-১২-২০২২'এর মধ্যে যে সব প্রার্থী ২০১৭ সালের প্রাইমারি 'টেট' পাশ করেছেন এরপর ৫ পাতায়

এয়ারপোর্ট অথরিটিতে ৪০০ সিকিউরিটি স্ক্রিনার

নিজস্ব সংবাদদাতা, নয়া দিল্লি : এয়ারপোর্টস অথরিটি অফ ইন্ডিয়ার সহায়ক সংস্থা এ.এ.আই. কার্গো লজিস্টিক্স অ্যান্ড অ্যালায়েড সার্ভিসেস কোম্পানি লিমিটেড 'সিকিউরিটি স্ক্রিনার' পদে ৪০০ জন লোক নিচ্ছে। **শিক্ষাগত যোগ্যতা :** উচ্চমাধ্যমিক বা, ডিগ্রি কোর্স পাশরা কেন্দ্রীয় সরকারের স্টাফ সিলেকশন কমিশনের নেওয়া 'কম্বাইন্ড হায়ার সেকেন্ডারি লেভেল (CHSL)' কিংবা 'কম্বাইন্ড গ্র্যাজুয়েট লেভেল (CGL)' এর প্রথম টায়ার (Tier-1) পরীক্ষায় সফল হয়ে থাকলে তবেই এই পদের জন্য আবেদন করতে পারেন। ২০১৯, ২০২০ ও ২০২১ সালের CHSL / CGL পরীক্ষায় সফল হয়ে থাকতে হবে। CHSL / CGL পরীক্ষায় সফল না হয়ে থাকলে এই পদের জন্য যোগ্য নন।

বয়স : বয়স হতে হবে ১৮ থেকে এরপর ১১ পাতায়

Karmasangsthan

কর্মসংস্থান
সাপ্তাহিক পত্রিকা
প্রধান কার্যালয়
১২ ও ৪ ক্লাইভ রো, কলকাতা - ৭০০ ০০১
হেল্প লাইন
কার্যালয়
কক্ষ নং - ১০২ আনেক্স, আই এন এস বিল্ডিং, রফি মার্গ নয়াদিল্লি-১১০ ০০১
কোন : ০১১-২৩৩৭৫২২৩

D. PHARMA
Duration : 2 Yrs.
PCI Approved
Admission Open for 2022-23
Eligibility : 10+2 with PCB
Campus at WB
Low Fees! Installment Facility
GEO EDUGRAPH
KOLKATA & SILIGURI
Call : 8348688501

দরখাস্ত পাঠানোর আগে অবশ্যই যাবতীয় প্রমাণপত্রের এক কপি জেরক্স নিজের কাছে রেখে দেবেন।

All disputes regarding sales and advertisement of all publications of Sangsthaan Prakashan Pvt. Ltd. are subject to Kolkata Jurisdiction only.

দোহাই, আর ঠকবেন না

[illegible] ছেলেমেয়ে যাবতীয় তথ্য, সেকেন্ড ট্রেড লাইসেন্স-সহ যাবতীয় প্রমাণপত্র নিয়ে নিশ্চিন্ত হয়েই বিজ্ঞাপন নেওয়া হয়। তবু কিছু সংস্থা ট্রেড ও একাধিক চাকরি দেওয়ার লোভ দেখিয়ে হাজার-হাজার টাকা নেওয়ার চেষ্টা করছেন বলে অভিযোগ আসছে। লোভে পড়ে টাকা দেবেন না। কারণ তা সম্পূর্ণ টাকা দিয়ে নিজ দায়িত্বেই দেবেন। এর জন্য আমরা দায়ী নই। বেশি টাকার লাইন ক্লাসেই সংস্থাটি ও ব্যক্তির নাম-ঠিকানা জানিয়ে নির্দিষ্ট অভিযোগ ফুলশ্রী থানায় জানাবেন। এছাড়া প্যারেন্স এই ঠিকানায় : সি.আই.টি. বিল্ডিং, ফরিদী লেন, আলিপুর, কলকাতা-২৭। কলকাতার সংস্থা হলে এই ঠিকানায় : ডি.সি. ডি.টি. - ১, লালবাজার, ১৮, লালবাজার স্ট্রিট, কলকাতা-১। নিজ দায়িত্বে টাকা দেওয়ার পর আর কোনো অভিযোগ জানাবেন না। যাবতীয় যোগাযোগ করতে পারেন টাকা দেওয়ার আগে।

— সম্পাদক, কর্মসংস্থান।

চাকরির টুকরো খবর

সরকারি নার্সিং কলেজে রিডার

রাজ্য সরকারের পরা নার্সিং কলেজে 'রিডার' ও প্রফেসর' পদে ১১ জন লোক নিচ্ছে। নিয়োগ করবে পশ্চিমবঙ্গ হেলথ ইউনিভার্সিটি। রিডার পদে শূন্যপদ ১১টি, জেনারেল ৫, তফসিলি জাতি ২, ও.বি.সি.-এ ক্যাটেগরি ২, ও.বি.সি.-বি ক্যাটেগরি ১, প্রতিবন্ধী ১)। প্রফেসর পদে শূন্যপদ : ৫টি (জেনারেল ২, তফসিলি জাতি ১, তফসিলি জাতি ১, ও.বি.সি.-এ ক্যাটেগরি ১)। শিক্ষাগত যোগ্যতা, বয়স ইত্যাদি পাবেন এই ওয়েবসাইটে : www.wbhrtu.in

ম্যাঙ্গালোর রিফাইনারিতে এক্সিকিউটিভ

ম্যাঙ্গালোর রিফাইনারি অ্যান্ড পেট্রোকেমিক্যাল লিমিটেড 'অফিসার্স এক্সিকিউটিভ' পদে ৫ জন লোক নিচ্ছে। ডিপ্লোমা ইঞ্জিনিয়ার পদে ১টি অর সেক্রেটারিয়েল পদে ১টি। আবেদন করবেন অনলাইনে, ১৫ জানুয়ারির মধ্যে। এই ওয়েবসাইটে : mrpl.co.in/careers

ব্যারাকপুর এয়ারফোর্স স্কুলে শিক্ষক-শিক্ষিকা

ব্যারাকপুর এয়ারফোর্স স্কুল প্রাইমারি টিচার, পোস্ট গ্রাজুয়েট টিচার, ট্রেন্ড গ্রাজুয়েট, মাল্টি টাস্কিং স্টাফ, এন.সি.সি. অফিসার এডুকেটর পদে লোক নিচ্ছে। ট্রেন্ড গ্রাজুয়েট টিচার নেওয়া হবে এইসব বিষয়ে : ইংরেজি, হিন্দি, বিজ্ঞান ও যোগ। পোস্ট-গ্রাজুয়েট টিচার নেওয়া হবে : ফিজিক্স, কেমিস্ট্রি, ম্যাথেমেটিক্স, গণিত, ইতিহাস, ইকোনমিক্স, কম্পিউটার সায়েন্স। আবেদন করবেন পুরো ব্যারাকপুর দিয়ে। আবেদন করার শেষ তারিখ ৭ জানুয়ারি। বিস্তারিত তথ্য পাবেন এই ওয়েবসাইটে : www.afsbkp.in

ঠিকানা : The Executive Director, Air Force School Barrackpore, P.O. Benga Enamel, North 24 parganas, Pin-743122

স্কুল-কলেজ-শিক্ষা

WBCS অফিসার হওয়ার রাস্তাগুলো একত্র উন্মোচন হল WBCS Forum, যাতে এই প্রথম বিনামূল্যে স্টাডি মাটি-সহ অনলাইনে স্টাডিটেক ক্লাস। আরো জানে আসে সুযোগ। Ph : 7081462300

R

প্যারামেডিকেল ও নার্সিং

CMS&ED (কোয়ালিটি), DHMH (হোমিও), DMLT (প্যাথোলজি), DPT (ফিজিওথেরাপি), ECG এবং ANM (নার্সিং) কোর্সে ভর্তির শেষ তারিখ ৮ জানুয়ারি। ক্লাস শনি ও রবিবার। কার্যালয় একাডেমি অফ মেডিক্যাল সায়েন্স, পাইপ লাইন রোড, ছোট বটতলা, রফি-84, 45A, বাঙ্গুরের বিপরীতে, 7439213900/8272911322

SA

স্কুল-কলেজ-শিক্ষা

ভর্তি চলছে JAN 23 & DEC 23 SAT/ বঙ্গীয় বিজ্ঞান পরিষদ

ডিপ্লোমা ইন ফিজিওথেরাপি আন্ড রেসপিরেটরি (১ বছর, যোগ্যতা মাধ্যমিক) যোগাযোগ : কর্মসচিব, ৫৫ ২৫, রাজা রাজকৃষ্ণ স্ট্রিট, কল ৬ 9163927421, 6291648608

SN

নার্সিং ও প্যারামেডিক্যাল

নতুন সেশনের ফর্ম দেওয়া হচ্ছে। নার্সিং (ANM DHN), ECG, DMLT (প্যাথলজি), DPT (ফিজিওথেরাপি) ভর্তি চলছে। শিক্ষাক্রমের কাজের সুযোগ। MRIT, শ্রীরামপুর - 9231839309, আমাদের কোনো শাখা নেই।

R

বর্ধমান ডিস্ট্যান্স এডুকেশন

মাধ্যমিক/HS ফেল? আপনি কি উচ্চশিক্ষা করতে চান? তাহলে কম খরচে কম সময়ে সরকারি বা বেসরকারি বিশ্ববিদ্যালয় থেকে BA, MA, B.Sc, M.Sc, LLB, B.Tech, D.El.Ed., B.Ed., Polytechnic সহ বহুমুখী কোর্সের ভর্তির সহযোগিতা করা হয়। উচ্চতর লেকচারের লাইসেন্সের জন্য D.Pharm করুন। চৌধুরী জ্ঞানবিহার দূরশিক্ষা অনুমোদিত Univ. থেকে সহজে পাশ করুন। জোটোশীলপুর, বর্ধমান। 9883306657, 8145441235

R

কর্মখালি

Govt. স্বীকৃত অফিসের জন্য (মাধ্যমিক + অনূর্ধ্ব 30) 20 জন M/F চাই। আয় : 10000–18000, থাকা ফ্রী। M : 7003607387

SG

DIRECT JOINING
Govt.R. No- 63751 এয়ারপোর্ট ও ব্যাঙ্কে (৮ম/স্নাতক) 172 M/F কর্মী চাই। বেতন : 21,700/-–52,300/-) থাকা-খাওয়া ফ্রী। Ex-আর্মি প্রাপ্ত - 9474517076

SA

ব্যাঙ্কে Urgent Vacancy

বিনা ডোনেশনে অনলাইন-এর মাধ্যমে সরাসরি নিয়োগ। ব্যাঙ্কে M/F চাই। যোগ্যতা : ৮ম-স্নাতক। Salary: 18,500–45,500/-, বিস্তারিত জানতে সত্বর যোগাযোগ করুন M : 9046463297

SA

জাহাজ ও ডকে স্থায়ী জব

পঃ বাংলার বিভিন্ন প্রান্তের কর্মপ্রার্থীদের পঃ বাংলার মধ্যে যোগ্যতানুযায়ী বিভিন্ন পদে ও বিভিন্ন বেতনে নিয়োগ করানো হচ্ছে। Age : 18–38, ৮ম-স্নাতক, Salary : 23,720/-–47,950/-, থাকা, খাওয়া-সহ ছুটি, বোনাস, ESI, PF, অন্যান্য। 3 মাস 13 দিন কাজ করার পর 26 দিনের ছুটি, with Salary সহ কর্মপ্রার্থীরা অতি শীঘ্রই যোগাযোগ করুন। 7384280111

SA

কর্মখালি

জাহাজে ও ডকে জব

ভারতবর্ষের বিভিন্ন বন্দরে খিদিরপুর, হলদিয়া হাইতে আন্দামান 87 জন M/F নিয়োগ। বেতন: 27,300/-–64,700/-. PF, ESI, ছুটি। 9434565153

SA

GOVT./PVT. ব্যাঙ্কিং কাজ

512 জন স্মার্ট বাংলাভাষী M/F (18-38) সরাসরি নিয়োগ চলছে। বেতন: 13832-34950 + PF+ ESI. বেলঘরিয়া- 8981331204, হাওড়া/হুগলি- 8479947154, গড়িয়া/বেহালা- 7044916924

D

দমদম ক্যান্টনমেন্ট ব্রাঞ্চে

220 জন মহিলা কর্মী স্থায়ী পদে শীঘ্র নিয়োগ। বেতন 6-20,000 যোগ্যতা- ৮ম-স্নাতক। M- 8170938146

CM

প্রাইভেট ব্যাঙ্কে স্থায়ী জব — Age : 18-35, HS & Graduate. Salary :14k-22K. নিজ এলাকা। হাওড়া-হুগলি : 9477762102, বর্ধমান-শিয়ালদহ : 9477762101 নৈহাটি-কল্যাণী : 7044520278

R

নিয়োগ সমাচার

WBSEDCL-এ কন্ট্রাক্টরের অধীনে জেলাভিত্তিক M/F নিয়োগ চলছে। যোগ্যতা : M.P. - স্নাতক। বেতন : 16,700– 42,800। Ex-Armyদের বিশেষ সুযোগ। Whatsapp – C.V পাঠান। Mob : 8537948389

SA

কর্মখালি

সরাসরি নিয়োগ

প্রতিটি জেলায় গার্ড, SV, ইনচার্জ, ওয়ার্ডবয়, পিওন, অফিসবয়, ক্লার্ক, ATM গার্ড চাই। বেতন : 13500–22500. M : 8961921488

SA

BANK DSA-তে চাকরি

পঃবঃ 20টি জেলায় বিনা ডোনেশনে সরাসরি M/F নিয়োগ চলছে। যোগ্যতা : অষ্টম-স্নাতক, বেতন : 14,600/-–62,200/-. PF, ESI, বোনাস, থাকা-খাওয়া ফ্রি। Online ফর্ম - 101/-. GE, M : 95317-90985

SP

BANK–AIRPORT

Govt. Reg.No.-1231; পঃবঙ্গ-সহ উঃবঙ্গের প্রতিটি জেলায় বিনা ডোনেশনে M/F নিয়োগ চলছে। (৮ম-স্নাতক)। বেতন (17000–46000), PF, ESI, BONUS-সহ থাকা-খাওয়া ফ্রি। Ex-Army দের বিশেষ সুবিধা। M : 9433632143

SA

Urgent Vacancy 2023

ব্যাঙ্ক DSA-তে স্থায়ী ৩৪৫ জন কর্মী নিয়োগ। যোগ্যতা : অষ্টম থেকে স্নাতক। বেতন : ১৮,৫০০ থেকে ৩৫,৫০০, বিশদে জানতে যোগাযোগ করুন - 9046463176

SA

কর্মখালি

প্রাইভেট ব্যাঙ্ক জব স্পট জয়েনিং 2023

Govt. LC–BDBL-304, নিজের জেলায় যোগ্যতা অনুযায়ী প্রাইভেট ব্যাঙ্কে পার্মানেন্ট চাকরি। মোট 180 জন ছেলে ও মেয়ে প্রয়োজন। বেতন : 21,600–43,300। যোগ্যতা - ৮ম পাশ। বয়স - 17–43, বোনাস, PF, ESI, প্রমোশন। SC, ST, OBC কার্ডসুবিধা। M : 8293482267

SA

এয়ারপোর্ট ও ব্যাঙ্ক

Govt. লাইসেন্সপ্রাপ্ত Bank, এয়ারপোর্টে অষ্টম-স্নাতক M/F কর্মী চাই। বেতন : 22,000/--45,700/-.PF, ESI, OT, থাকা-খাওয়া ফ্রি। M : 8902859560

SA

Arya Construction

Raiganj req. exp. Civil & Elect. Engineer. M: 8918770916 rgjaryaconstruction@gmail.com

D

প্রাঃ ব্যাঙ্কে স্থায়ী জব

L.C No- WB53K76 পঃ বাংলার 23টি জেলায় Pvt. Bank DSA-তে Back Office এছাড়া যোগ্যতানুযায়ী অন্যান্য পদে ও বিভিন্ন salary-তে 53 জন M/F কে জেলাভিত্তিক নিয়োগ করানো হচ্ছে। বেতন : 17670/--29650/- ছুটি, বোনাস, ESI, PF অন্যান্য। M : 7602853222

SA

ন্যাশনাল ডিফেন্স অ্যাকাডেমিতে ২৫১ ক্লার্ক, মাল্টি টাস্কিং স্টাফ

পুণের ন্যাশনাল ডিফেন্স অ্যাকাডেমি ক্লার্ক, মাল্টি টাস্কিং স্টাফ, সেইলার, ফায়ারম্যান, ফায়ারম্যান, সিভিলিয়ান মেসিন ড্রাইভার পদে ২৫১ জন লোক নিচ্ছে। কোন পদের জন্য কেমন শিক্ষাগত যোগ্যতা, বয়স, প্রার্থী বাছাই পদ্ধতি ইত্যাদি পাবেন এই ওয়েবসাইটে : https: indacivrect.gov.in

দরখাস্ত করার শেষ তারিখ ২০ জানুয়ারি। বিস্তারিত তথ্য থাকবে আগামী সংখ্যায়।

কেন্দ্রীয় সংস্থায় ৪০১ ট্রেনি ইঞ্জিনিয়ার

এন.এইচ.পি.সি. লিমিটেড 'ট্রেনি ইঞ্জিনিয়ার (সিভিল/ইলেক্ট্রিক্যাল/মেকানিক্যাল)', 'ট্রেনি অফিসার (ফিনান্স)' ও 'ট্রেনি অফিসার (এইচ.আর.)' পদে ৪০১ জন লোক নিচ্ছে। সব পদের বেলায়ই প্রার্থীদের 'গেট-২০২২', 'নেট-ডিসেম্বর-২০২১', 'নেট-জুন-২০২২', ক্লাট-২০২২ পরীক্ষায় সফল হয়ে থাকতে হবে। কোন পদের জন্য কেমন শিক্ষাগত যোগ্যতা, বয়স, শূন্যপদ ইত্যাদি পাবেন এই ওয়েবসাইটে : www.nhpcindia.com

দরখাস্ত করার শেষ তারিখ ২৫ জানুয়ারি।

উত্তর পশ্চিম রেলে ২০২৩ অ্যাপ্রেন্টিস

উত্তর পশ্চিম রেল অ্যাপ্রেন্টিস হিসবে ২০২৩ জন লোক নিচ্ছে। মাধ্যমিক পাশ আই.টি.আই. থেকে সংশ্লিষ্ট ট্রেডের সার্টিফিকেট কোর্স পাশ হলে যোগ্য। দরখাস্ত করতে হবে অনলাইনে, ১০ জানুয়ারি থেকে ১০ ফেব্রুয়ারির মধ্যে। কোন ট্রেডের কটি শূন্যপদ, বয়স, শিক্ষাগত যোগ্যতা ইত্যাদি পাবেন এই ওয়েবসাইটে : www.rrcjaipur.in আরো বিস্তারিত তথ্য আগামী সংখ্যায় থাকবে।

কেন্দ্রীয় সংস্থায় চাকরি

দ্য ন্যাশনাল ইনস্টিটিউট অফ বায়োমেডিক্যাল জেনেমিক্স টেকনিক্যাল অ্যাসিস্ট্যান্ট, সিনিয়র লাব টেকনিশিয়ান ও এন.আই.বি.এম.জি. ফেলো পদে ২ জন লোক নিচ্ছে। দরখাস্ত করার শেষ তারিখ ৬ ফেব্রুয়ারি। বিস্তারিত তথ্য পাবেন এই ওয়েবসাইটে : www.nibmg.ac.in

দার্জিলিং জেলায় আশাকর্মী

দার্জিলিং জেলার সাব-ডিভিশনাল অফিসার কার্শিয়াং ডেভেলপমেন্ট ব্লকের জন্য আশা কর্মী পদে ১ জন মহিলা নিচ্ছে। দরখাস্ত করার শেষ তারিখ ১৩ জানুয়ারি। বিস্তারিত তথ্য পাবেন এই ওয়েবসাইটে : www.darjeeling.gov.in

বিশেষ বিজ্ঞপ্তি

'কর্মসংস্থান' পত্রিকায় প্রকাশিত বিজ্ঞাপনের বিষয়বস্তু ও যথার্থতার যাবতীয় দায়িত্ব বিজ্ঞাপনদাতাদের। কোনো সংস্থার বিজ্ঞাপন, আইনী সমস্যা সৃষ্টি করলে বা, কারো আর্থিক ক্ষতির জন্য দায়ী হলে, তার যাবতীয় দায়-দায়িত্ব পুরোপুরি বিজ্ঞাপনদাতা সংস্থার ওপরই বর্তাবে। 'কর্মসংস্থান' পত্রিকা বা, 'সংস্থান প্রকাশন প্রাইভেট লিমিটেড' তার জন্য কোনোভাবেই দায়ী নয়। — সম্পাদক, কর্মসংস্থান।

রাজ্যে ২৯ বিচারক

১ পাতার পর

নেওয়া হচ্ছে।

শিক্ষাগত যোগ্যতা : আইনের ডিগ্রি কোর্স পাশ ছেলেমেয়েরা বার কাউন্সিলে অ্যাডভোকেট হিসাবে নাম নথিভুক্ত থাকলে আবেদন করতে পারেন।

বয়স : বয়স হতে হবে ৩০-১২-২০২২'র হিসাবে ২৩ থেকে ৩৫ বছরের মধ্যে, অর্থাৎ জন্ম-তারিখ হতে হবে ৩১-১২-১৯৮৭ থেকে ৩০-১২-১৯৯৯'এর মধ্যে। তপশিলীরা ৫ বছর, ও.বি.সি.'রা ৩ বছর ও প্রতিবন্ধীরা ১০ বছর বয়সে ছাড় পাবেন।

মূল মাইনে : ২৭,৭০০-৪৪,৭৭০ টাকা।

শূন্যপদ : ২৯টি। এর মধ্যে অ্যান্টিসিপেটেড শূন্যপদ ১৭টি(জেনারেল ১০, ও.বি.সি.-এ ক্যাটেগরি ২, ও.বি.সি.-বি ক্যাটেগরি ১, তঃজাঃ ২, তঃউঃজাঃ ১, প্রতিবন্ধী ১)। ক্লিয়ার শূন্যপদ ১২টি(জেনারেল ৮, ও.বি.সি.-এ ক্যাটেগরি ১, ও.বি.সি.-বি ক্যাটেগরি ১, তঃজাঃ ১, তঃউঃজাঃ ১)। এই পরীক্ষা সাধারণ প্রার্থীরা ৩ বার আর তপশিলী, ও.বি.সি. প্রার্থীরা ৫ বার দিতে পারবেন। এই পদের বিজ্ঞপ্তি নং : 19/2022.

প্রার্থী বাছাই পদ্ধতি : প্রার্থী বাছাই করবে পশ্চিমবঙ্গ পাবলিক সার্ভিস কমিশন। ২০২২ সালের ওয়েস্ট বেঙ্গল জুডিশিয়াল সার্ভিস এক্সামিনেশন'এর মাধ্যমে। প্রথমে প্রিলিমিনারি লিখিত পরীক্ষা হবে মার্চে, কলকাতা (কোড ১১) ও দার্জিলিং (১২)। এই পরীক্ষায় ২০০ নম্বরের ২০০টি অবজেক্টিভ মাল্টিপল চয়েজ টাইপের প্রশ্ন হবে এইসব বিষয়ে : (১) ইংলিশ কম্পোজিশন - ৩০ নম্বর, (২) জেনারেল নলেজ, কারেন্ট অ্যাফেয়ার্স, টেস্ট অফ রিজনিং - ৪০ নম্বর, (৩) ভারতীয় সংবিধান -২০ নম্বর, (৪) ল অফ কন্ট্রাক্টস অ্যান্ড টর্টস - ২০ নম্বর, (৫) ল অফ এভিডেন্স -২০ নম্বর, (৬) সিভিল প্রসিডিওর কোডস -২০ নম্বর, (৭) ক্রিমিন্যাল প্রসিডিওর কোড ও ইন্ডিয়ান পেনাল কোড - ২০ নম্বর, (৮) প্রফেশনাল ল-১০ নম্বর, (৯) ল অফ লিমিটেশন -২০ নম্বর। সময় থাকবে আড়াই ঘণ্টা।

সফল হলে ফাইনাল পরীক্ষা হবে মে মাসে। এই পরীক্ষায় ৮টি আবশ্যিক বিষয় ও ৩টি ঐচ্ছিক বিষয় থাকবে। প্রতিটি পেপারে থাকবে ১০০ নম্বর ও সময় থাকবে প্রতিটি পেপারের জন্য ৩ ঘণ্টা। সবশেষে ১০০ নম্বরের পার্সোন্যালিটি টেস্ট।

দরখাস্ত করার পদ্ধতি : দরখাস্ত করবেন অনলাইনে, ১০ জানুয়ারি থেকে ৩১ জানুয়ারি পর্যন্ত। এই ওয়েবসাইটে : www.pscwbonline.gov.in এজন্য বৈধ একটি ই-মেল আই.ডি. থাকতে হবে। এছাড়াও পাশপোর্ট মাপের ফটো ও সিগনেচার জে.পি.ই.জি. ফর্ম্যাটে ২০ থেকে ৫০ কে.বি.'র মধ্যে স্ক্যান করে নেবেন। ফটো ও সিগনেচার স্ক্যান করবেন ২০০ ডি.পি.আই.'তে।

প্রথমে ওপরের ওই ওয়েবসাইটে গিয়ে যাবতীয় তথ্য দিয়ে সাবমিট করবেন। এবার স্ক্যান করা ফটো ও সিগনেচার আপলোড করে নেবেন। তখন Submit করলে নাম রেজিস্ট্রেশন হয়ে যাবে। এবার পরীক্ষা ফী বাবদ ২১০ (তপশিলী ও প্রতিবন্ধীদের ফী লাগবে না) টাকা দিতে হবে ডেবিট কার্ড বা, ক্রেডিট কার্ড কিংবা নেট ব্যাঙ্কিংয়ের মাধ্যমে। এছাড়াও টাকা অফলাইনে দিতে পারবেন পঞ্জাব ন্যাশনাল ব্যাঙ্কের চালানে। টাকা জমা দিতে পারবেন ১ ফেব্রুয়ারির মধ্যে। টাকা জমা দেওয়ার পর সিস্টেম জেনারেটেড অ্যাপ্লিকেশন ফর্ম তৈরি করে নিজের কাছে রেখে দেবেন। আরো বিস্তারিত তথ্য ওপরের ওয়েবসাইটে পাবেন। ফর্ম এডিট করতে পারবেন ৮ ফেব্রুয়ারি থেকে ১৫ ফেব্রুয়ারির মধ্যে।

Karmasangsthan

কয়েকশো অ্যাসিস্ট্যান্ট প্রফেসর

১ পাতার পর

কম্পিউটার সায়েন্স অ্যান্ড অ্যাপ্লিকেশন ও ইলেক্ট্রনিক সায়েন্সের পোস্ট-গ্র্যাজুয়েট ছেলেমেয়েরা মোট অন্তত ৫৫% (ও.বি.সি., তপশিলী ও প্রতিবন্ধী হলে ৫০%) নম্বর পেয়ে থাকলে আবেদন করতে পারেন। এবছরের ফাইনাল পরীক্ষার্থীরা কিংবা যাঁদের পোস্ট-গ্র্যাজুয়েট কোর্সের ফল এখনো বেরোয়নি, তাঁরাও আবেদনের যোগ্য। তবে তাঁদের বেলায় 'নেট' পরীক্ষার ফল বেরোনোর ২ বছরের মধ্যে ওই শতকরা হারে নম্বর পেয়ে পাশ করার বিষয়ে নিশ্চিত থাকতে হবে।

১৯৯১ সালের ১৯ সেপ্টেম্বরের মধ্যে যাঁরা মাস্টার ডিগ্রি কোর্স পাশ করে পিএইচ.ডি. করেছেন, তাঁরা পোস্ট-গ্র্যাজুয়েট কোর্সে ৫% নম্বরে ছাড় পাবেন।

২০০৯ সালের ইউ.জি.সি. আইনানুযায়ী পিএইচ.ডি. ডিগ্রি থাকলে অ্যাসিস্ট্যান্ট প্রফেসর পদের জন্য এই 'নেট' পরীক্ষা দিতে হবে না।

২০০১ সালের ১ ডিসেম্বরের আগে 'সেট' পরীক্ষায় কোয়ালিফাই করে থাকলে সারা ভারতের যে কোনো জায়গায় অ্যাসিস্ট্যান্ট প্রফেসরের জন্য 'নেট' পরীক্ষা দিতে হবে না। ২০০২ সালের ১ ডিসেম্বরের পর 'সেট' কোয়ালিফাই করলে শুধুমাত্র পশ্চিমবঙ্গের প্রতিষ্ঠানগুলিতে অ্যাসিস্ট্যান্ট প্রফেসরের জন্য আবেদন করতে পারবেন।

বয়স : জুনিয়র রিসার্চ ফেলোশিপের পরীক্ষার বেলায় বয়স হতে হবে ১-২-২০২৩'এর হিসাবে ৩০ বছরের মধ্যে। তপশিলী, ও.বি.সি., শারীরিক প্রতিবন্ধী ও মেয়েরা বয়সে ৫ বছর ছাড় পাবেন। তবে অ্যাসিস্ট্যান্ট প্রফেসরের জন্য বয়সের কোনো কড়াকড়ি নেই।

এই পরীক্ষায় পাশ করলে সরাসরি অ্যাসিস্ট্যান্ট প্রফেসর পদের জন্য আবেদন করতে পারবেন বা, মাসিক স্টাইপেন্ড নিয়ে জুনিয়র রিসার্চ ফেলোশিপ নিয়ে পড়াশোনা চালাতে পারবেন। সফল হলে অ্যাসিস্ট্যান্ট প্রফেসর পদে চাকরি। ফেলোশিপের জন্য যাঁরা এই পরীক্ষায় পাশ করবেন, তাঁরা অ্যাসিস্ট্যান্ট প্রফেসরের যোগ্যতা পাবেন। আর অ্যাসিস্ট্যান্ট প্রফেসরের পরীক্ষায় পাশ করলে জুনিয়র ফেলোশিপের যোগ্যতা পাবেন।

প্রার্থী বাছাই পদ্ধতি : প্রার্থী বাছাই করবে 'ন্যাশনাল টেস্টিং এজেন্সি (এন.টি.এ.)'। এই পরীক্ষা হবে ২১ ফেব্রুয়ারি থেকে ১০ মার্চের মধ্যে। পরীক্ষা হবে পূর্ব ভারতের এইসব কেন্দ্রে : পশ্চিমবঙ্গের কলকাতা (সিটি কোড WB10), আসানসোল (সিটি কোড WB01), বর্ধমান (সিটি কোড WB02), দুর্গাপুর (সিটি কোড WB04), হুগলি(সিটি কোড WB06), হাওড়া (সিটি কোড WB07), কল্যাণী (সিটি কোড WB08), শিলিগুড়ি (সিটি কোড WB11), বাঁকুড়া (সিটি কোড WB16), দার্জিলিং (সিটি কোড WB18), জলপাইগুড়ি (সিটি কোড WB19), মালদা (সিটি কোড WB20), মুর্শিদাবাদ (সিটি কোড WB21), উত্তর ২৪ পরগনা (সিটি কোড WB12), পশ্চিম মেদিনীপুর (সিটি কোড WB13), পূর্ব মেদিনীপুর (সিটি কোড WB14), দক্ষিণ ২৪ পরগনা (সিটি কোড WB15), শিউড়ি (সিটি কোড WB22)।

এই পরীক্ষায় থাকবে ২টি পত্র। প্রথম পেপারে অবজেক্টিভ মাল্টিপল চয়েজ টাইপের ১০০ নম্বরের পরীক্ষা হবে এইসব বিষয়ে : টেস্ট অফ রিজনিং এবিলিটি, রিডিং কমপ্রিহেনশন, ডাইভারজেন্ট থিঙ্কিং অ্যান্ড জেনারেল অ্যাওয়ারনেস। এই পেপারে মোট ৫০টি প্রশ্নের উত্তর দিতে হবে। প্রতি প্রশ্নে থাকবে ২ নম্বর।

দ্বিতীয় পেপারে অবজেক্টিভ টাইপের ২০০ নম্বরের পরীক্ষা হবে সংশ্লিষ্ট বিষয়ের ওপর। এই পেপারে মোট ১০০টি প্রশ্ন থাকবে ও প্রতিটি প্রশ্নে থাকবে ২ নম্বর। প্রশ্ন হবে ইংরিজি ও হিন্দিতে। প্রথম ও দ্বিতীয় পেপারে সময় থাকবে ৩ ঘন্টা। নেগেটিভ মার্কিং নেই। প্রথম শিফটের পরীক্ষা হবে ৯টা থেকে ১২টা ও দ্বিতীয় শিফটের পরীক্ষা হবে ৩টে থেকে ৬টা।

পরীক্ষা সম্পর্কে আরো বিস্তারিত তথ্য ও সিলেবাস জানতে পারবেন এই ওয়েবসাইটে : www.ugcnetonline.in কোয়ালিফাইং নম্বর পেলে সফল হবেন।

দ্বিতীয় পেপারের পরীক্ষা হবে এইসব বিষয়ের মধ্যে যে বিষয়ে পোস্ট-গ্র্যাজুয়েট হয়েছেন : অর্থনীতি, রাষ্ট্রবিজ্ঞান, দর্শন, মনস্তত্ত্ব, সমাজতত্ত্ব, ইতিহাস, নৃতত্ত্ব, বাণিজ্য, শিক্ষা, সোশ্যাল ওয়ার্ক, ডিফেন্স অ্যান্ড স্ট্র্যাটেজিক স্টাডিজ, হোম সায়েন্স, গণ প্রশাসন, পপুলেশন স্টাডিজ, সঙ্গীত, ম্যানেজমেন্ট, বাংলা, হিন্দি, সংস্কৃত, উর্দু, আরবি, ইংলিশ, লিঙ্গুয়িস্টিক্স, আসামীজ, লেবার ওয়েলফেয়ার, পার্সোনেল ম্যানেজমেন্ট, লেবার ও সোশ্যাল ওয়েলফেয়ার, ইন্ডাস্ট্রিয়াল রিলেশন্স, হিউম্যান রিসোর্স ম্যানেজমেন্ট, আইন, লাইব্রেরি অ্যান্ড ইনফর্মেশন সায়েন্স, ম্যাস কমিউনিকেশন অ্যান্ড জার্নালিজম, পারফর্মিং আর্ট-ডান্স/ড্রামা /থিয়েটার, মিউজিওলজি ও কনজার্ভেশন, আর্কিওলজি, ক্রিমিনোলজি, কম্পারেটিভ লিটারেচার, উইমেন স্টাডিজ, ভিশ্যুয়াল আর্ট (ড্রয়িং ও পেন্টিং, স্কাল্পচার, গ্রাফিক্স, অ্যাপ্লায়েড আর্ট, হিস্ট্রি অফ আর্ট), কম্পিউটার সায়েন্স অ্যান্ড অ্যাপ্লিকেশন, ফরেন্সিক সায়েন্স, সোশ্যাল মেডিসিন অ্যান্ড কমিউনিটি হেলথ, ভূগোল, হিস্ট্রি অফ আর্ট, অ্যাপ্লায়েড আর্ট, গ্রাফিক্স, ইলেক্ট্রনিক সায়েন্স, এনভায়রণমেন্টাল সায়েন্স, ইন্টারন্যাশনাল অ্যান্ড এরিয়া স্টাডিজ, মানবাধিকার ও কর্তব্য, ট্যুরিজম অ্যাডমিনিস্ট্রেশন অ্যান্ড ম্যানেজমেন্ট, সান্তাড়।

দরখাস্ত করার পদ্ধতি : দরখাস্ত করবেন অনলাইনে, ১৭ জানুয়ারির মধ্যে। এই ওয়েবসাইটে : https://ugcnet.nta.nic.in অনলাইনে দরখাস্ত করার আগে পাশপোর্ট মাপের ফটো (১০ থেকে ২০০ কেবির মধ্যে) ও সিগনেচার (৪ থেকে ৩০ কেবির মধ্যে) 'JPEG Format'এ স্ক্যান করে নেবেন।

প্রথমে ওপরের ওই ওয়েবসাইটে গিয়ে যাবতীয় তথ্য দিয়ে সাবমিট করবেন। তখন সিস্টেম জেনারেটেড অ্যাপ্লিকেশন নম্বর নোট করে নেবেন। এবার স্ক্যান করা ফটো ও সিগনেচার আপলোড করবেন। তারপর পরীক্ষা ফী বাবদ ১,১০০ (জেনাঃ ই.ডব্লু.এস. আর ও.বি.সি.'দের বেলায় ৫৫০, তপশিলী জাতি, তপশিলী উপজাতি, ট্রান্সজেন্ডার ও প্রতিবন্ধীদের বেলায় ২৭৫) টাকা ডেবিট কার্ড, ক্রেডিট কার্ড বা, নেট ব্যাঙ্কিংয়ে জমা দেবেন, ১৮ জানুয়ারির মধ্যে। টাকা জমা দেওয়ার পর সিস্টেম জেনারেটেড অ্যাপ্লিকেশন ফর্ম প্রিন্ট করে নেবেন। আরো বিস্তারিত তথ্য পাবেন ওই ওয়েবসাইটে। দরখাস্ত করার পর সংশোধন করতে পারবেন ১৯ থেকে ২০ জানুয়ারি পর্যন্ত।

সিল্ক বোর্ডে ৯২

১ পাতার পর

জন লোক নিচ্ছে। কারা কোন পদের জন্য যোগ্য :

আপার ডিভিশন ক্লার্ক : আর্টস, সায়েন্স বা, কমার্স শাখার গ্র্যাজুয়েটরা ইংরিজি টাইপিংয়ে মিনিটে অন্তত ৩৫টি শব্দ তোলার গতি থাকলে যোগ্য। মূল মাইনে : ২৫,৫০০-৮১,১০০ টাকা। শূন্যপদ : ৮৫টি (জেনাঃ ৩৭, ও.বি.সি. ২২, তঃজাঃ ১২, তঃউঃজাঃ ৬, ই.ডব্লু.এস. ৮)। এর মধ্যে প্রাঃসঃকঃ ৮, প্রতিবন্ধী ২।

স্টেনোগ্রাফার (গ্রেড-I) : যে কোনো শাখার গ্র্যাজুয়েটরা ইংরিজি শর্টহ্যান্ডে মিনিটে ৮০টি শব্দ তোলার গতি থাকলে যোগ্য। মূল মাইনে : ২৫,৫০০-৮১,১০০ টাকা। শূন্যপদ : ৪টি (জেনাঃ ২, ও.বি.সি. ১, ই.ডব্লু.এস. ১)।

ফিল্ড অ্যাসিস্ট্যান্ট : মাধ্যমিক পাশরা যোগ্য। সেরিকালচারের ডিপ্লোমা কোর্স পাশরাও যোগ্য। বয়স হতে হবে ২৫ বছরের মধ্যে। মূল মাইনে : ২১,৭০০-৬৯,১০০ টাকা। শূন্যপদ : ১টি (ও.বি.সি.)।

কুক : ক্যাটেরিংয়ের ডিপ্লোমা কোর্স পাশরা রান্নার কাজে ৩ বছরের অভিজ্ঞতা থাকলে যোগ্য। মূল মাইনে : ১৯,৯০০-৬৩,২০০ টাকা। শূন্যপদ : ২টি (জেনাঃ১, তঃজাঃ১)।

বয়স : সব পদের বেলায় বয়স হতে হবে ১৬-১-২০২৩'র হিসাবে ২৫ বছরের মধ্যে। তপশিলীরা ৫ বছর, ও.বি.সি.'রা ৩ বছর বয়সে ছাড় পাবেন।

প্রার্থী বাছাই পদ্ধতি : প্রার্থী বাছাই হবে লিখিত পরীক্ষার মাধ্যমে। পরীক্ষা হবে কলকাতা, গুয়াহাটি, ভুবনেশ্বর, পটনা, রাঁচীতে। কম্পিউটার বেসড টেস্ট করে কোথায় হবে তা পরে জানিয়ে দেওয়া হবে। কোনো ইন্টারভিউ নেই। বিজ্ঞপ্তিনং : CSB / 09/2022.

দরখাস্ত করার পদ্ধতি : দরখাস্ত করবেন অনলাইনে, ১৬ জানুয়ারির মধ্যে। এই ওয়েবসাইটে : www.csb.gov.in এজন্য বৈধ একটি ই-মেল আই.ডি. থাকতে হবে। প্রথমে পাশপোর্ট মাপের রঙিন ফটো (৪.৫সেমি x ৩.৫ সেমি), সিগনেচার, লেফট থাম্ব ইমপ্রেশন স্ক্যান করে নেবেন। এছাড়াও নিচের এই প্যারাগ্রাফটি সাদা কাগজে লিখে স্ক্যান করে নেবেন : 'I,..... (Name of the candidate), hereby declare that all the information submitted by me in the application form is correct, true and valid. I will present the supporting documents as and when required'.

প্রথমে ওপরের ওই ওয়েবসাইটে গিয়ে যাবতীয় তথ্য দিয়ে সাবমিট করলেই নাম রেজিস্ট্রেশন হয়ে যাবে। তারপর পরীক্ষা ফী বাবদ ৭৫০ (তপশিলী, মহিলা, প্রতিবন্ধী, প্রাঃসঃকঃ-দের ফী লাগবে না) টাকা অনলাইনে জমা দেবেন। টাকা জমা দেওয়ার পর সিস্টেম জেনারেটেড অ্যাপ্লিকেশন প্রিন্ট করে নেবেন। আরো বিস্তারিত তথ্য পাবেন

বিজ্ঞাপন

সম্পূর্ণ বিনামূল্যে 'বিটিসি' কোর্স করিয়ে কলকাতা সহ বিভিন্ন বন্দর ও অফিসে কয়েক হাজার গ্রুপ ডি এর চাকরি

(মাধ্যমিক পাস ছেলে-মেয়েদের জন্য)

কলকাতা সহ বিভিন্ন বন্দর ও অফিসে চাকরির কোর্সের জন্য আবেদনপত্র জমা নেওয়া হচ্ছে। এই কোর্সটি (অর্থাৎ অন-জব ট্রেনিং) সম্পূর্ণ বিনামূল্যে করানো হবে। কোর্সটিতে ভর্তির জন্য কোনো ধরনের অর্থ (অর্থাৎ টাকা পয়সার) প্রয়োজন নেই। বিনামূল্যে এই ভর্তি বা যোগদান প্রক্রিয়া শুধুমাত্র এই ব্যাচের বিজ্ঞপ্তি থেকেই (অর্থাৎ ২০২৩ সালের প্রথম ব্যাচ ২৩/০১) থেকেই শুরু হয়েছে। এই কোর্স (অন জব ট্রেনিং) সম্পূর্ণ করার পর স্থায়ী চাকরি করতে পারবেন। সমস্ত পদের জন্যই ন্যূনতম মাধ্যমিক পাস বা দশম শ্রেণি উত্তীর্ণ বা কোনো স্বীকৃত রাজ্য বা কেন্দ্রীয় বোর্ড এবং এন-আই-ও এস বা নতুন দিল্লি থেকে সমতুল্য পাশ ছেলেমেয়েরা আবেদন করতে পারবেন, এ ক্ষেত্রে পার্সেন্টেজ এর কোনো বাধ্যবাধকতা নেই এবং অতিরিক্ত কোনো সার্টিফিকেট (অর্থাৎ কোন ধরনের প্রফেশনাল কোর্স সার্টিফিকেটের) প্রয়োজন নেই। এর আগে এই পরিষেবায় যোগদান করার জন্য কিছু কোর্স সার্টিফিকেটের প্রয়োজন হতো কিন্তু সেগুলি ২৩/০১ ব্যাচ অর্থাৎ এই ব্যাচ থেকে আর প্রয়োজন নেই। অতিরিক্ত শিক্ষাগত যোগ্যতা থাকলেও আবেদন করতে পারবেন। বয়স : ১লা ফেব্রুয়ারি ২০২৩ হিসাবে ১৮ থেকে ৩৫ বছরের মধ্যে হতে হবে। ওবিসি-রা বয়সে তিন বছর এবং এসসি ও এসটি প্রার্থীরা বয়সে পাঁচ বছর ছাড় পাবেন। অনলাইন আবেদনপত্র জমা দেওয়ার শেষ তারিখ — ১৫ই ফেব্রুয়ারি ২০২৩ পর্যন্ত। সিলেকশন পদ্ধতি : আবেদনপত্রের সমস্ত তথ্য বাছাই করে প্রার্থী নির্বাচন করা হবে। নির্বাচিত হলে ই-সিলেকশন লেটার পাবেন আপনার রেজিস্টার ইমেল-আইডিতে। নির্বাচিত প্রার্থীদের ফল প্রকাশ করা হবে ২১শে ফেব্রুয়ারি ২০২৩ তারিখে, বোর্ডের অফিসিয়াল ওয়েবসাইটে, প্রার্থী তার নিজের অ্যাপ্লিকেশন নম্বর এবং জন্মতারিখ দিয়ে অনুসন্ধান করে ফলাফলের বিবরণ দেখতে পারবেন এবং সিলেকশন লেটার দেওয়া হবে ২২ ফেব্রুয়ারি ২০২৩ তারিখ থেকে। তারপর বেসিক ডকুমেন্ট ভেরিফিকেশন করা হবে। বেসিক ডকুমেন্ট ভেরিফিকেশন সম্পূর্ণ করতে হবে সিলেকশন লেটার পাওয়ার দিন থেকে পরবর্তী ৭ দিনের মধ্যে। বেসিক ডকুমেন্ট ভেরিফিকেশন করার জন্য যে তিনটি ডকুমেন্টস লাগবে সেগুলি হল (i) আবেদনপত্র এবং সিলেকশন লেটার (এটি আপনার রেজিস্টার্ড মেইল আইডিতে পাঠানো হবে) (ii) পরিচয় পত্র হিসেবে দিতে পারবেন- আধার কার্ড অথবা ভোটার কার্ড অথবা পাসপোর্ট, (iii) অনলাইন আবেদন পত্রে উল্লেখিত সমস্ত শিক্ষাগত যোগ্যতার মার্কশীট ও সার্টিফিকেট। বেসিক ডকুমেন্ট ভেরিফিকেশন হওয়ার পর থাকবে গ্রুপ ডিসকাশন। তারপর থাকবে মেডিকেল টেস্ট (মেডিকেল টেস্ট হবে বিভাগীয় ডাক্তার দ্বারা অর্থাৎ ভারত সরকারের ডিজিএস অনুমোদিত মেডিকেল পরীক্ষক দ্বারা) এবং সবশেষে থাকবে পুলিশ ভেরিফিকেশন ও সমস্ত শিক্ষাগত যোগ্যতার একাডেমিক ভেরিফিকেশন (পুলিশ ভেরিফিকেশনের জন্য প্রার্থীর ডিসটিক সুপারিনটেনডেন্ট অফ পুলিশ অথবা কমিশনার অফ পুলিশের অফিসে চিঠি পাঠানো হবে। তারপর প্রার্থীর নিজের থানায় ভেরিফিকেশন হবে)। এবং সবশেষে চূড়ান্ত মনোনয়ন পত্র দেওয়া হবে। সমস্ত প্রক্রিয়া সম্পূর্ণ হওয়ার পর কোর্সে (অর্থাৎ ২৪ মাসের অন-জব ট্রেনিং) এ যোগদানের জন্য চিঠি পাঠানো হবে। যেকোনো ধরনের অসুবিধার জন্য যোগাযোগ করতে পারবেন এই রিজিওনাল অফিসে এবং হেড অফিসে। রিজিওনাল অফিসের ঠিকানা-"রিজিওনাল ডিপার্টমেন্ট অফ এমটিডিএস" ঠিকানা : ইপি ব্লক, সেক্টর 5, সল্টলেকসিটি, কলকাতা- 700091, ফোন নম্বর : 033 3563-4673 এবং হেড অফিসের ঠিকানা- "ডিপার্টমেন্ট অফ এমটিডিএস" (আন্ডার দা ম্যানেজমেন্ট অফ এসএসওপিসিপিএল) এপ্রুভড বাই মিনিস্ট্রি অফ কর্পোরেট অ্যাফেয়ার্স, গভারমেন্ট অফ ইন্ডিয়া, অক্টম তল, নং- 818, কালেক্টর ল্যান্ড, হাজি কাটবেলা, বেহরামনগর, বান্দ্রা(ই), মুম্বাই- 400051, ফোন নম্বর : 1800-1234-430 (টোল ফ্রি) এবং 9569-46-8669 (কল করতে পারবেন শুধুমাত্র সকাল 10 টা থেকে বিকাল 4 টা পর্যন্ত। শনিবার, রবিবার এবং অন্যান্য সমস্ত সরকারি ছুটির দিন বাদ দিয়ে)। অন-জব ট্রেনিং চলাকালীন কোনো ধরনের পরীক্ষা দিতে হয় না এবং এই কোর্স (অন-জব ট্রেনিং) সম্পূর্ণ ভাবে সফল করার পর পাবেন স্থায়ী চাকরি। অন-জব ট্রেনিং হবে ২৪ মাস। বিটিসি কোর্স অর্থাৎ অন-জব ট্রেনিং এর সময় থাকা-খাওয়া, সমস্ত রেশন ব্যবস্থা ও ১০,০০০ টাকা (সমস্ত সুযোগ-সুবিধা সহ) স্টাইপেন পাবেন প্রতি মাসে এবং তারপর পাবেন সম্পূর্ণ বেতন। আবেদন পদ্ধতি : অনলাইনে আবেদন করার জন্য www.mtdind.org ওয়েবসাইটে গিয়ে অনলাইন অ্যাপ্লিকেশন-এ ক্লিক করুন। অ্যাপ্লিকেশন জমা দেবার পর আপনার রেজিস্টার ইমেল-আইডির ইনবক্সে অথবা স্প্যাম ফোল্ডার থেকে অনলাইন আবেদন এর বিবরণ প্রিন্ট করে নেবেন। একজন প্রার্থী সর্বোচ্চ দুটি ট্রেড এর জন্য আবেদন করতে পারবেন। শূন্যপদের বিবরণ, সম্পূর্ণ বেতন এবং আরও অন্যান্য বিস্তারিত তথ্য জানার জন্য www.mtdind.org ওয়েবসাইট টি লগইন করুন। বিঃদ্রঃ- নির্বাচিত প্রার্থীদের কোর্সে (অন-জব ট্রেনিংয়ে) যোগদানের জন্য কোথাও, কোন ধরনের অর্থ অর্থাৎ (টাকা পয়সা) প্রদান করবেন না।

বিজ্ঞাপন

কোনো ভর্তি ফি লাগবে না

নার্সিং B.Sc. - 2.5 Lakh GNM - 2 Lakh

ট্রেনিং শেষে 100% চাকরির সুযোগ

ছেলে-মেয়ে উভয়েই ভর্তি চলছে (WBNC & INC) প্রাপ্ত কলেজে

D.Pharm (2 Lakh), Paramedical সহজে পাশ করুন

6 মাসে সরকারিভাবে NIOS থেকে MP/HS গ্যারান্টি পাশ

D.El.Ed. 35 হাজার ভর্তির সুযোগ (22-24)

বর্ধমান : 9083395622, কলকাতা : 9339279211

বিশেষ বিজ্ঞপ্তি

'কর্মসংস্থান' পত্রিকায় প্রকাশিত বিজ্ঞাপনের বিষয়বস্তু ও যথার্থতার যাবতীয় দায়িত্ব বিজ্ঞাপনদাতাদের। কোনো সংস্থার বিজ্ঞাপন, আইনি সমস্যা সৃষ্টি করলে বা, কারো আর্থিক ক্ষতির জন্য দায়ী হলে, তার যাবতীয় দায়-দায়িত্ব পুরোপুরি বিজ্ঞাপনদাতা সংস্থার ওপরই বর্তাবে। 'কর্মসংস্থান' পত্রিকা বা, 'সংস্থান প্রকাশন প্রাইভেট লিমিটেড' তার জন্য কোনোভাবেই দায়ী নয়।

— সম্পাদক, কর্মসংস্থান।

Karmasangsthan

এবার প্রাইমারির ইন্টারভিউয়ে

১ পাতার পর

কলকাতা জেলার প্রার্থীদের ইন্টারভিউ হয়েছে ২৭ ডিসেম্বর।

দ্বিতীয় পর্যায়ে কলকাতা জেলার প্রার্থীদের ইন্টারভিউ হবে ১০ জানুয়ারি। তৃতীয় পর্যায়ে আলিপুরদুয়ার জেলার প্রার্থীদের ইন্টারভিউ হবে ১১ ও ১৩ জানুয়ারি। চতুর্থ পর্যায়ের শিলিগুড়ি জেলার প্রার্থীদের ইন্টারভিউ হবে ১১ ও ১৩ জানুয়ারি। পঞ্চম পর্যায়ে দক্ষিণ দিনাজপুর জেলার প্রার্থীদের ইন্টারভিউ হবে ১৪ জানুয়ারি। নিয়োগে স্বচ্ছতা আনতে এবার প্রত্যেক প্রার্থীর ইন্টারভিউ ও অ্যাপ্টিটিউট টেস্টের ভিডিও রেকর্ডিং করা হচ্ছে। কোনো প্রার্থী যাতে কোনোভাবে বঞ্চিত না হন, তার জন্য ইন্টারভিউ বোর্ডে থাকা প্রত্যেক সদস্যকে ইন্টারভিউ বোর্ডে আলাদা ল্যাপটপ দেওয়া হয়েছে। যাতে করে প্রত্যেক প্রার্থীর ইন্টারভিউ শেষ হওয়ার পরই ওই সদস্যরা প্রার্থীর প্রাপ্ত নম্বর কেন্দ্রীয় সার্ভারে আপলোড করতে পারেন। তাই গরমিলের কোনো সম্ভাবনা যেমন নেই, তেমনি ভোবেচিন্তে নম্বর বাড়িয়ে দেওয়ার কোনো সুযোগই থাকল না।

আগের মতো প্রার্থীর নাম, বাবার নাম, কোথায় বাড়ি, কি করেন ইত্যাদি প্রশ্ন করে প্রার্থীকে ছেড়ে দেওয়া হচ্ছে না। এবার রীতিমতো ইন্টারভিউয়ের মতো করে ইন্টারভিউ নেওয়া হচ্ছে। এক্ষেত্রে ইন্টারভিউয়ে বিভিন্ন বিষয় থেকে যেমন প্রার্থীর যোগ্যতা যাচাই হচ্ছে, তেমনি প্রত্যেক প্রার্থীকে চক ডাস্টার নিয়ে বোর্ডে ক্লাস নিতে হচ্ছে। সদস্যরা হলেন ক্লাসের ছাত্র-ছাত্রী আর প্রার্থী হলেন শিক্ষক-শিক্ষিকা। তাই যাঁরা ইন্টারভিউয়ের প্রস্তুতি না নিয়ে পরীক্ষা দিতে যাচ্ছে, তারা বেকায়দায় পড়ছে। প্রতিদিন ৫টি টেবিলে ইন্টারভিউ হচ্ছে। প্রতি টেবিলে ৩ জন করে ইন্টারভিউ কর্তা থাকছেন।

পর্ষদ সূত্রে জানা গেছে, প্রথমে প্রার্থীদের পরিচয়পত্র ও অন্যান্য ডকুমেন্টস ভেরিফাই করে তাদের ভেরিফায়েড স্লিপ দেওয়া হচ্ছে। কার কোন টেবিলে ইন্টারভিউ হবে তা ওই স্লিপে উল্লেখ থাকছে। স্লিপ নিয়েই ইন্টারভিউয়ে যেতে হচ্ছে।

ইন্টারভিউয়ে থাকছে ৫ নম্বর আর অ্যাপ্টিটিউট টেস্টে থাকছে ৫ নম্বর। পরবর্তী পর্যায়ের ইন্টারভিউ কোন জেলার প্রার্থীদের কবে হবে তা জানাবে পর্ষদ। ইন্টারভিউয়ের দিনই প্রার্থীদের ডকুমেন্ট ভেরিফিকেশন হচ্ছে। ইন্টারভিউয়ের দিন সঙ্গে নিয়ে যেতে হবে এইসব প্রমাণপত্রের মূল ও স্ব-প্রত্যয়িত জেরক্স : (ক) 'টেট' পাশের অ্যাডমিট কার্ড, (খ) 'টেট' যোগ্যতার প্রমাণপত্র, (গ) বয়সের প্রমাণপত্র হিসাবে মাধ্যমিকের অ্যাডমিট কার্ড বা, সার্টিফিকেট, (ঘ) মাধ্যমিক পাশের মার্কশীট ও সার্টিফিকেট, (ঙ) উচ্চমাধ্যমিক পাশের মার্কশীট ও সার্টিফিকেট, (চ) ডি.এড., ডি.এল.এড. বা, বি.এড. পাশের মার্কশীট ও সার্টিফিকেট, (ছ) ডিগ্রি কোর্স পাশের মার্কশীট ও সার্টিফিকেট (যদি থাকে), (জ) কাস্ট সার্টিফিকেট, (ঝ) প্রতিবন্ধী সার্টিফিকেট (যদি থাকে), (ঞ) এক্সেমটেড ক্যাটেগরির সার্টিফিকেট, (ট) প্রাক্তন সমরকর্মীর সার্টিফিকেট (যদি থাকে), (ঠ) প্যারা টিচারদের বেলায় সংশ্লিষ্ট কর্তৃপক্ষের দেওয়া প্রথম এনগেজমেন্ট লেটার, (ড) প্যারা টিচারদের অভিজ্ঞতার প্রমাণপত্র হিসাবে ডি.পি.ও. /এস.ডি.ও.-এর দেওয়া সার্ভিস-কাউন্টিং ও বয়স ছাড়ের প্রমাণপত্র, (ঢ) অতিরিক্ত যোগ্যতা হিসাবে যা যা প্রমাণপত্র আছে, নিয়োগ বিধি অনুযায়ী সেগুলি, (ণ) ভোটার /আধার কার্ড, (ত) ১ কপি পাশপোর্ট মাপের ফটো।

ইন্টারভিউয়ের কল লেটার প্রার্থীর ই-মেল আই.ডি.-তে পাঠানো হয়েছে। এছাড়া প্রার্থীরা সরাসরি ওয়েবসাইট থেকে ই-অ্যাডমিট কার্ড ডাউনলোড করতে পারবেন। বিস্তারিত তথ্য পাবেন এই ওয়েবসাইটে www.wbbpe.org, www.wbbprimaryeducation.org

নতুন বছরে
CACES-এর
আকর্ষণীয় 3টি কোর্স :
WBCS 23,'24,'25
রাজ্যে নতুন 7টি জেলা, কয়েক ডজন মহকুমা ও ব্লক আগামীতে গঠিত হবে। ফলে ভ্যাকেন্সি বাড়বে কয়েক গুণ।
Bank PO
SBI PO 6500 + Post
CPTP (PSC, SSC, Rail, Bank, Defence etc)
SSC CGL 20000 + Post
CACES 2/80, দমদম রোড, কোল-74 (Opp GTR) Mob (WhatsApp)
9062756906 / 9123846235

স্টাফ সিলেকশন কমিশনের
কম্বাইন্ড
H.S. পরীক্ষার
মাধ্যমে কেন্দ্রীয় সরকারের বিভিন্ন দফতরে ৪৫০০ ছেলেমেয়ে নেওয়া হচ্ছে। পরীক্ষা হবে ফেব্রুয়ারী / মার্চ মাস নাগাদ।
সিলেবাস ভিত্তিক গত কয়েক বছরে এই পরীক্ষায় আসা প্রশ্নোত্তরের বিশ্লেষণ-সহ নতুন কয়েকশো প্রশ্নোত্তর নিয়ে বেরলো
স্পেশাল সংখ্যা
Appointment & Career News
সাফল্য সাধারণ জ্ঞান
সাফল্য
হেল্পলাইন : 9830624170

১,৪৫৮ টাইপিস্ট

১ পাতার পর

তোলার গতি থাকলে আবেদন করতে পারেন। মূল মাইনে : ২৯,২০০-৯২,৩০০ টাকা।

শূন্যপদ : ১৪৩টি (জেনাঃ ৫৮, ও.বি.সি. ৩৯, তঃজাঃ ২১, তঃউঃজাঃ ১১, ই.ডব্লু.এস. ১৪)।

শরীরের মাপজোখ : ওপরের দুই পদের বেলায়ই শরীরের মাপজোখ হতে হবে ছেলেদের বেলায় লম্বায় অন্তত ১৬৫ সেমি (আদিবাসী ও তপশিলী উপজাতি হলে ১৬২.৫ সেমি) আর মেয়েদের বেলায় ১৫৫ (আদিবাসী ও তপশিলী উপজাতি হলে ১৫০) সেমি। ছেলেদের বেলায় বুকের ছাতি না-ফুলিয়ে ৭৭ সেমি, ফুলিয়ে ৮২ সেমি (আদিবাসী ও তপশিলী উপজাতি হলে ফুলিয়ে ও না ফুলিয়ে ১ সেমি ছাড় পাবেন)। ওজন হতে হবে উচ্চতার সঙ্গে সামঞ্জস্যপূর্ণ। যেমন ছেলেদের বেলায় ১৬২.৬০ সেমি উচ্চতার জন্য ৪৫.৪০ কেজি, ১৬৫.১০ সেমি উচ্চতার জন্য ৪৬.৩৯ কেজি হতে হবে আর মেয়েদের বেলায় ১৫৫ সেমি উচ্চতার জন্য ৪২ কেজি, ১৬০ সেমি উচ্চতার জন্য ৪৩ কেজি। এছাড়াও ১ সেমি উচ্চতা কম-বেশি হলে ওজন ০.৭১ কেজি কম-বেশি হবে। দৃষ্টিশক্তি হতে হবে ছেলে ও মেয়েদের বেলায় চশমা ছাড়া ডান চোখে ৬/৬ ও বাঁ চোখে ৬/১২ কিংবা দু'চোখে ৬/৯।

বয়স : বয়স হতে হবে ২৫-১-২০২৩'এর হিসাবে ১৮ থেকে ২৫ বছরের মধ্যে, অর্থাৎ জন্ম-তারিখ হতে হবে ২৬-১-১৯৯৮ থেকে ২৫-১-২০০৫'এর মধ্যে। ও.বি.সি. সম্প্রদায়ের প্রার্থীরা ৩ বছর, তপশিলীরা ৫ বছর ও প্রাক্তন সমরকর্মী আর সি.আর.পি.এফ. কর্মীরা যথারীতি বয়সে ছাড় পাবেন। বাঁকা হাঁটু, পায়ের চ্যাটালো পাতা, শিরাস্ফীতি, ট্যারা দৃষ্টি, বর্ণান্ধতা বা, শারীরিক কোনো ত্রুটি থাকলে আবেদন করবেন না।

প্রার্থী বাছাই পদ্ধতি : প্রার্থী বাছাইয়ের জন্য প্রথমে কম্পিউটার বেসড টেস্ট, স্কিল টেস্ট, শারীরিক মাপজোখ ও শারীরিক সক্ষমতার পরীক্ষা, সার্টিফিকেট ভেরিফিকেশন ও ডাক্তারি পরীক্ষা হবে।

কম্পিউটার বেসড টেস্টে থাকবে ১০০টি অবজেক্টিভ টাইপের প্রশ্ন। পরীক্ষা হবে ২২-২৮ ফেব্রুয়ারি। প্রশ্ন হবে এইসব বিষয়ে : (১) ইংলিশ ল্যাঙ্গোয়েজ-২৫টি প্রশ্ন, (২) জেনারেল অ্যাপ্টিটিউট - ২৫টি প্রশ্ন, (৩) জেনারেল ইন্টেলিজেন্স - ২৫টি প্রশ্ন, (৪) কোয়ান্টিটেটিভ অ্যাপ্টিটিউট - ২৫টি প্রশ্ন। প্রশ্ন হবে উচ্চমাধ্যমিক মানের, ইংরিজি ও হিন্দিতে। সময় থাকবে দেড় ঘন্টা। নেগেটিভ মার্কিং আছে। প্রতিটি প্রশ্নের ভুল উত্তরের জন্য প্রাপ্ত নম্বর থেকে ০.২৫ নম্বর কাটা হবে। কম্পিউটার বেসড টেস্টে সাধারণ প্রার্থীরা ৪০% (তপশিলী, ও.বি.সি., ই.ডব্লু.এস. প্রার্থীদের বেলায় ৩৫%) নম্বর পেলে কোয়ালিফাই করতে পারবেন।

স্কিল টেস্ট : স্কিল টেস্টে থাকবে : সাব-ইন্সপেক্টর (স্টেনো) পদের বেলায় মিনিটে ৮০টি শব্দ তোলার গতিতে ১০ মিনিটের ডিকটেশন টেস্ট। এরপর কম্পিউটারে ৫০ মিনিটে ট্রান্সক্রাইব করতে হবে।

হেড কনস্টেবল (মিনিস্ট্রিয়াল) পদের বেলায় কম্পিউটারে মিনিটে ৩৫টি শব্দ তোলার গতিতে টাইপ করতে হবে।

দরখাস্ত করার পদ্ধতি : দরখাস্ত করবেন অনলাইনে, ৪ জানুয়ারি থেকে ২৫ জানুয়ারির মধ্যে। এই ওয়েবসাইটে : www.crpf.gov.in এজন্য বৈধ একটি ই-মেল আই.ডি. থাকতে হবে। এছাড়াও পাশপোর্ট মাপের রঙিন ফটো ও সিগনেচার স্ক্যান করে নেবেন। ফটো ও সিগনেচার স্ক্যান করবেন ৫০-১০০ কেবির মধ্যে। প্রথমে ওই ওয়েবসাইটে গিয়ে যাবতীয় তথ্য দিয়ে সাবমিট করতে হবে। তখন পরীক্ষা ফী বাবদ ১০০ টাকা অনলাইনে জমা দেবেন। টাকা জমা দেওয়ার পর সিস্টেম জেনারেটেড অ্যাপ্লিকেশন ফর্ম প্রিন্ট করে নিজের কাছে রেখে দেবেন। তপশিলী, মহিলা, প্রাক্তন সমরকর্মীদের ফী লাগবে না। কোনো অসুবিধা হলে ফোন করতে পারেন এই নম্বরে : ০২২-৬১০৮৭৫২৯।

উচ্চশিক্ষার জন্য সংখ্যালঘুদের স্কলারশিপ

ওয়েস্ট বেঙ্গল মাইনোরিটিজ ডেভেলপমেন্ট অ্যান্ড ফিনান্স কর্পোরেশন ঐকশ্রী প্রকল্পে সংখ্যালঘু সম্প্রদায়ের প্রার্থীদের জন্য স্কলারশিপ দিচ্ছে। দেওয়া হবে এইসব স্কলারশিপ : প্রি-ম্যাট্রিক, পোস্ট ম্যাট্রিক, মেরিট কাম মিনস, এস.ভি.এম.সি.এম., পোস্ট ম্যাট্রিক ট্যালেন্ট সাপোর্ট প্রোগ্রাম। দরখাস্ত করার শেষ তারিখ ৩১ জানুয়ারি। বিস্তারিত তথ্য পাবেন এই নম্বরে : 18001202130, Whatsapp No. : 8017071714.

পি.এস.সি.'র ইন্টারভিউ

পশ্চিমবঙ্গ পাব্লিক সার্ভিস কমিশনের বিজ্ঞপ্তি নং ৬/২০২০'এর ডিস্ট্রিক্ট অর্গানাইজার অফ ফিজিক্যাল এডুকেশন পদের ইন্টারভিউ হবে ১৬, ১৭, ১৮, ১৯ জানুয়ারি। বিজ্ঞপ্তি নং : ১৫/২০২০'এর অ্যাসিস্ট্যান্ট সয়েল কেমিস্ট পদের ইন্টারভিউ হবে ৩১ জানুয়ারি। বিস্তারিত তথ্য পাবেন এই ওয়েবসাইটে : www.wbpsc.gov.in

'টেট' পাশদের বয়স পেরিয়ে গেলেও

১ পাতার পর

কিন্তু বয়স ৪০ বছরের বেশি হয়ে গেছে, তাঁরাও ২০২২ সালের প্রাইমারি টিচার নিয়োগের পরীক্ষায় অর্থাৎ, ইন্টারভিউয়ে অংশ নিতে পারবেন। ওইসব প্রার্থীরা অনলাইনে কবে থেকে দরখাস্ত করতে পারবেন সে বিষয়ে বিস্তারিত তথ্য ওয়েবসাইটে দেওয়া হবে। পশ্চিমবঙ্গ প্রাথমিক শিক্ষা পর্ষদ ২৭ ডিসেম্বর এক বিজ্ঞপ্তিতে একথা জানায়।

অন্যদিকে, কেন্দ্রীয় সরকারের সেন্ট্রাল বোর্ড অফ সেকেন্ডারি এডুকেশনের নেওয়া 'সি-টেট' পরীক্ষায় পাশ করা প্রার্থীরা এবার থেকে রাজ্যের প্রাথমিক শিক্ষক পদের জন্য সরাসরি ইন্টারভিউ দিতে পারবেন। কলকাতা হাই কোর্টের নির্দেশ মেনে পশ্চিমবঙ্গ প্রাথমিক শিক্ষা পর্ষদ ২৭ ডিসেম্বর এক বিজ্ঞপ্তিতে জানায়, 'সি-টেট' পাশ প্রার্থীরা প্রাথমিক শিক্ষক নিয়োগের ইন্টারভিউয়ের জন্য অংশ নিতে পারবেন। তবে তাঁদের চাকরির সুপারিশপত্র দেওয়া হবে কিনা, সে বিষয়ে চূড়ান্ত সিদ্ধান্ত নেবে আদালত। 'সি-টেট' পাশ প্রার্থীরা কবে থেকে প্রাইমারির ইন্টারভিউয়ের জন্য অনলাইনে দরখাস্ত করতে পারবেন সে বিষয়ে বিস্তারিত তথ্য দেওয়া হবে এই ওয়েবসাইটে : www.wbbponline.com

SANTIPUR PRIMARY TEACHERS' TRAINING INSTITUTE
Recognized by NCTE and Affiliated to WBBPE
Vill.- Babla Dakshinpara, P.O-Babla Gobindapur, P.S - Santipur, Dist.- Nadia, Pin - 741404, W.B
D.El.Ed. কোর্সে কম খরচে ভর্তি হওয়ার সুবর্ণ সুযোগ
D.El.Ed (2022–24)জন্য 12-01-2023 তারিখের মধ্যে যোগাযোগ করুন
9775971784 / 6296288917

রাজ্য প্রযুক্তি বিশ্ববিদ্যালয় স্বীকৃত
ডিপ্লোমা ইন মেডিক্যাল ল্যাবরেটরি টেকনোলজি (ডি.এম.এল.টি) কোর্সে ভর্তি
বিশেষ প্রতিনিধি : ক্রমবর্ধমান জনসংখ্যার সাথে সাথে বেড়ে চলেছে শারীরিক অসুস্থতা। আর বিভিন্ন অসুখের সঙ্গে লড়াই করার অন্যতম হাতিয়ার হলো বিভিন্ন সঠিক মেডিকেল পরীক্ষা। বর্তমানে তাই বাংলা ও ভারতে ক্রমান্বয়ে বেড়ে চলেছে হাসপাতাল ও ডায়াগনিস্টিক সেন্টারের সংখ্যা। আজ সরকারি ও বেসরকারি উভয় ক্ষেত্রেই প্রয়োজন হাজার হাজার সুদক্ষ মেডিক্যাল ল্যাবরেটরি টেকনোলজিস্টদের। আর কোভিড পরবর্তী পৃথিবীতে আজ এই টেকনোলজিস্টদের প্রয়োজন অফুরন্ত হারে বেড়ে চলছে। আর এই কথা চিন্তা করেই মৌলানা আবুল কালাম আজাদ ইউনিভার্সিটি অফ টেকনোলজি (পূর্বতন W.B.U.T)-এর CCPTR ও গুরুকুল এর যৌথ উদ্যোগে D.M.L.T কোর্সে নতুন সেশনে ভর্তি শুরু হয়েছে। যে কোন শাখায় উচ্চমাধ্যমিক পাশ ছাত্রছাত্রীরা আবেদনের যোগ্য। প্রখ্যাত চিকিৎসক ডাঃ পি শর্মা ও ডাঃ এ ভক্ত আমাদের প্রতিনিধিকে জানিয়েছেন এখনই পশ্চিমবঙ্গ ও ভারতে সরকারি ও বেসরকারি উভয় ক্ষেত্রেই D.M.L.T করা টেকনোলজিস্টদের চাহিদা বিপুল। আগামী দিনে প্রশিক্ষিত ও দক্ষ প্রফেশনালদের এই চাহিদা কয়েকশো গুণ বাড়বে। তাই সুনিশ্চিত কেরিয়ার গড়তে যে কোন শাখায় উচ্চমাধ্যমিক পাশ ছাত্রছাত্রীরা গুরুকুলের সুবিশাল ও অত্যাধুনিক ক্যাম্পাসে শ্রেষ্ঠ শিক্ষকমণ্ডলী, অত্যাধুনিক ল্যাবরেটরি, লাইভ ইন্ডাস্ট্রিয়াল ট্রেনিং (যা কোর্সের প্রথম থেকেই ক্যাম্পাসে থিয়োরি ও প্র্যাকটিক্যাল করার সাথে সাথে রিলেটেড হেলথকেয়ার ইন্ডাস্ট্রিতে হাতে কলমে প্রশিক্ষণ এর মাধ্যমে শিক্ষার্থীকে জব ও ইন্ডাস্ট্রি রেডি করে তোলে), MAKAUT এর সর্বত্র গ্রহণযোগ্য সার্টিফিকেট ও প্লেসমেন্ট সাপোর্ট এর সুবিধা সহ MAKAUT (CCPTR) এবং গুরুকুলের এর D.M.L.T কোর্সে ভর্তির জন্য আজই যোগাযোগ করুন এই ঠিকানায় — Gurukul Edutech Education & Research Foundation, Langalberia LASKUS Campus, Kolkata. Near Narendrapur Ramakrishna Mission. Ph.: 9804720425. 7059918186, 9051352337. Website- www.gurukulinstitute.org.in.
বিজ্ঞাপন

Karmasangsthan

সাধারণ জ্ঞান

এখন সব রকমের চাকরির পরীক্ষায় সাধারণ জ্ঞান বিষয়ে প্রশ্ন আসছেই। দুঃখের কথা এ নিয়ে যতটা গুরুত্ব দেওয়া উচিত ছেলেমেয়েরা ততটা দেয় না। কেন? কারণ হিসাবে তারা বলছে এতবড় সিলেবাস, কোথা থেকে কী প্রশ্ন আসবে? কী ধরণের প্রস্তুতি নিলে সাধারণ জ্ঞান বিষয়েও কমন পাওয়া যাবে তা বুঝে ওঠা প্রায় অসম্ভব। এই সমস্যা সমাধানে এবার থেকে সাধারণ জ্ঞানের বিষয়ভিত্তিক ব্যাপারে জোর দিয়ে চাকরির উপযোগী পুরোপুরি নতুন ধরনের সম্ভাব্য প্রশ্নোত্তরের সেট দেওয়া হচ্ছে।

সাধারণ বিজ্ঞান

১। অ্যামোনিয়া গ্যাস কোন অ্যাসিডের সংস্পর্শে এলে সাদা ধোঁয়ার সৃষ্টি হয় — হাইড্রোক্লোরিক অ্যাসিড।

২। কিডনির ডায়ালিসিস কোন নীতিকে অনুসরণ করে — অভিস্রবণ।

৩। মাছের কোন অঙ্গ মাছকে জলে ভাসতে সাহায্য করে — পটকা।

৪। স্টেথোস্কোপ যন্ত্রে শব্দের কোন ধর্মকে কাজে লাগানো হয় — প্রতিফলন ধর্মকে।

৫। লালচে গরম লোহার ওপর দিয়ে বাষ্প চালনা করলে কোন গ্যাস উৎপাদিত হয় — হাইড্রোজেন।

৬। পুরনো পাণ্ডুলিপি পড়ার জন্য কোন রশ্মি ব্যবহার করা হয় — অবলোহিত রশ্মি।

৭। কোন বিজ্ঞানী প্রথম দেখান, সব জৈব যৌগের মধ্যে কার্বন আছে — অ্যান্তোইনে-লরেন্ট দে ল্যাভয়সিয়ার।

৮। কোন জাতীয় খাদ্যকে 'প্রোটিন বাঁচোয়া খাদ্য' বলে — শ্বেতসার জাতীয় খাদ্যকে।

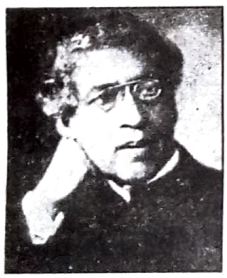

৯। রসের উৎস্রোত সংক্রান্ত 'অধিপ্রাণ

মতবাদ' কোন বিজ্ঞানীর প্রবর্তন — আচার্য জগদীশচন্দ্র বসু।

ইতিহাস

১০। জাতীয় কংগ্রেসের কোন অধিবেশনে প্রথম গোষ্ঠীদ্বন্দ্ব দেখা যায় — সুরাত।

১১। 'পোস্ট অ্যান্ড টেলিগ্রাফ ডিপার্টমেন্ট' কত সালে প্রতিষ্ঠিত হয় — ১৮৫৩।

১২। 'ভাইয়াচার ভূমিব্যবস্থা' কোথায় প্রচলিত ছিল — পঞ্জাব।

১৩। লাহোরের কাছে তালবন্দি গ্রামে কোন মহাপুরুষের জন্ম হয় — গুরুনানক।

১৪। কোন ভাইসরয়ের আমলে 'ফ্যাক্টরি আইন' চালু হয় — লর্ড রিপন।

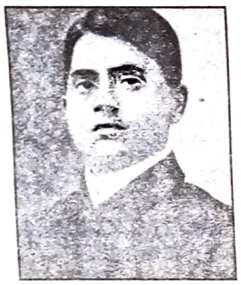

১৫। বাঘা যতীন কোন যুদ্ধে মারা যান

— বুড়িবালামের যুদ্ধ।

১৬। নন্দ বংশের প্রতিষ্ঠাতা মহাপদ্মনন্দ কাকে হত্যা করে মগধের সিংহাসনে বসেন — কাকবর্ণ।

১৭। কোন আন্দোলনের মাধ্যমে জওহরলাল নেহরু রাজনীতিতে প্রবেশ করেন — হোমরুল আন্দোলন।

১৮। ভারতীয়রা কত সাল থেকে 'সিভিল সার্ভিস পরীক্ষা' দেওয়ার অধিকার পেয়েছিলেন — ১৮৮৫।

১৯। বাবা রামচন্দ্র কোন আন্দোলনের সঙ্গে যুক্ত ছিলেন — কৃষক আন্দোলন।

ভূগোল

২০। কোন নদীকে 'দক্ষিণ ভারতের গঙ্গা' বলে — গোদাবরী।

২১। ইউরেনিয়াম আকরিক কোথায় প্রধানভাবে পাওয়া যায় — জাইরে।

২২। নদীর কোন প্রবাহে জলপ্রপাতের সৃষ্টি হয় — পার্বত্য প্রবাহে।

২৩। 'রোটাংপাস গিরিপথ' ভারতের কোন রাজ্যে আছে — হিমাচল প্রদেশ।

২৪। লিংসিলা ও ইউললা গিরিপথ কোন দু'টি স্থানের মধ্যে সংযোগ রক্ষা করছে — ভুটান ও তিব্বত।

২৫। ভারতে 'অপারেশন ফ্লাড' কিসের সঙ্গে সম্পর্কিত — দুধ উৎপাদন।

২৬। চিনাবাদাম উৎপাদনে ভারতের কোন রাজ্য প্রথম — গুজরাত।

২৭। শস্যাবর্তন পদ্ধতির প্রয়োগ কোন কৃষি ব্যবস্থায় দেখা যায় — শুষ্ক কৃষি ব্যবস্থা।

২৮। 'মন্দাকিনী' নদীর উৎসস্থল কোথায় — কেদারনাথের কাছে ঘোড়াবাড়ি হিমবাহ।

২৯। কোন মৃত্তিকায় ধাতব উপাদন বেশি থাকে — পার্বত্য মৃত্তিকায়।

অর্থনীতি

৩০। কোন দেশ সম্প্রতি আন্তর্জাতিক বাণিজ্যের জন্য ভারতের মুদ্রা ব্যবহারের বিষয়ে সম্মতি দিল — শ্রীলঙ্কা।

৩১। কারা ভারতের প্রথম কার্বন-নিরপেক্ষ পাওয়ার এক্সচেঞ্জে পরিণত হল — ইন্ডিয়ান এনার্জি এক্সচেঞ্জ।

৩২। এসবিআই ফান্ডস ম্যানেজমেন্ট'এর ম্যানেজিং ডিরেক্টর ও চিফ এক্সিকিউটিভ অফিসার এখন কে — শামসের সিং।

সাম্প্রতিক ঘটনা

৩৩। সম্প্রতি ব্রিটিশ মাসিক চলচ্চিত্র পত্রিকা 'এম্পায়ার'এর বিচারে, সর্বকালের সেরা ৫০ জন অভিনেতাদের মধ্যে একমাত্র ভারতীয় অভিনেতা হিসাবে স্থান পেলেন কে — শাহরুখ খান।

৩৪। 'অ্যাটমিক এনার্জি রেগুলেটরি বোর্ড'এর চেয়ারপার্সন এখন কে — দীনেশ কুমার শুক্লা।

৫৩৫। ভারতের প্রথম পদাতিক জাদুঘর কোথায় চালু হয়েছে — মধ্য প্রদেশের ইন্দোর।

৩৬। 'জাতীয় গণিত দিবস' কবে পালিত হয় — ২২ ডিসেম্বর (বিখ্যাত গণিতজ্ঞ শ্রীনিবাস রামানুজনের জন্মবার্ষিকী উপলক্ষ্যে এই দিনটি পালিত হয়)।

৩৭। নয়াদিল্লিতে, ভারতের প্রথম সবুজ ইস্পাত ব্র্যান্ড চালু করেছেন কেন্দ্রীয় ইস্পাত মন্ত্রী জ্যোতিরাদিত্য সিন্ধিয়া। ব্র্যান্ডটির নাম কী — KALYANI FeRRESTA.

৩৮। কোন দেশে 'বম্ব সাইক্লোন' চলছে — মার্কিন যুক্তরাষ্ট্র।

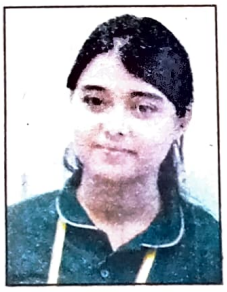

৩৯। ভারতের প্রথম মুসলিম মহিলা

ফাইটার পাইলট কে হতে চলেছেন — উত্তর প্রদেশের সানিয়া মির্জা।

৪০। ভারতের একমাত্র বিশ্ববিদ্যালয় হিসাবে, 'ন্যাশনাল অ্যাসেসমেন্ট অ্যান্ড অ্যাক্রিডিটেশন কাউন্সিল'এর গ্রেডিংয়ে 'এ' গ্রেড পেল কোন বিশ্ববিদ্যালয় — পঞ্জাবের অমৃতসরের 'গুরু নানক দেব বিশ্ববিদ্যালয়'।

৪১। ভারতের কোন রাজ্য সরকার দারিদ্রসীমার নীচে থাকা মানুষদের ৫০০ টাকায় গ্যাস সিলিন্ডার দেওয়ার সিদ্ধান্ত নিল — রাজস্থান।

৪২। 'কাউন্টার ইনসারজেন্সি ফোর্স কিলো'র জেনারেল অফিসার কম্যান্ডিং কে — মেজর জেনারেল মোহিত শেঠ।

৪৩। এবছর 'গেটা ইন্ডিয়া'র তরফ থেকে, কে 'বর্ষসেরা ব্যক্তিত্ব'র খেতাব পেলেন — বলিউড অভিনেত্রী সোনাক্ষী সিনহা।

৪৪। সৌদি আরবে, ভারতের পরবর্তী রাষ্ট্রদূত কে — ড.সুহেল আজাজ খান।

৪৫। সম্প্রতি প্রয়াত আবিগেল কিনোইকি কেকাউলিকে কাওয়ানানকোয়া (৯৬ বছর) কোথাকার রাজকুমারী ছিলেন — হাওয়াই।

৪৬। কোন দেশ ট্রান্সজেন্ডার আইন পাস করল — স্পেন।

৪৭। ২০২১-'২২ সালে কারা যৌথভাবে 'রবীন্দ্রনাথ ঠাকুর সাহিত্য পুরস্কার' পেলেন — সুদীপ সেন ও শোভনা কুমার।

৪৮। ২০২২ সালে কে 'ভিনফিউচার বিশেষ পুরস্কার' পেলেন — প্রখ্যাত গবেষক তথা মাদ্রাজ আইআইটি'র অধ্যাপক থালাপ্পিল প্রদীপ।

৪৯। ২০২৩ সালে ভারত কোন দেশের সঙ্গে 'বীর গার্ডিয়ান ২৩' নামে বায়ু সেনা মহড়া করবে — জাপান।

৫০। 'জাতীয় গ্রাহক দিবস' কবে পালিত হয় — ২৪ ডিসেম্বর।

৫১। গ্রামীণ উন্নয়নে অসামান্য অবদানের জন্য, কে প্রথম 'রোহিনী নায়ার পুরস্কার' পেলেন — সেথ্রিচেম সাংতাম (পূর্ব নাগাল্যান্ডের ১,২০০ জন প্রান্তিক কৃষকের আয় তিন গুণ বাড়াতে সাহায্য করেছেন তিনি)।

৫২। রাষ্ট্রসঙ্ঘের সাধারণ পরিষদের ৫৬ তম পূর্ণাঙ্গ সভায়, পিসবিল্ডিং কমিশনের সদস্য হিসাবে নির্বাচিত হল কোন দেশ — নেপাল।

৫৩। ভারতের কোন রাজ্য সরকার ১৯টি শহরে ২৪×৭ পাইপযুক্ত পানীয় জল প্রকল্প 'ড্রিঙ্ক ফ্রম ট্যাপ' চালু করল — ওড়িশা।

৫৪। কোন দেশকে প্যাট্রিয়ট মিসাইল দেবে মার্কিন যুক্তরাষ্ট্র — ইউক্রেন।

৫৫। ভারতের কোন ৩টি স্থান 'ইউনেস্কো' হেরিটেজ সাইটের অস্থায়ী তালিকায় যুক্ত হল — মোধেরার সূর্য মন্দির, গুজরাতের ভাদনগর শহর ও ত্রিপুরার উনাকোটির পাথর কেটে তৈরি ভাস্কর্য।

৫৬। কোন মহিলা সদস্যকে রাজ্যসভার উচ্চকক্ষে ভাইস চেয়ারপার্সন প্যানেলে অন্তর্ভুক্ত করলেন রাজ্যসভার চেয়ারম্যান তথা পশ্চিমবঙ্গের প্রাক্তন রাজ্যপাল জগদীপ ধনখড় — কিরবদন্তি প্রাক্তন ক্রীড়াবিদ ও সাংসদ পি.টি.উষা।

৫৭। ২০২২ সালে 'ডিজিটাল ইন্ডিয়া পুরস্কার'এ, কেন্দ্রীয় সরকারের কোন প্রকল্প 'প্ল্যাটিনাম আইকন' জিতল — স্মার্ট সিটি মিশন।

৫৮। কোন ২টি চলচ্চিত্র ২৮ তম 'কলকাতা আন্তর্জাতিক চলচ্চিত্র উৎসব'এ, 'ইন্টারন্যাশনাল কম্পিটিশন : ইনোভেশন ইন মুভিং ইমেজ' বিভাগে 'সেরা চলচ্চিত্র'এর পুরস্কার জিতে নিল — বাংলাদেশের চলচ্চিত্র 'কুড়া পক্ষীর শূন্যে উড়া' ও স্পেনের চলচ্চিত্র 'আপন এন্ট্রি'।

৫৯। ভারতীয় রেল বোর্ডের চেয়ারম্যান ও চিফ এক্সিকিউটিভ অফিসার কে হচ্ছেন — অনিল কুমার লাহোতি।

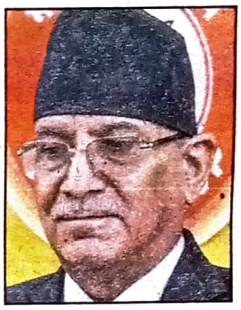

৬০। নেপালের প্রধানমন্ত্রী এখন কে

— পুষ্প কমল দহাল ওরফে 'প্রচণ্ড'।

৬১। ভারতীয় সেনাবাহিনীর ইঞ্জিনিয়ার-ইন-চিফ কে হচ্ছেন — লেফটেন্যান্ট জেনারেল অরবিন্দ ওয়ালিয়া।

৬২। ২০২৩ সালে কোন কোম্পানি 'গ্রেট প্লেস টু ওয়ার্ক ইনস্টিটিউট'এর তরফ থেকে, 'কাজের জন্য চমৎকার পরিবেশ' সার্টিফিকেশন পেল — টাটা স্টিল লিমিটেড।

৬৩। ঘরে বসে খারাপ পণ্য সারাতে, একটি পোর্টাল চালু করলেন কেন্দ্রীয় খাদ্য ও ক্রেতা সুরক্ষা মন্ত্রী পীযূষ গোয়েল। পোর্টালটির নাম কী — রাইট টু রিপেয়ার।

৬৪। দুর্নীতি ও অর্থ পাচার মামলায়, কোন দেশের প্রাক্তন প্রেসিডেন্ট আবদুল্লা ইয়ামিনকে ১১ বছরের কারাদণ্ড দেওয়া হল — মলদ্বীপ।

৬৫। 'নাইগলেরিয়া ফাউলেরি' অর্থাৎ, 'মস্তিষ্ক খাওয়া অ্যামিবা' সংক্রমণের প্রথম ঘটনা ধরা পড়ল কোন দেশে — দক্ষিণ কোরিয়া।

৬৬। 'ফুড সেফটি অ্যান্ড স্ট্যান্ডার্ডস অথরিটি অফ ইন্ডিয়া'র চিফ এক্সিকিউটিভ অফিসার কে — গঞ্জী কমল ভি.রাও।

৬৭। 'ন্যাশনাল হাইওয়ে অথরিটি অফ ইন্ডিয়া'র চেয়ারম্যান কে — সন্তোষ কুমার।

৬৮। 'আন্তর্জাতিক অতিমারি প্রস্তুতি দিবস' কবে পালিত হয় — ২৭ ডিসেম্বর।

৬৯। কোন শিক্ষাপ্রতিষ্ঠানের গবেষকরা কার্ডিয়াক সমস্যায় ভুগছেন, এমন ব্যক্তিদের জন্য কৃত্রিম হৃদপিণ্ড তৈরি করলেন — আইআইটি কানপুর।

৭০। কোথায় দেশীয়ভাবে তৈরি জাহাজ 'আইএনএস আর্নল' চালু করল ভারতীয় নৌবাহিনী — চেন্নাই।

৭১। ভারতের প্রথম রাজ্য হিসাবে কারাগারগুলিকে 'মানবিকীকরণ' করবে কারা — অরুণাচল প্রদেশ।

৭২। ভারতের কোন রাজ্য/কেন্দ্রশাসিত অঞ্চলে 'লোসার উৎসব' উদযাপিত হয়েছে — লাদাখ।

৭৩। ভারতে 'বীর বল দিবস' কবে পালিত হয় — ২৬ ডিসেম্বর (মোগলদের মাধ্যমে হত্যা করা দশম শিখগুরু গুরু গোবিন্দ সিংয়ের ৪ পুত্রের স্মরণে এই দিনটি পালিত হয়)।

খেলাধূলা

৭৪। ২০২৩ সালে ওড়িশায় হতে চলা 'এফআইএইচ পুরুষদের হকি বিশ্বকাপ'এর অফিশিয়াল পার্টনার কোন কোম্পানি — টাটা স্টিল লিমিটেড।

৭৫। ২০২২ সালে কোন দেশ ফুটবল বিশ্বকাপ জিতল — আর্জেন্তিনা (পেনাল্টি শুট-আউটে ফ্রান্সকে ৪-২ ব্যবধানে হারিয়েছে তারা)।

৭৬। এবছর অন্ধদের জন্য টোয়েন্টি-২০ বিশ্বকাপ জিতল কোন দেশ — ভারত (বাংলাদেশকে ১২০ রানে হারিয়ে)।

৭৭। ভ্যালেন্সিয়ায় উদ্বোধনী এফআইএইচ নেশনস কাপ জিতল কোন দল — ভারতীয় মহিলা হকি দল (স্পেনকে ১-০ ব্যবধানে হারিয়ে)

৭৮। কে নয়াদিল্লিতে হকি বিশ্বকাপের ট্রফি উন্মোচন করেছেন — কেন্দ্রীয় যুব বিষয়ক ও ক্রীড়া মন্ত্রী অনুরাগ ঠাকুর।

৭৯। এবছর কোন দল নবম 'প্রো কবাডি লিগ' জিতল — জয়পুর পিঙ্ক প্যান্থার্স (পুনেরি পল্টনকে ৩৩-২৯ ব্যবধানে হারিয়ে)।

৮০। ২০২৩ সালের ফেব্রুয়ারিতে, কোন দেশ ফিফা ক্লাব বিশ্বকাপ আয়োজন করবে — মরক্কো।

৮১। কারা সম্প্রতি বিশ্বের প্রথম ক্রোনো ক্রীড়া লিগে পরিণত হল, যারা ডেকাকর্নের তকমা পেল — ইন্ডিয়ান প্রিমিয়র লিগ (২০২২ সালে এই প্রতিযোগিতার আর্থিক মূল্যায়ন ১০.৯ বিলিয়ন মার্কিন ডলারে পৌঁছে গেছে)।

৮২। সাম্প্রতিক ফিফা র‍্যাঙ্কিংয়ে ভারতের স্থান কত — ১০৬।

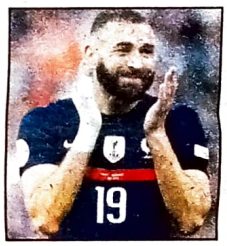

৮৩। আন্তর্জাতিক ফুটবল থেকে

অবসর নেওয়া করিম বেঞ্জেমা কোন দেশের ফুটবলার — ফ্রান্স।

৮৪। 'ইন্ডিয়ান প্রিমিয়র লিগ'এর সর্বকালের সবথেকে বেশি দামে বিক্রি হলেন ইংল্যান্ড ক্রিকেট দলের তারকা অলরাউন্ডার স্যাম কারান। তাঁকে কোন দল কিনেছে — পঞ্জাব কিংস (১৮ কোটি ৫০ লাখ টাকার রেকর্ড দামে কারানকে দলে নিল তারা)।

৮৫। ২০২২ সালে কে 'বিবিসি বর্ষসেরা ক্রীড়া ব্যক্তিত্ব'এর শিরোপা পেলেন — ইংল্যান্ডের মহিলা ফুটবলার বেথ মিড।

৮৬। ভারতের প্রথম 'বিশ্ব টেবল টেনিস' সিরিজ ইভেন্ট কোথায় হবে — গোয়া।

৮৭। ভারতীয় উপমহাদেশের জন্য, ২০২৪ সালের 'প্যারিস অলিম্পিক্স' ও ২০২৪ সালের 'শীতকালীন যুব অলিম্পিক্স' সম্প্রচারের একচেটিয়া স্বত্ব পেল কারা — ভায়াকম ১৮ (এটি মুকেশ আম্বানির সংস্থা 'রিলায়েন্স গোষ্ঠী'র একটি শাখা)।

৮৮। ২০২৩ সালে 'এশিয়ান রেসলিং চ্যাম্পিয়নশিপ' কোথায় হবে — নয়াদিল্লি।

সঙ্কলক : পলি দেওয়ান

Karmasangsthan

দক্ষিণ-পূর্ব রেলে ১,৭৮৫ অ্যাপ্রেন্টিস

১ পাতার পর

সংশ্লিষ্ট ট্রেডের সার্টিফিকেট কোর্স পাশ হলে সংশ্লিষ্ট ট্রেডের জন্য আবেদন করতে পারেন। ওপরের ওইসব ট্রেডে আই.টি.আই. কোর্স পাশ না হলে আবেদন করবেন না।

বয়স : বয়স হতে হবে ১-১-২০২৩'এর হিসাবে ১৫ থেকে ২৪ বছরের মধ্যে। তপশিলীরা ৫ বছর, ও.বি.সি.'রা ৩ বছর আর প্রাক্তন সমরকর্মীরা যথারীতি বয়সে ছাড় পাবেন। সব ট্রেডই ১ বছরের।

শরীরের মাপজোখ : শরীরের মাপজোখ হতে হবে লম্বায় অন্তত ১৩৭ সেমি আর ওজন অন্তত ২৫.৪ কেজি। বুকের ছাতি অন্তত ৩.৮ সেমি ফোলানোর ক্ষমতা থাকতে হবে। শরীরের মাপজোখের সমর্থনে কোনো মেডিক্যাল অফিসারের দেওয়া (Annexture-II) সার্টিফিকেট দরখাস্তের সঙ্গে দিতে হবে।

১৯৬১ সালের অ্যাপ্রেন্টিস আইন ও ১৯৬২ সালের অ্যাপ্রেন্টিস নিয়মানুযায়ী ট্রেনিং। তখন স্টাইপেন্ড পাবেন। হস্টেল নেই। ট্রেনিং শেষে চাকরি পাওয়ার সম্ভাবনা থাকলেও কোনো বাধ্যবাধকতা নেই। এই পদের বিজ্ঞপ্তি নং : SER/P-HQ/RRC/PERS/Act Apprentices/2022-23.

প্রার্থী বাছাই পদ্ধতি : মাধ্যমিকে পাওয়া নম্বর ও আই.টি.আই. কোর্স পাশের সার্টিফিকেট আর অন্যান্য প্রমাণপত্র দেখে মোট শূন্যপদের ১.২৫ গুণ প্রার্থীর নাম ট্রেড অনুযায়ী মেধা তালিকা প্রকাশ করা হবে। এরপর শারীরিক মাপজোখ পরীক্ষার জন্য ডাকা হবে। কোনো লিখিত পরীক্ষা বা, ইন্টারভিউ হবে না। উচ্চ শিক্ষাগত যোগ্যতা থাকলে বাড়তি কোনো সুযোগ পাবেন না।

দরখাস্ত করার পদ্ধতি : দরখাস্ত করবেন অনলাইনে, ২ ফেব্রুয়ারি পর্যন্ত। এই ওয়েবসাইটে : https://iroams.com/RRCSER/ এজন্য বৈধ একটি ই-মেল আই.ডি. থাকতে হবে। এজন্য পাশপোর্ট মাপের ফটো ও সিগনেচার জে.পি.ই.জি. ফর্ম্যাটে স্ক্যান করে নেবেন। প্রথমে ওপরের ওই ওয়েবসাইটে গিয়ে যাবতীয় তথ্য দিয়ে সাবমিট করলেই নাম রেজিস্ট্রেশন হয়ে যাবে। তারপর পরীক্ষা ফী বাবদ ১০০ টাকা ডেবিট কার্ড, ক্রেডিট কার্ড বা, নেট ব্যাঙ্কিংয়ে জমা দেবেন। তপশিলী, প্রতিবন্ধী ও মহিলাদের ফী লাগবে না। দরখাস্ত করার পর সিস্টেম জেনারেটেড অ্যাপ্লিকেশন ফর্ম প্রিন্ট করে নেবেন। আরো বিস্তারিত তথ্য পাবেন ওই ওয়েবসাইটে।

কোন ডিভিশনে ক'টি শূন্যপদ :

খড়গপুর ওয়ার্কশপে ৩৬০টি। এর মধ্যে ফিটার ১০০টি (জেনাঃ ৫১, ও.বি.সি. ২৭, তঃজাঃ ১৫, তঃউঃজাঃ ৭)। টার্নার ২২টি (জেনাঃ ১১, ও.বি.সি. ৬, তঃজাঃ ৩, তঃউঃজাঃ ২)। ইলেক্ট্রিশিয়ান ৮০টি (জেনাঃ ৪০, ও.বি.সি. ২২, তঃজাঃ ১২, তঃউঃজাঃ ৬)। ওয়েল্ডার (জি অ্যান্ড ই) ৭০টি (জেনাঃ ৩৫, ও.বি.সি. ১৯, তঃজাঃ ১০, তঃউঃজাঃ ৬)। মেকানিক ডিজেল ৩৩টি (জেনাঃ ১৭, ও.বি.সি. ৯, তঃজাঃ ৫, তঃউঃজাঃ ২)। মেশিনিস্ট ২৭টি (জেনাঃ ১৪, ও.বি.সি. ৭, তঃজাঃ ৪, তঃউঃজাঃ ২)। পেইন্টার (জি) ১৮টি (জেনাঃ ৯, ও.বি.সি. ৫, তঃজাঃ ৩, তঃউঃজাঃ ১)। রেফ্রিজারেটর অ্যান্ড এ.সি. মেকানিক ১০টি (জেনাঃ ৫, ও.বি.সি. ৩, তঃজাঃ ১, তঃউঃজাঃ ১)।

খড়গপুর ওয়ার্কশপের সিগন্যাল অ্যান্ড টেলকম বিভাগে ৮৭টি। এর মধ্যে ইলেক্ট্রিশিয়ান ৪৭টি (জেনাঃ ২৪, ও.বি.সি. ১৩, তঃজাঃ ৭, তঃউঃজাঃ ৩)। ইলেক্ট্রনিক্স অ্যান্ড মেকানিক ৩৬টি (জেনাঃ ১৮, ও.বি.সি. ১০, তঃজাঃ ৫, তঃউঃজাঃ ৩)। পেইন্টার (জি) ২টি (জেনাঃ ১, ও.বি.সি. ১)। কেবল জয়েন্টার/ক্রেন অপারেটর ২টি (জেনাঃ ১, ও.বি.সি. ১)।

খড়গপুর ওয়ার্কশপে ট্রাক মেশিন ওয়ার্কশপে ১২০টি। এর মধ্যে ফিটার ৫৪টি (জেনাঃ ২৭, ও.বি.সি. ১৫, তঃজাঃ ৮, তঃউঃজাঃ ৪)। ইলেক্ট্রনিক্স অ্যান্ড মেকানিক ৩০টি (জেনাঃ ১৫, ও.বি.সি. ৮, তঃজাঃ ৫, তঃউঃজাঃ ২)। মেকানিক ডিজেল ২৫টি (জেনাঃ ১২, ও.বি.সি. ৭, তঃজাঃ ৪, তঃউঃজাঃ ২)। ওয়েল্ডার (জি অ্যান্ড ই) ১১টি (জেনাঃ ৫, ও.বি.সি. ৩, তঃজাঃ ২, তঃউঃজাঃ ১)।

খড়গপুরের এস.এস.ই. (ওয়ার্ক্স) ইঞ্জিনিয়ারিং বিভাগে ২৮টি। এর মধ্যে কার্পেন্টার ১৪টি (জেনাঃ ৭, ও.বি.সি. ৪, তঃজাঃ ২, তঃউঃজাঃ ১)। পেইন্টার ১৪টি (জেনাঃ ৭, ও.বি.সি. ৪, তঃজাঃ ২, তঃউঃজাঃ ১)।

খড়গপুরের ক্যারেজ অ্যান্ড ওয়াগন ডিপো ১২১টি। এর মধ্যে ফিটার ৭০টি (জেনাঃ ৩৬, ও.বি.সি. ১৯, তঃজাঃ ১০, তঃউঃজাঃ ৫)। ওয়েল্ডার (জি অ্যান্ড ই) ৪০টি (জেনাঃ ২০, ও.বি.সি. ১১, তঃজাঃ ৬, তঃউঃজাঃ ৩)। কার্পেন্টার ৭টি (জেনাঃ ৩, ও.বি.সি. ২, তঃজাঃ ১, তঃউঃজাঃ ১)। পেইন্টার ২টি (জেনাঃ ১, ও.বি.সি. ১)। টার্নার ১টি (জেনাঃ)। মেশিনিস্ট ১টি (জেনাঃ)।

খড়গপুরের ডিজেল লোকো শেড ৫০টি। এর মধ্যে ফিটার ৫টি (জেনাঃ ৩, ও.বি.সি. ১, তঃজাঃ ১)। ইলেক্ট্রিশিয়ান ১৫টি (জেনাঃ ৮, ও.বি.সি. ৪, তঃজাঃ ২, তঃউঃজাঃ ১)। ওয়েল্ডার (জি অ্যান্ড ই) ৪টি (জেনাঃ ১, ও.বি.সি. ১, তঃজাঃ ১)। মেকানিক (ডিজেল) ২৩টি (জেনাঃ ১২, ও.বি.সি. ৬, তঃজাঃ ৩, তঃউঃজাঃ ২)। পেইন্টার (জি) ১টি (জেনাঃ)। কেবল জয়েন্টার / ক্রেন অপারেটর ১টি (জেনাঃ)। কার্পেন্টার ১টি (জেনাঃ)।

খড়গপুরের সিনিয়র ডি.ই.ই. (জি) বিভাগে ৯০টি। এর মধ্যে ইলেক্ট্রিশিয়ান ৩০টি (জেনাঃ ১৫, ও.বি.সি. ৮, তঃজাঃ ৫, তঃউঃজাঃ ২)। মেকানিক (ডিজেল) ৪টি (জেনাঃ ২, ও.বি.সি. ১, তঃজাঃ ১)।

টি.আর.ডি. ডিপো/ ইলেক্ট্রিক্যাল / খড়গপুর ৪০টি। এর মধ্যে ইলেক্ট্রিশিয়ান ২০টি (জেনাঃ ১০, ও.বি.সি. ৫, তঃজাঃ ৩, তঃউঃজাঃ ২)। ফিটার ২০টি (জেনাঃ ১০, ও.বি.সি. ৫, তঃজাঃ ৩, তঃউঃজাঃ ২)।

ই.এম.ইউ. শেড -ইলেক্ট্রিক্যাল / টি.পি.কে.আর. ৪০টি। এর মধ্যে ফিটার ১০টি (জেনাঃ ৫, ও.বি.সি. ৩, তঃজাঃ ১, তঃউঃজাঃ ১)। ইলেক্ট্রিশিয়ান ১০টি (জেনাঃ ৫, ও.বি.সি. ৩, তঃজাঃ ১, তঃউঃজাঃ ১)। ওয়েল্ডার (জি অ্যান্ড ই) ১০টি (জেনাঃ ৫, ও.বি.সি. ৩, তঃজাঃ ১, তঃউঃজাঃ ১)। মেশিনিস্ট ১০টি (জেনাঃ ৫, ও.বি.সি. ৩, তঃজাঃ ১, তঃউঃজাঃ ১)।

ইলেক্ট্রিক্যাল লোকো শেড / সাঁতরাগাছি ৩৬টি। এর মধ্যে ফিটার ১০টি (জেনাঃ ৫, ও.বি.সি. ৩, তঃজাঃ ১, তঃউঃজাঃ ১)। ইলেক্ট্রিশিয়ান ১০টি (জেনাঃ ৫, ও.বি.সি. ৩, তঃজাঃ ১, তঃউঃজাঃ ১)। ওয়েল্ডার (জি অ্যান্ড ই) ৮টি (জেনাঃ ৪, ও.বি.সি. ২, তঃজাঃ ১, তঃউঃজাঃ ১)। মেশিনিস্ট ৮টি (জেনাঃ ৪, ও.বি.সি. ২, তঃজাঃ ১, তঃউঃজাঃ ১)।

সিনিয়র ডি.ই.ই. (জি) / চক্রধরপুর ৯৩টি। এর মধ্যে ইলেক্ট্রিশিয়ান ৩৪টি (জেনাঃ ১৭, ও.বি.সি. ৯, তঃজাঃ ৫, তঃউঃজাঃ ৩)। মেকানিক (ডিজেল) ৪টি (জেনাঃ ২, ও.বি.সি. ১, তঃজাঃ ১)। ওয়্যারম্যান ২০টি (জেনাঃ ১০, ও.বি.সি. ৫, তঃজাঃ ৩, তঃউঃজাঃ ২)। ওয়াইন্ডার (আর্মেচার) ১০টি (জেনাঃ ৫, ও.বি.সি. ৩, তঃজাঃ ১, তঃউঃজাঃ ১)। রেফ্রিজারেশন অ্যান্ড এ.সি. মেকানিক ১৫টি (জেনাঃ ৮, ও.বি.সি. ৪, তঃজাঃ ২, তঃউঃজাঃ ১)। লাইনম্যান ১০টি (জেনাঃ ৫, ও.বি.সি. ৩, তঃজাঃ ১, তঃউঃজাঃ ১)।

ইলেক্ট্রিক ট্রাকশন ডিপো / চক্রধরপুর ৩০টি। এর মধ্যে ইলেক্ট্রিশিয়ান ২০টি (জেনাঃ ১০, ও.বি.সি. ৫, তঃজাঃ ৩, তঃউঃজাঃ ২)। ফিটার ১০টি (জেনাঃ ৫, ও.বি.সি. ৩, তঃজাঃ ১, তঃউঃজাঃ ১)।

ক্যারেজ অ্যান্ড ওয়াগন ডিপো / চক্রধরপুর ৬৫টি। এর মধ্যে ফিটার ৪০টি (জেনাঃ ২০, ও.বি.সি. ১১, তঃজাঃ ৬, তঃউঃজাঃ ৩)। ওয়েল্ডার (জি অ্যান্ড ই) ২০টি (জেনাঃ ১০, ও.বি.সি. ৫, তঃজাঃ ৩, তঃউঃজাঃ ২)। কার্পেন্টার ১টি (জেনাঃ)। মেশিনিস্ট ১টি (জেনাঃ)। পেইন্টার ১টি (জেনাঃ), টার্নার ১টি (জেনাঃ)। ট্রিমার ১টি (জেনাঃ)।

ইলেক্ট্রিক লোকো শেড / টাটা ৭২টি। এর মধ্যে ফিটার ২৫টি (জেনাঃ ১৩, ও.বি.সি. ৬, তঃজাঃ ৪, তঃউঃজাঃ ২)। ইলেক্ট্রিশিয়ান ২২টি (জেনাঃ ১১, ও.বি.সি. ৬, তঃজাঃ ৩, তঃউঃজাঃ ২)। ওয়েল্ডার (জি অ্যান্ড ই) ১৫টি (জেনাঃ ৮, ও.বি.সি. ৪, তঃজাঃ ২, তঃউঃজাঃ ১)। মেশিনিস্ট ১০টি (জেনাঃ ৫, ও.বি.সি. ৩, তঃজাঃ ১, তঃউঃজাঃ ১)।

ইঞ্জিনিয়ারিং ওয়ার্কশপ / সিনি ১০০টি। এর মধ্যে ফিটার ৩০টি (জেনাঃ ১৫, ও.বি.সি. ৮, তঃজাঃ ৫, তঃউঃজাঃ ২)। টার্নার ৫টি (জেনাঃ ২, ও.বি.সি. ১, তঃজাঃ ১, তঃউঃজাঃ ১)। ইলেক্ট্রিশিয়ান ২০টি (জেনাঃ ১০, ও.বি.সি. ৫, তঃজাঃ ৩, তঃউঃজাঃ ২)। ওয়েল্ডার (জি অ্যান্ড ই) ৩০টি (জেনাঃ ১৫, ও.বি.সি. ৮, তঃজাঃ ৫, তঃউঃজাঃ ২)। মেশিনিস্ট ৫টি (জেনাঃ ৩, ও.বি.সি. ১, তঃজাঃ ১)। এম.এম.টি.এম. মেকানিক মেশিন টুল মেন্টেন্যান্স ৫টি (জেনাঃ ৩, ও.বি.সি. ১, তঃজাঃ ১)। ফোর্জার অ্যান্ড হীট ট্রিটার ৫টি (জেনাঃ ৩, ও.বি.সি. ১, তঃজাঃ ১)।

ট্রাক মেশিন ওয়ার্কশপ/ সিনি ৭টি। এর মধ্যে ফিটার ৫টি (জেনাঃ ৩, ও.বি.সি. ১, তঃজাঃ ১)। ইলেক্ট্রিশিয়ান ২টি (জেনাঃ ১, ও.বি.সি. ১)।

কল্যাণীর ডাঃ কে. আর. অধিকারী কলেজের ২১তম প্রতিষ্ঠা দিবস উদযাপন

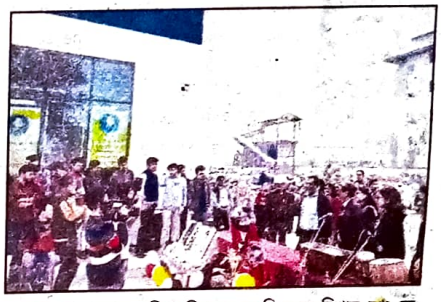

বিশেষ প্রতিনিধি : ১লা জানুয়ারি ২০২৩ কল্যাণীর ডাঃ কে. আর. অধিকারী কলেজ অফ অপটোমেট্রি এন্ড প্যারামেডিকেল টেকনোলজির ২১তম প্রতিষ্ঠা দিবস ও ডাঃ কে. আর. অধিকারীর ১০৫তম জন্মদিন পালন করা হয় কল্যাণীর ওয়েবেল আই.টি. পার্কের ফেজ-২-তে কলেজের নিজস্ব ক্যাম্পাসে। বিশিষ্ট ব্যক্তিদের মধ্যে উপস্থিত ছিলেন কল্যাণী বিশ্ববিদ্যালয়ের পরীক্ষা নিয়ামক ডঃ বিমলেন্দু বিশ্বাস, ডাঃ কে. আর. অধিকারী কলেজের প্রতিষ্ঠাতা আর অধ্যক্ষ প্রফেসর ডাঃ তপন কুমার অধিকারী, কল্যাণী বিশ্ববিদ্যালয়ের প্রাক্তন উপাচার্য প্রফেসর ডঃ আলোক কুমার ব্যানার্জী, কল্যাণী পান্নালাল ইন্সটিটিউশনের প্রধান শিক্ষক রমেন ভাওয়াল, বালক ব্রহ্মচারী ট্রাস্টের সভাপতি কাজল রায় ও বিশিষ্ট চিকিৎসকবৃন্দ। সমস্ত অনুষ্ঠানটি পরিচালনা করেন কলেজ পরিচালন কমিটির সদস্যা শ্রীমতী শুক্লা অধিকারী।

এস.এস.ই. (ওয়ার্ক্স) / ইঞ্জি. / চক্রধরপুর ২৬টি। এর মধ্যে কার্পেন্টার ১৩টি (জেনাঃ ৬, ও.বি.সি. ৪, তঃজাঃ ২, তঃউঃজাঃ ১)। পেইন্টার ১৩টি (জেনাঃ ৬, ও.বি.সি. ৪, তঃজাঃ ২, তঃউঃজাঃ ১)।

ইলেক্ট্রিক লোকো শেড / বোন্দামুন্ডা ৫০টি। এর মধ্যে ফিটার ১৫টি (জেনাঃ ৮, ও.বি.সি. ৪, তঃজাঃ ২, তঃউঃজাঃ ১)। ইলেক্ট্রিশিয়ান ১৫টি (জেনাঃ ৮, ও.বি.সি. ৪, তঃজাঃ ২, তঃউঃজাঃ ১)। ওয়েল্ডার (জি অ্যান্ড ই) ১০টি (জেনাঃ ৫, ও.বি.সি. ৩, তঃজাঃ ১, তঃউঃজাঃ ১)। মেশিনিস্ট ১০টি (জেনাঃ ৫, ও.বি.সি. ৩, তঃজাঃ ১, তঃউঃজাঃ ১)।

ডিজেল লোকো শেড / বোন্দামুন্ডা ৫২টি। এর মধ্যে ফিটার ৩২টি (জেনাঃ ১৬, ও.বি.সি. ৯, তঃজাঃ ৫, তঃউঃজাঃ ২)। ইলেক্ট্রিশিয়ান ১৬টি (জেনাঃ ৯, ও.বি.সি. ৪, তঃজাঃ ২, তঃউঃজাঃ ১)। ওয়েল্ডার (জি অ্যান্ড ই) ১টি (জেনাঃ)। মেকানিক (ডিজেল) ১টি (জেনাঃ)। পেইন্টার (জি) ১টি (জেনাঃ)। কার্পেন্টার ১টি (জেনা)।

সিনিয়র ডি.ই.ই. (জি) /আদ্রা ৩০টি। এর মধ্যে ইলেক্ট্রিশিয়ান ১২টি (জেনাঃ ৬, ও.বি.সি. ৩, তঃজাঃ ২, তঃউঃজাঃ ১)। মেকানিক (ডিজেল) ২টি (জেনাঃ ১, ও.বি.সি. ১)। ওয়্যারম্যান ৪টি (জেনাঃ ২, ও.বি.সি. ১, তঃজাঃ ১)। ওয়াইন্ডার (আর্মেচার) ৪টি (জেনাঃ ২, ও.বি.সি. ১, তঃজাঃ ১)। রেফ্রিজারেটর অ্যান্ড এ.সি. মেকানিক ৫টি (জেনাঃ ৩, ও.বি.সি. ১, তঃজাঃ ১)। লাইনম্যান ৩টি (জেনাঃ ২, ও.বি.সি. ১)।

ক্যারেজ অ্যান্ড ওয়াগন ডিপো/ আদ্রা ৬৫। এর মধ্যে ফিটার ৪০টি (জেনাঃ ২০, ও.বি.সি. ১১, তঃজাঃ ৬, তঃউঃজাঃ ৩)। ওয়েল্ডার (জি অ্যান্ড ই) ২০টি (জেনাঃ ১০, ও.বি.সি. ৫, তঃজাঃ ৩, তঃউঃজাঃ ২)। পেইন্টার ২টি (জেনাঃ ১, ও.বি.সি. ১)। কার্পেন্টার ২টি (জেনাঃ ১, ও.বি.সি. ১)। মেশিনিস্ট ১টি (জেনাঃ)।

ডিজেল লোকো শেড / বি.কে.এস.সি. ৩৩টি। এর মধ্যে ফিটার ৫টি (জেনাঃ ৩, ও.বি.সি. ১, তঃজাঃ ১)। ইলেক্ট্রিশিয়ান ৬টি (জেনাঃ ৩, ও.বি.সি. ২, তঃজাঃ ১)। ওয়েল্ডার (জি অ্যান্ড ই) ১০টি (জেনাঃ ৫, ও.বি.সি. ৩, তঃজাঃ ১, তঃউঃজাঃ ১)। মেকানিক (ডিজেল) ১২টি (জেনাঃ ৬, ও.বি.সি. ৩, তঃজাঃ ২, তঃউঃজাঃ ১)।

টি. আর. ডি. ডিপো / ইলেক্ট্রিক্যাল / আদ্রা ৩০টি। এর মধ্যে ইলেক্ট্রিশিয়ান ২০টি (জেনাঃ ১০, ও.বি.সি. ৫, তঃজাঃ ৩, তঃউঃজাঃ ২)। ফিটার ১০টি (জেনাঃ ৫, ও.বি.সি. ৩, তঃজাঃ ১, তঃউঃজাঃ ১)।

ইলেক্ট্রিক লোকো শেড / বি. কে. এস.সি. ৩১টি। এর মধ্যে ফিটার ১০টি (জেনাঃ ৫, ও.বি.সি. ৩, তঃজাঃ ১, তঃউঃজাঃ ১)। ইলেক্ট্রিশিয়ান ৯টি (জেনাঃ ৪, ও.বি.সি. ৩, তঃজাঃ ১, তঃউঃজাঃ ১)। ওয়েল্ডার (জি অ্যান্ড ই) ৮টি (জেনাঃ ৪, ও.বি.সি. ২, তঃজাঃ ১, তঃউঃজাঃ ১)। মেশিনিস্ট ৪টি (জেনাঃ ২, ও.বি.সি. ১, তঃজাঃ ১)।

ইলেক্ট্রিক লোকো শেড / আর.ও.ইউ. ২৫টি। এর মধ্যে ফিটার ৫টি (জেনাঃ ৩, ও.বি.সি. ১, তঃজাঃ ১)। টার্নার ৬টি (জেনাঃ ৩, ও.বি.সি. ২, তঃজাঃ ১)। ইলেক্ট্রিশিয়ান ২টি (জেনাঃ ১, ও.বি.সি. ১)। ওয়েল্ডার (জি অ্যান্ড ই) ৫টি (জেনাঃ ৩, ও.বি.সি. ১, তঃজাঃ ১)। এম.এম.টি.এম. ৫টি (জেনাঃ ৩, ও.বি.সি. ১, তঃজাঃ ১)। পেইন্টার (জি) ২টি (জেনাঃ ১, ও.বি.সি. ১)।

এস.এস.ই. (ওয়ার্ক্স) / ইঞ্জি. / আদ্রা ২৪টি। এর মধ্যে কার্পেন্টার ১২টি (জেনাঃ ৬, ও.বি.সি. ৩, তঃজাঃ ২, তঃউঃজাঃ ১)। পেইন্টার ১২টি (জেনাঃ ৬, ও.বি.সি.৩, তঃজাঃ ২, তঃউঃজাঃ ১)।

ক্যারেজ অ্যান্ড ওয়াগন ডিপো / রাঁচী ৩০টি। এর মধ্যে ফিটার ২০টি (জেনাঃ ১০, ও.বি.সি. ৫, তঃজাঃ ৩, তঃউঃজাঃ ২)। ওয়েল্ডার (জি অ্যান্ড ই) ১০টি (জেনাঃ ৫, ও.বি.সি. ৩, তঃজাঃ ১, তঃউঃজাঃ ১)।

সিনিয়র ডি.ই.ই. (জি) / রাঁচী ৩০টি। এর মধ্যে ইলেক্ট্রিশিয়ান ১০টি (জেনাঃ ৫, ও.বি.সি. ৩, তঃজাঃ ১, তঃউঃজাঃ ১)। মেকানিক (ডিজেল) ১টি (জেনাঃ)। ওয়্যারম্যান ৬টি (জেনাঃ ৩, ও.বি.সি. ২, তঃজাঃ ১)। ওয়াইন্ডার (আর্মেচার) ৬টি (জেনাঃ ৩, ও.বি.সি. ২, তঃজাঃ ১)। রেফ্রিজারেটর অ্যান্ড এ.সি. মেকানিক ৫টি (জেনাঃ ৩, ও.বি.সি. ১, তঃজাঃ ১)। লাইনম্যান ২টি (জেনাঃ ১, ও.বি.সি. ১)।

টি.আর.ডি. ডিপো / ইলেক্ট্রিক্যাল / রাঁচী ১০টি। এর মধ্যে ইলেক্ট্রিশিয়ান ৫টি (জেনাঃ ৩, ও.বি.সি. ১, তঃজাঃ ১)। ফিটার ৫টি (জেনাঃ ৩, ও.বি.সি. ১, তঃজাঃ ১)।

এস.এস.ই. (ওয়ার্ক্স) / ইঞ্জি. / রাঁচী ১০টি। এর মধ্যে কার্পেন্টার ৫টি (জেনাঃ ৩, ও.বি.সি. ১, তঃজাঃ ১)। পেইন্টার ৫টি (জেনাঃ ৩, ও.বি.সি. ১, তঃজাঃ১)।

Karmasangsthan

চাকরির পরীক্ষার গাইড

অ্যারিথমেটিক

1. 13 men take 14 days to complete a work whereas 13 children take 21 days to complete the same work. How many days will 10 men and 6 children take to complete the same work?

(A) 3 (B) 6 (C) 13 (D) 2

2. Ramesh spends 40% of his salary on food items, 50% of the remaining amount of transport, 30% of the remaining on clothes and saves the balance. If he saves Rs. 630 every month, what is his salary per annum?

(A) Rs. 3000 (B) Rs. 3500 (C) Rs. 4000 (D) None of these

3. The ratio between the length and breadth of a rectangular field is 4 : 3. If the area of the field is 2028 sq. metres, what is the length of that field.

(A) 26 (B) 13 (C) 52 (D) 39

4. A chair costs Rs. 214 and a table costs Rs. 937. What will be the approximate cost (in Rs) of 6 dozens of chairs and 4 dozens of tables?

(A) Rs. 80, 000 (B) Rs. 60, 000 (C) Rs. 48,000 (D) Rs. 72, 000

5. The simple interest accrued of a sum of money at the end of 5 years is half its principal. What is the rate of interest per annum?

(A) 8 (B) 10 (C) 15 (D) Data inadequate

6. A, B and C together earn Rs. 300 per day, while A and C together earn Rs. 188 and B and C together earn Rs. 152. The daily earning of C is

(A) Rs. 150 (B) Rs. 112 (C) Rs. 68 (D) Rs. 40

7. A man takes 6 hours 15 minutes to walk a certain distance and riding back. He could walk both ways in 7 hours and 45 minutes. How long could it take him to ride both ways?

(A) 4 hours 45 minutes (B) 5 hours 45 minutes (C) 6 hours 30 minutes (D) 4 hours 30 minutes

8. The population of a city increases at the rate of 3.5% p.a. but there is an additional annual increase of 1.5% p.a. in the population to margin. The % increase in the population after 2 years is

(A) 9.75 (B) 10 (C) 10.25 (D) 11

9. 15 men take 21 days of 8 hours each to do a piece of work. How many days of 6 hours each would 21 women take, if 3 women do as much work as 2 men?

(A) 20 (B) 25 (C) 30 (D) 35

10. The ratio of the no. of boys and girls in a school is 3 : 2. 40% of the boys and 50% of the girls have passed the examination. The percentage of total students who could not pass is

(A) 54 (B) 46 (C) 60 (D) 56

11. The difference between the compound interest payable half-yearly and the simple interest on a certain sum lent out at 20% p.a. for one year is Rs. 35. What is the sum?

(A) Rs. 2500 (B) Rs. 3000 (C) Rs. 3500 (D) Rs. 4000

12. A husband is 6 years older than his wife. 20 years ago, the husband was 15 times older than his son but now, the wife is twice as old as the son. What is the present age of the husband?

(A) 40 (B) 44 (C) 50 (D) 54

13. A man takes 5 hours to walk to a certain place and return by car. He would have, however, gained 3 hours if he had gone both ways by car. How long would he have taken to walk both ways?

(A) 10 hrs. (B) 7 hrs. (C) 8 hrs. (D) 6 hrs.

14. A cricketer has an average score of 49 runs in 24 innings. How many runs must he score in the 25th innings to make his average 50?

(A) 94 (B) 84 (C) 74 (D) 76

15. A cistern is normally filled in 8 hrs. But takes two hours longer to fill because of a leak in its bottom. If the cistern is full, the leak will empty it in :

(A) 16 hrs. (B) 20 hrs. (C) 40 hrs. (D) 30 hrs.

16. A cube of lead with edges measuring 6 cm. each is melted and formed into 27 equal cubes. What will be the length of the edges of the new-cubes?

(A) 1.5cm (B) .5 cm
(C) 2 cm (D) 1 cm

17. Given that $36^2 - 34^2 = 10d$, what will be the value of 'd'?

(A) 27 (B) 14 (C) 7 (D) 28

18. If A, B and C earn Rs. 150 per day while A and C earn Rs. 94 per day and B and C earn Rs. 76 per day, then C's earning per day is:

(A) Rs.40 (B) Rs.20 (C) Rs.90 (D) Rs.36

19. A glass half full of milk weighs 600 gms. When empty it weights is 200 grams. What will it weight when four-fifths of It is full of milk?

(A) 1 litre (B) 840 grams (C) 640 grams (D) 700 grams.

20. After spending $\frac{1}{2}$ of his salary for household expenses, $\frac{1}{4}$ for rent and $\frac{1}{5}$ for travel expenses, a man deposits the rest in a bank. If his monthly deposits in the bank amount to Rs. 50, what is his monthly salary?

(A) Rs.800 (B) Rs.900 (C) Rs.500 (D) Rs.1000

21. $\frac{5}{6}$ th of a cask, originally full of spirit evaporated and then 5 litres were drawn off. The cask was still $\frac{2}{3}$ rd full. The cask originally held

(A) 25 litres (B) 30 litres (C) 35 litres (D) 25 litres

22. X is twice as fast as Y and Y is as thrice as fast as Z. Z covers a journey in 72 minutes. X will cover the same journey in:

(A) 18 min. (B) 12 min. (C) 24 min (D) 36 min

23. A and B's salaries together amount to Rs. 2000. A spends 95% of his salary and B 85% of his. If now difference between their savings is Rs. 20, what is the difference of A and B's salaries?

(A) Rs. 1000 (B) Rs. 1200 (C) Rs. 1500 (D) Can't be determined

24. Of 4000 inhabitants of a village, 50 percent are males of whom 25% are literate. In all of the inhabitants 20% are literate. What percent of the females of the village are literate?

(A) 15 (B) 12 (C) 18 (D) 13

25. 8 men complete a work in 18 days. Four days after they started the work, 4 more men joined them. How many days will they take to complete the remaining work?

(A) 12 days (B) 8 days (C) 6 days (D) 16 days

26. The selling price of an article is Rs. 56. If it cost price is numerically equal to its profit percent, then its cost price is

(A) Rs. 40 (B) Rs. 35 (C) Rs. 38 (D) Rs. 42

সেকেন্ডে উত্তরের কৌশল

1.(C) 13 জন পুরুষ যে কাজ করে 14 দিনে, 13 জন শিশু সেই কাজটি করে 21 দিনে। সুতরাং 2 জন পুরুষ 3 শিশুর সমান কাজ করে। তাহলে 10 জন পুরুষ 15 জন শিশুর সমান কাজ করে। সুতরাং 10 জন পুরুষ + 6 জন শিশু = (15+6) = 21 জন শিশু। 13 জন শিশু কাজটি 21 দিনে করলে, 21 জন শিশু কাজটি করবে 13 দিনে। **2.(D)** খাদ্যদ্রব্যের জন্য খরচ 40%, বাড়ভাড়ার জন্য খরচ (100–40)-এর 50% বা, 30% ও পোশাকের জন্য খরচ (100–40–30)-এর 30% বা, 9%. মোট খরচ (40+30+9)% বা, 79%. সঞ্চয় (100–79) % বা, 21%. প্রশ্নানুসারে 21% = 630 টাকা। 100% = [(630×100)÷21] টাকা বা, 3000 টাকা। সুতরাং রমেশের সারা বছরের বেতন (3000×12) টাকা বা, 36,000 টাকা। **3.(C)** আয়তক্ষেত্রটির দৈর্ঘ্য ও প্রস্থের অনুপাত 4 : 3 ধরা যাক, দৈর্ঘ্য ও প্রস্থ যথাক্রমে 4x ও 3x. প্রশ্নানুসারে, $4x \times 3x = 2028$ বা, $12x^2 = 2028$ বা $x^2 = 169$ বা, $x = \sqrt{169}$ বা, 13 মিটার। সুতরাং আয়তক্ষেত্রটির দৈর্ঘ্য (4×13) মিটার বা, 52 মিটার। **4(B).** প্রতিটি চেয়ারের দাম 214 টাকা ও প্রতিটি টেবিলের দাম 937 টাকা। দামগুলিকে round figure-এ নিতে পারলে তাড়াতাড়ি গুণ করা ও যোগ করা যাবে। তাই প্রতিটি চেয়ারের দাম 14 টাকা কম করে 200 টাকা ও প্রতিটি টেবিলের দাম 13 টাকা বাড়িয়ে 950 টাকা ধরা যাক। 200 টাকা দরে 6 ডজন বা 72টি চেয়ারের দাম (72 × 200) বা, 14400 টাকা ও 950 টাকা দরে 4 ডজন বা, 48টি টেবিলের দাম (950 ×48) বা, 45600 টাকা। সুতরাং সমস্ত চেয়ার ও টেবিলের Approximate দাম (14400+45600) টাকা বা, 60,000 টাকা। **5(B).** ধরা যাক, আসল 100 টাকা। 5 বছরের সুদ আসলের অর্ধেক বা, 50 টাকা। সুতরাং সুদের হার শতকরা 10 টাকা। **6(D).** এখানে A + B + C = 300, A + C = 188 ও B + C = 152. তাহলে (A+B+C) – (A+C) = 300 – 188 বা, B = 112. আবার, B + C = 152 তাহলে C = 152 – 112 = 40. তাহলে C আয় করে 40 টাকা। **7(A).** ১ বার হেঁটে ও ১ বার ঘোড়ায় চড়ে যেতে -আসতে সময় লাগে ৬ ঘন্টা ১৫ মিনিট। তাহলে ২ বার হেঁটে ও ২ বার ঘোড়ায় চড়ে ওই পথ পেরোতে সময় লাগে ১২ ঘন্টা ৩০ মিনিট। ২ বার ঘোড়ায় চড়ে যাতায়াতে সময় লাগবে তাহলে ১২ ঘন্টা ৩০ মিনিট – ৭ ঘন্টা ৪৫ মিনিট = ৪ ঘন্টা ৪৫ মিনিট। **8(C).** বর্তমান বছর জনসংখ্যার মোট শতকরা বৃদ্ধির হার 3.5 + 1.5 = 5%. 2 বছর চক্রবৃদ্ধির হারে জনসংখ্যা বৃদ্ধি হবে $2 \times 5 + (5\% \text{ of } 5) = 10 + 0.25 = 10.25\%$. **9(C).** 3 জন মহিলা 2 জন পুরুষের সমান কাজ করলে 21 জন মহিলা 14 জন পুরুষের কাজ করবে। তাহলে মহিলাদের সময় লাগবে $\frac{15 \times 21 \times 8}{14 \times 6} = 30$ দিন। **10(D).** সমস্ত মোট ছাত্র-ছাত্রীর শতকরা হার $\{(3\times40\%) + 2\times50\%\} \div (3+2)\} \times 100 = \{(1.2+1) \div 5\} \times 100 = 44\%$. **11(C).** একই বছরে চক্রবৃদ্ধি সুদ ও সরল সুদের মধ্যে পার্থক্য হল : আসল $\left(\frac{r}{100}\right)^2$ তাহলে আসল পার্থক্য $\left(\frac{20}{100}\right)^2 = 35\left(\frac{100}{10}\right)^2 = 3500$. বছরে সুদের হার 20% হলে, 6 মাসে সুদের হার হবে 10%. **12(C).** স্ত্রীর বয়স হল স্বামীর বয়স – 6 বছর। আবার স্বামীর বয়স হল ছেলের বয়সের দ্বিগুণ। তাহলে স্বামীর বয়স x, স্ত্রীর বয়স y ও ছেলের বয়স z হলে, $x = y+6$ ও $y = 2z$. আর $x - 20 = 15(z-20)$. তাহলে $(2z+6) - 20 = 15(z-20)$ বা, $15z - 2z = 300 - 14$ বা, $13z = 286$ বা, $z = 22$. আবার $x = 2z + 6$ বলে $x = 44 + 6 = 50$ বছর। **13(C).** কোনটি গাড়িতে চড়েই যাতায়াত করলে 3 ঘন্টা বাঁচত অর্থাৎ হেঁটে যেতে সময় লাগে 5–3 = 2 ঘন্টা। তাহলে গাড়িতে যেতে বা আসতে লাগত 1 ঘন্টা। হেঁটে যেতে বা আসতে লাগবে 5 – 1 = 4 ঘন্টা আর যাতায়াতে হেঁটে করতে লাগবে 4 × 2 = 8 ঘন্টা। **14(C).** 24 ইনিংসে মোট রান সংখ্যা 24 × 49 = 1176. তাহলে যত রান 25 ইনিংসে 50 করতে হবে, আর রান বাড়াতে হবে 25×50 – 1176 = 74 রান। **15(C).** 10 ঘণ্টায় 2 ঘণ্টা বেশি লাগে (ফুটো থাকার জন্য)। 8 ঘণ্টায় খালি করে $\frac{2}{10}$ বা, $\frac{1}{5}$ অংশ। তাহলে টাঙ্কিটি পুরো সময় লাগবে 8 × 5 = 40 ঘণ্টা। **16(C).** ঘনকটির ঘনফল হবে 6 × 6 × 6 = 216 ঘন সেন্টিমিটার। একে 27টি ভাগে ভাগ করলে একেকটি ভাগের ঘনফল হবে 216 ÷ 27 = 8 সেন্টিমিটার। এই একেকটি টুকরো বাস হবে 8-এর ঘনমূল বা, 2 সেন্টিমিটার। **17(B).** (36 + 34) × 2 = 10d বা, 140 ÷ 10 = 14. **18(B).** (A+B+C) – (A+C) = 150 – 94 বা, B = 56 আবার, প্রশ্নে আছে B+C = 76 বা, C = 76 – B = 76 – 56 = 20. **19(B).** গ্লাসের অর্ধেক দুধের ওজন 600–200 = 400 গ্রাম। $\frac{4}{5}$ অংশ দুধের ওজন হবে $800 \times \frac{4}{5} = 640$ গ্রাম। তাহলে গ্লাস-সহ $\frac{4}{5}$ অংশ দুধের ওজন হবে 640+200= 840 গ্রাম। **20(D).** $1 - \frac{1}{2} - \frac{1}{4} - \frac{1}{5} = 1 - \frac{19}{20} = \frac{1}{20}$. এবার প্রশ্নানুসারে, $\frac{1}{20} = 50$ হলে মোট মাইনে হবে 1,000 টাকা। **21(A).** $\frac{5}{6} - \frac{2}{3} = \frac{1}{6}$. এই $\frac{1}{6} = 5$ লিটার। তাহলে পুরো কেতাতে ধরবে 30 লিটার আর $\frac{5}{6}$ অংশ হবে 25 লিটার। **22(B).** Z 72 মিনিটে যেতে, Y যাবে 72÷ 3 = 24 মিনিটে আর X যাবে 24 ÷ 2 = 12 মিনিটে। **23(D).** এখানে A বা, B দু'জনের কারো মাইনে বা, খরচ কিছু সংখ্যার সংখ্যা (অঙ্ক) দেওয়া নাই। তাই উত্তর বের করা যাবে না। **24(A).** গ্রামের 4000 বাসিন্দার মধ্যে অর্ধেক পুরুষ ও বাকি 25% সাক্ষর। সুতরাং 2000 জনের $\frac{1}{4}$ অংশ 500 জন সাক্ষর। আবার মোট বাসিন্দার 20% বা, 800 জন সাক্ষর। তাহলে মহিলা সাক্ষর হল 800 – 500 জন বা, 300 জন। মোট মহিলা হল অর্ধেক, অর্থাৎ 2000 জন। এই 2000 জনের কত শতাংশ হল 300 জন? নির্ণেয় 15%. **25(B).** 8 জন লোক 18 দিনে পুরো কাজটি করবে, 4 দিন করলে $\frac{1}{4}$ অংশ বাকি থাকবে। তাহলে $\frac{3}{4}$ অংশ। এই $\frac{3}{4}$ অংশ (8+4) = 12 দিনে করবে। $\{(16\times8) \div 12\} \times (3+4) = 8$ দিনে। **26(A).** এখানে উত্তরগুলি থেকে সঠিক উত্তর বের করতে হবে। ক্রয়মূল্য 40 টাকা হলে লাভ হবে 40 × 40% অর্থাৎ, 16 টাকা। তাহলে বিক্রয়মূল্য হবে 40+16 = 56 টাকা।

Karmasangsthan

চাকরির পরীক্ষার গাইড

জেনারেল ইন্টেলিজেন্স

1. If "+" means "×", "−" means "÷", "×" means "−" and "÷" means "+"; then 5 + 8 − 4 × 2 ÷ 9 = ?

(A) 15 (B) 13 (C) 17 (D) 11

2. In a certain code language (a) 'dom pul ta' means 'bring hot food', (b) 'pul tir sop' means 'food is good', (c) 'tak da sop' means 'good bright boy', which of the following does mean 'hot' in that language?

(A) b (B) c (C) a (D) None of these

3. Among five friends, A is heavier than B; C is lighter than D; B is lighter than D but heavier than E. Who among them is the heaviest?

(A) B (B) A (C) C (D) None of these

4. How many such 7's are there in the following number sequence which are immediately followed by 4 but not immediately preceded by 8?

5478974387574874127457 94.

(A) Two (B) Three (C) Four (D) Five

5. If it is possible to make a meaningful word with the fourth, the eighth and the tenth letters of the word COUNTERACT, which of the following will be the last letter of that word? If more than one such word can be made, give 'M' as the answer.

(A) A (B) N (C) T (D) x

6. If the following alphabet is arranged in reverse order, which letter will be the eight letter to the left of the seventh letter counting from the right end?

A B C D E F G H I J K L M
N O P Q R S T U V W X Y Z

(A) P (B) O (C) N (D) Q

7. If 'light' is called 'dark', dark is called 'green', green is called 'blue', 'blue' is called 'red', 'red' is called 'white' and 'white' is called 'yellow', what is the colour of blood?

(A) red (B) dark (C) white (D) yellow

8. In a certain code COURAGE is written as UOCREGA. How is JOURNAL written in that code?

(A) UOJRLAN (B) OUURANIL (C) OJURANIL (D) UOJLANR

9. Which of the following will come in place of the question mark (?) in the following latterseries?

BXF, DVI, FTL, HRO, ?

(A) JPL (B) KPL (C) JOL (D) JPR

10. Starting from a point Raju walked 12 metres towards North. He turned right and walked 10 metres & again turned right and walked 5 metres. How far is he now and in which direction from the starting point?

(A) 27 metres towards East (B) 5 metres towards East (C) 10 metres towards West (D) 15 metres towards East

11. If the third day of a month is Monday, which of the following will be the fifth day from 21st of that month?

(A) Tuesday (B) Monday (C) Wednesday (D) Thursday

12. In a certain code language '1 2 3' means 'hot filter coffee', '3 5 6' means 'very hot day' and 5 8 9' means 'day and night'. Which digit in that language means 'very'?

(A) 8 (B) 6 (C) 9 (D) 5

13. If the positions of the first and sixth letters of the word BENEFICIAL are interchanged, similarly the positions of the second and seventh are interchanged and so on. Which letter will be third from the right end after rearrangement?

(A) E (B) N (C) C (D) F

14. Four of the following fives are alike in a certain way and so form a group. Which is the one that does not belong to that group?

(A) DHG (B) CGF (C) HLK (D) JNR

15. If the code number of CLEAN is 40, then what is the code number of BIRTH?

(A) 65 (B) 47 (C) 57 (D) 62

16. Which number can be placed at the sign of interrogation?

234 (364) 532
153 (571) 802
342 (904) ?

(A) 732 (B) 523 (C) 345 (D) 635

17. Which one of the following four answers is different from the other three?

(A) 13-20 (B) 7-8 (C) 11-16 (D) 19-31

18. Statements: Some birds are cats. None of the cats are dogs.

Conclusion: I. Some birds are dogs.
II. None of the dogs are birds.
III. None of the dogs are cats.
IV. Some of the cats are birds.

According to the statement and conclusions, which one of the following answers is correct.

(A) Only I and II (B) Only I and III (C) Only III (D) Only III and IV

19. Kalpana travels 15 metres towards west and then turns right and goes 15 metres. After that she turns left and goes 10 metres and at last turns towards south her starting point?

(A) 15 metres (B) 30 metres (C) 25 metres (D) 55 metres.

Directions (Qs.20&21) : *Select the one which is different from the other three.*

20. 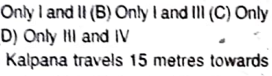

(A) (B) (C) (D)

21. 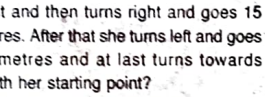

(A) (B) (C) (D)

22. Which one of the following four answers can complete the number series?

6, 4, 10, 5, 16, 6, 26, 7, ?, 8.

(A) 36 (B) 27 (C) 42 (D) 45

Directions (Qs. 23&24): *Read the following statements carefully and answer the following questions.*

(1) Six boys are sitting in such a way that they form a circle towards the centre of the circle. (2) Rajen is to the right of Manoj, but is not to the left of Binod. (3) Lalan is between Bablu and Binod. (4) Ajit is to the left of Binod.

23. Who is the left of Manoj?

(A) Binod (B) Bablu (C) Lalan (D) Rajen.

24. If Binod and Manoj interchange their place, then who is in between Binod and Lalan?

(A) Ajit (B) Manoj (C) Binod (D) Bablu.

25. Which one of the following four words can be formed from the letters of: CONVERSATION

(A) RESTING (B) CORD (C) COVER (D) VARIETY.

26. If FED is related to MKI, then which one of the following four answers is related to PON?

(A) WUS (B) IMG (C) SRQ (D) MNO

27. In the series given below how many D's are immediately preceded by C, but, immediately not followed by E?

CDEFCDGECDDFECDEABCDE

(A) 3 (B) 4 (C) 1 (D) 2.

28.

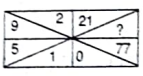

Which one of the following four answers can be placed at the sign of interrogation?

(A) 3 (B) −5 (C)−3 (D) 12

29. Which one is wrong in this series?

2, 11, 45, 135, 273.

(A) 273 (B) 135 (C) 45 (D) 11

30. How many sets of two letters each have as many letters between them as they in the alphabets?

IMPORTANCE

(A) 3 (B) 4 (C) 5 (D) 6

31. Which word in the five given words is different from others?

(A) TRAMP (B) RETAIN (C) MENACE (D) REMAIN

32. Find the odd-man out :

(A) PROTECT (B) REPORT (C) INTERIM (D)PRINCE

33. If all the vowels were taken out from the word 'IMPORTANCE' and arranged after the consonants in the same order as they occur in alphabets, how many letters would there be between R and E?

(A) 3 (B) 4 (C) 5 (D) 6

34. If all the letters in the alphabets were arranged in such a way that the first two letters interchange places, then third and foutrh interchange places and the process went so on till 25th and 26th letters interchanged places, which letters would be to the right and left of K?

(A) N and L (B) J and L (C) J and N (D) M and L

Direction (Qs. 35–37) : *In the following questions each of the two capitalised words have a certain relationship to each other. Following the capitalised words are four other pair of words. Select the answer pair where in the words are related in the same way as the two capitalised words are related to each other.*

35. PROTOPLASM : CELL : :

(A) Fibre : Plastic (B) Marrow : Bone (C) Coin : Money (D) Food : Wheat

36. AGILE : ACROBAT : :

(A) Grease : Mechanic (B) Peanuts : Vendor (C) Plant : Fruit (D) Eloquent : Orator

37. DESTRUCTION : DEATH : :

(A) Wash : Dirt (B) Germs : Infection (C) Sneeze : Cold (D) Cough :Sneeze

Direction (Qs.38&39): *In the following questions four answers are similar in nature and one is different. Choose the odd one.*

38. (A) CHGD (B) KPOL (C) AGEB (D) INKJ

39. (A) UWVX (B) CEDF (C) LNMO (D) BDEC

Direction (Qs.40–42) : *A, B, C and D are four sisters. They possess B.A., B.Sc., B.Com. and Doctorate degree. These qualifications are not arranged chronologically in accordance with their names. W, X, Y and Z are their sons. None of these sisters have more than one son. C possess B.Sc. degree. The name of the sons of A and B are not X. The mother of Z possesses doctorate degree. B possesses B. Com. degree and the son of D is W.*

40. Who is the mother of X?

(A) C (B) B (C) D (D) A

41. What is the educational qualification of the mother of Y?

(A) B.A. (B) B.Sc. (C) B.Com. (D) Doctorate

42. Who is the son of B?

(A) Z (B) X (C) Y (D) W

সেকেন্ডে উত্তরের কৌশল

1(C). $5 \times 8 \div 4 - 2 + 9$. **2(D). 3(D).** প্রশ্নটি থেকে সঠিক সিদ্ধান্তে আসা যাবে না, A ও D-র মধ্যে কে বেশি ওজনের। **4(B).** 974, 574, 274 **5(C).** শব্দটি হবে ANT. **6(B).** ইংরিজি বর্ণমালাকে বিপরীত দিক থেকে সাজিয়ে ডান দিক থেকে ৭ম বর্ণ G আর G থেকে বাম দিকে ৮ম বর্ণ O **7(C).** রক্তের রং লাল। এখানে Red কে বলা হয়েছে white. **8(A).** UOJRLAN **9(D).** JPR **10(D). 11(C).** একটি মাসের ৩ তারিখ সোমবার। জানতে চাওয়া হয়েছে ২১ তারিখের ৫ দিন পরে অর্থাৎ, ২৬ তারিখ কী বার হবে। ৩ তারিখ সোমবার। সুতরাং ১০, ১৭ ও ২৪ তারিখ সোমবার হবে। ২৬ তারিখ ২৪ তারিখের ২ দিন পর। তাই দিনটি হবে সোমবারের দু'দিন পর বুধবার বা Wednesday. **12(B).** প্রথম দু'টির তুলনা করে পাওয়া যায় 3=hot, দ্বিতীয় ও তৃতীয়র তুলনা করে পাওয়া যায় 5=day. অতএব, b-র অবশিষ্ট সংখ্যা 6=very। **13(B).** BENEFICIAL কে দু'টি সমান ভাগে ৫টি করে বর্ণে ভাগ করলে হবে - BENEF ও ICIAL সুতরাং স্থান বদলালে হবে ICIALBENEF. ডান দিক থেকে তৃতীয় অক্ষরটি হবে N. **14(D). 15(D).** এখানে CLEAN শব্দটির প্রতিটি অক্ষর, বর্ণমালায় যে স্থানে আছে, সেই স্থান-সংখ্যাগুলির যোগ থেকে code হয়েছে। যেমন, CLEAN-এর C বর্ণমালায় তৃতীয় (3) স্থানে L আছে বর্ণমালায়দ্বাদশ (12) স্থানে, E, A ও N ঠিক একইভাবে আছে যথাক্রমে পঞ্চম (5), প্রথম (1), ও চতুর্দশ (14) স্থানে। এবার অক্ষরগুলির স্থান-সংখ্যার যোগফল হবে : 3+12+5+1+14 = 35 এই যোগফলের সঙ্গে 5 যোগ করে 35+5 = 40 হয়েছে code. এবার BIRTH থেকেও ঠিক একইভাবে বর্ণমালায় অক্ষরগুলির স্থান-সংখ্যা হবে যথাক্রমে B = 2, I = 9, R = 18, T = 20 ও H = 8 বা যোগফল হবে 2+9+18+20+8 = 57. এবার এই '57' এর সঙ্গে 5 যোগ করলে Code হবে 57+ 5 = 62. **16(B).** এখানে প্রতিটি আনুভূমিক সারির সংখ্যাগুলির একক, দশক ও শতক যোগ করলে প্রতিক্ষেত্রেই একই হবে —এইটিই হল সূত্র। যেমন : প্রথম সারি : 234→2+3+4 = 9, 364→3+6+ 4 = 13, 532→5+3+2 = 10, এবার দ্বিতীয় সারি : 153→1+5+ 3 = 9, 571→5+7+1 = 13, 802→8+0+2= 10. তাহলে তৃতীয় সারির শেষ সংখ্যার (প্রশ্নবোধক চিহ্ন স্থলের) একক, দশক ও শতক যোগ করলে 10 হবেই। এবার উত্তরগুলির মধ্যে কোনটির একক, দশক ও শতক যোগ করলে 10 হবে, বের করুন। নির্ঘাৎ 523→5+2+3= 10. **17(d).** এখানে প্রতিটি উত্তরের বাঁ দিকের সংখ্যা থেকে কীভাবে ডান দিকের সংখ্যা আছে তা বের করুন। 11×2-6 = 16, 7×2-6=8, 13×2-6=20. কিন্তু 19×2 -6 =32 হবে, আছে 31. তাই এটি আলাদা। **18(C).** এখানে বিবৃতি দু'দিকে ছকে সাজালে এই তিনটি ছক হবে:

(1) 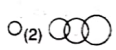 (2) 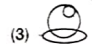 (3)

প্রথম ছবিটির প্রথম দুটি পাখি ও বেড়াল আর তৃতীয় বৃত্তটি কুকুর। দ্বিতীয় ছবিটির তিনটি বৃত্তের মাঝেরটি পাখি ও দুপাশে কুকুর আর বেড়াল। তৃতীয় ছবিটির ওপরের বৃত্তটি পাখি ও আর ভিতরের বৃত্তটি বিড়াল আর নিচের বৃত্তটি কুকুর। এবার কোন সিদ্ধান্তটি সঠিক নিজেই বিচার করুন। **19(C).** কল্পনা কীভাবে এগোচ্ছে তা প্রশ্নপত্রের পাশেই পেন্সিল দিয়ে এঁকে ফেলুন এইভাবে : পাশে ছবিটি দেখে বুঝতে পারছেন, কল্পনা যাত্রার বিন্দু থেকে 15 +10 = 25 মিটার দূরে আছে। **20(B).** এখানে একটি বাদে অন্য সব ত্রিভুজের বেলায় ত্রিভুজের বাঁ ও ডান দিকের সংখ্যার গুণফল থেকে নিচের সংখ্যা বাদ দিয়ে যে সংখ্যা হচ্ছে, তা ত্রিভুজের মধ্যে বসছে। যেমন : প্রথম ত্রিভুজের বেলায় : 7×5-12 = 23. অন্যান্য ত্রিভুজের বেলায় হচ্ছে : 9 ×3-10 = 17, 5×8 -14= 26, 4×8-10 = 22. দ্বিতীয় ত্রিভুজের বেলায়, ভিতরে 18 আছে। কিন্তু থাকা উচিত ছিল 17 তাই এটি আলাদা। **21(C).** একটি বৃত্ত বাদে অন্য সব বৃত্তের ভিতরে অন্তত একটি সোজা ব্যাস আছে। **22(C).** এখানে দুটি Series আছে যথাক্রমে : 6,10, 16, 26, ? ও 4, 5, 6, 7, 8. প্রথম Series -এর বেলায় সংখ্যাগুলি বাড়ছে 4,6,10. 16 এইভাবে। তাহলে প্রশ্নবোধক চিহ্নস্থলে বসবে 42. **23(B).** এখানে 4টি বিবৃতি অনুযায়ী 6 ব্যক্তি কীভাবে গোলাকারে বসেছে তা প্রশ্নপত্রের পাশেই পেন্সিল দিয়ে চটপট এঁকে ফেলুন এইভাবে : এবার পাশের ছবিটি থেকে দেখুন, মনোজের বাঁ দিকে বসেছে বাবলু। **24(D).**

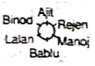

এবার ওপরের ওই ছবিটির মনোজের জায়গায় বিনোদ ও বিনোদের জায়গায় মনোজ আসে, তাহলে বিনোদ ও লালনের মাঝ যথারীতি বাবলুই আসবে। **25(C).** CONVERSATION শব্দটির অক্ষরগুলি দিয়ে একমাত্র COVER শব্দটি লেখা যায়। **26(A).** FED-র ৬টি ঘর পরের (G,H,I,J,K,L) অক্ষর হল M আবার E-র ৫টি ঘর পরের (F,H,I,J) অক্ষর হল K ও D-র ৪টি ঘর পরের (E,F,G,H) অক্ষর হল। এই তিনটি অক্ষর নিয়ে MKI হয়েছে FED-র code. ঠিক এই নিয়মেই PON-এর code হবে WUS. **27(D).** এখানে CDG ও CDD-র D এর আগে যেমন C আছে, তেমন পরে E নেই। তাই এমন সংখ্যা আছে ২টি। **28(C).** এখানে প্রতিটি সংখ্যার সঙ্গে তার উলেদিকের সংখ্যার সম্পর্ক আছে। কিন্তু কেমন সম্পর্ক আছে? 5 কীভাবে 21 হচ্ছে? 5^2–4 = 21. এবার এই নিয়মই অন্যগুলির ক্ষেত্রে খাটছে কিনা দেখে নিন। 9^2 –4 = 77, 2^2–4 = 0. নিয়মটি সঠিকই আছে তাহলে 1 এর বিপরীতে বসবে 1^2–4=–3. **29(B).** এখানে 2,11, 45, 135, 273 সারিটি কীভাবে আছে দেখুন : 2×5+1 =11, 11×4+1 = 45,45×3+1 = 136, 136×2+1 = 273. তাহলে কোন সংখ্যাটি ভুল আছে? 136-এর জায়গায় 135 আছে। **30(C). 31(C). 32(D). 33(B). 34(A). 35(B). 36(D). 37(B). 38(D). 39(D). 40(A).** এখানে বিবৃতিতে বলছে 'D'-র ছেলে W আর A ও B-র ছেলে 'X' নয়। তাহলে 'X' হতে পারে একমাত্র "C'-র ছেলে। **41(C). 42(C).** B-এর ছেলে হবে একমাত্র Y.

Karmasangsthan

সাপ্তাহিক ঘটনাপ্রবাহ

গত সপ্তাহের পর

২০ ডিসেম্বর : ব্রিটিশ মাসিক চলচ্চিত্র পত্রিকা 'এম্পায়ার'এর বিচারে, সর্বকালের সেরা ৫০ জন অভিনেতাদের মধ্যে একমাত্র ভারতীয় অভিনেতা হিসাবে স্থান পেলেন বলিউড সুপারস্টার শাহরুখ খান। শাহরুখ ছাড়াও এই তালিকায় রয়েছেন ডেনজেল ওয়াশিংটন, টম ক্রুজ, ফ্লোরেন্স পাগ, টম হ্যাঙ্কস-সহ আরও অনেকে। প্রসঙ্গত উল্লেখ্য, দর্শকদের ভোটের নিরিখে এই সেরা অভিনেতাদের তালিকা নির্ধারণ করা হয়।

❑ গ্রামীণ উন্নয়নে অসামান্য অবদানের জন্য, প্রথম 'রোহিনী নায়ার পুরস্কার' পেলেন সেথ্রিচেম সাংতাম, যিনি পূর্ব নাগাল্যান্ডের ১,২০০ জন প্রান্তিক কৃষকের আয় তিন গুণ বাড়াতে সাহায্য করেছেন। ৪০ বছর বা তার কম বয়সি একজন ব্যক্তিকে এই পুরস্কার দেওয়া হয়। 'বেটার লাইফ ফাউন্ডেশন' নামে একটি এনজিও পরিচালনা করেন সেথ্রিচেম, যার মাধ্যমে ১,২০০ কৃষকের আয় বাড়াতে সাহায্য করেছেন তিনি। প্রসঙ্গত উল্লেখ্য, 'পরিকল্পনা কমিশন'এর সঙ্গে কাজ করা, প্রখ্যাত অর্থনীতিবিদ ড.রোহিনী নায়ারের স্মরণে এই পুরস্কারটি চালু করা হয়েছে, যিনি ২০২১ সালের ২৪ অক্টোবর মারা যান।

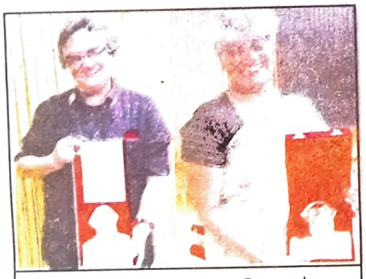

২০২১-'২২ সালে যৌথভাবে 'রবীন্দ্রনাথ ঠাকুর সাহিত্য পুরস্কার' পেলেন সুদীপ সেন ও শোভনা কুমার। 'Anthropocene : Climate Change, Contagion, Consolation' বইটির জন্য এই পুরস্কার পেয়েছেন সুদীপ সেন। অন্যদিকে, 'A Sky Full of Bucket Lists' বইটির জন্য এই পুরস্কার পেয়েছেন শোভনা কুমার।

❑ কিংবদন্তি প্রাক্তন ক্রীড়াবিদ ও সাংসদ পি.টি.উষা'কে রাজ্যসভার উচ্চকক্ষে ভাইস চেয়ারপার্সন প্যানেলে অন্তর্ভুক্ত করলেন রাজ্যসভার চেয়ারম্যান তথা পশ্চিমবঙ্গের প্রাক্তন রাজ্যপাল জগদীপ ধনখড়। ভারতীয় সংবিধানের ইতিহাসে এই প্রথম কোনো মহিলা সদস্যকে এই প্যানেলের অন্তর্ভুক্ত করা হল। পি.টি.উষা ছাড়াও, ওয়াইএসআর কংগ্রেসের রাজ্যসভার নেতা ভি.বিজয়সাই রেড্ডি'কেও এই প্যানেলে অন্তর্ভুক্ত করা হয়েছে। এই ২ জনকে প্যানেলে অন্তর্ভুক্ত করায়, প্যানেলের মোট সদস্যসংখ্যা বেড়ে হল ৯ জন। বাকি ৭ জন হলেন : ভুবনেশ্বর কালিতা, সরোজ পাণ্ডে, সুরেন্দ্র সিং নাগার, সুখেন্দু শেখর রায়, এল.হনুমানথাইয়া, সাস্মিত পাত্র ও তিরুচি শিবা।

❑ 'পুমা ইন্ডিয়া'র প্রচারদূত হলেন বলিউড অভিনেত্রী অনুষ্কা শর্মা।

❑ রাশিয়ার বিরুদ্ধে ইউক্রেনের শক্তি বাড়াতে, তাদের বিশ্বের অন্যতম শক্তিধর মিসাইল প্যাট্রিয়ট মিসাইল সিস্টেম দেবে মার্কিন যুক্তরাষ্ট্র। এয়ারক্র্যাফট মিসাইল, ক্রুজ মিসাইল, শর্টার রেঞ্জ ব্যালিস্টিক মিসাইলকে টার্গেট করে ধ্বংস করতে পারে এই প্যাট্রিয়ট মিসাইল। ৮টি লঞ্চার সম্পন্ন প্রতিটি মিসাইলে রয়েছে ট্রাক মাউন্টেড লঞ্চার সিস্টেম। রয়েছে র‍্যাডার, কন্ট্রোল স্টেশন ও জেনারেটর। প্রসঙ্গত উল্লেখ্য, ইউক্রেনের প্রেসিডেন্ট ভলোদিমির জেলেনস্কি'র ওয়াশিংটন সফরের সময় উন্মোচিত ১.৮৫ বিলিয়ন ডলারের সহায়তার অংশ হল এই সিস্টেম।

❑ 'ইন্ডিয়ান প্রিমিয়র লিগ'এর মুকুটে যোগ হল নয়া পালক। কনসাল্টিং ও অ্যাডভাইসরি প্ল্যাটফর্ম 'ডি অ্যান্ড পি অ্যাডভাইসরি' রিপোর্ট অনুযায়ী, এখন ডেকাকর্নে উন্নীত হয়েছে আইপিএল। ২০২০ সালে আইপিএল'এর যা বাজারমূল্য ছিল, তা ৭৫% বেড়ে ২০২২ সালে ১০.৯ বিলিয়ন মার্কিন ডলারে পৌঁছে গেছে। রিপোর্ট অনুযায়ী, আইপিএল হল বিশ্বের প্রথম কোনো ক্রীড়া লিগ, যারা ডেকাকর্নের তকমা পেল। প্রসঙ্গত উল্লেখ্য, কোনো কিছুর বাজারমূল্য ১০ বিলিয়ন ডলার পেরোলেই তা 'ডেকাকর্ন'এ উন্নীত হয়।

❑ চেন্নাইয়ের কাট্টুপল্লীতে, দেশীয়ভাবে তৈরি জাহাজ 'আইএনএস আর্নল' চালু করল ভারতীয় নৌবাহিনী। ৮টি অ্যান্টি-সাবমেরিন ওয়ারফেয়ার শ্যালো ওয়াটার ক্র্যাফটের মধ্যে প্রথম হল 'আর্নল', যা তৈরি করেছে 'গার্ডেন রিচ শিপবিল্ডার্স অ্যান্ড ইঞ্জিনিয়ার্স লিমিটেড'। চেন্নাইতে এক অনুষ্ঠানে, জাহাজটিকে প্রথমবার বঙ্গোপসাগরের জলে ভাসানো হয়। মহারাষ্ট্রের ভাসাই থেকে প্রায় ১৩ কিলোমিটার উত্তরে অবস্থিত 'আর্নল' দ্বীপের সামুদ্রিক গুরুত্ব তুলে ধরার জন্য এই জাহাজটির নাম রাখা হয়েছে 'আর্নল'। ভারতীয় নৌবাহিনীর 'অভয়' অ্যান্টি-সাবমেরিন ওয়ারফেয়ার জাহাজের বদলে এই 'আর্নল' শ্রেণির জাহাজ তৈরি করা হয়েছে। ২০১৯ সালে এই অ্যান্টি-সাবমেরিন ওয়ারফেয়ার শ্যালো ওয়াটার ক্র্যাফট জাহাজগুলি তৈরির জন্য, 'কোচিন শিপইয়ার্ডস লিমিটেড' ও 'গার্ডেন রিচ শিপবিল্ডার্স অ্যান্ড ইঞ্জিনিয়ার্স লিমিটেড'এর সঙ্গে চুক্তি স্বাক্ষর করেছিল কেন্দ্রীয় প্রতিরক্ষা মন্ত্রক। ৭৭.৬ মিটার লম্বা এই জাহাজটি সর্বোচ্চ ২৫ নট গতিতে চলতে পারে ও ১,৮০০ নটিক্যাল মাইল পর্যন্ত ভ্রমণ করতে পারে। ৩টি ডিজেল চালিত ওয়াটার জেটের মাধ্যমে চালিত হয় এই জাহাজ। প্রায় ৮০% দেশীয় সামগ্রী দিয়ে এই জাহাজটি তৈরি করা হয়েছে।

২১ ডিসেম্বর : 'নিউ দিল্লি ইন্টারন্যাশনাল আরবিট্রেশন সেন্টার'এর চেয়ারপার্সন হলেন 'সুপ্রিম কোর্ট'এর প্রাক্তন বিচারপতি হেমন্ত গুপ্তা।

❑ 'এয়ার ইন্ডিয়া'র কম খরচের এয়ারলাইন ব্যবসার প্রধান হলেন অলোক সিং। ১ জানুয়ারি থেকে দায়িত্ব নিয়েছেন তিনি।

❑ রাজ্যের ১৯টি শহরে ২৪×৭ পাইপযুক্ত পানীয় জল প্রকল্প 'ড্রিঙ্ক ফ্রম ট্যাপ' চালু করলেন ওড়িশার মুখ্যমন্ত্রী নবীন পট্টনায়েক। এই শহরগুলির প্রায় ৫.৫ লাখ মানুষ এই প্রকল্প থেকে উপকৃত হবেন। এদিন মুখ্যমন্ত্রী জানিয়েছেন, এইসব শহরের সব পরিবার 'ব্যুরো অফ ইন্ডিয়ান স্ট্যান্ডার্ডস'এর মানদণ্ড মেনে সরাসরি কল থেকে পানীয় জল পাবেন।

❑ ব্রিটিশ পাউন্ড ও মার্কিন ডলারের মতো ভারতীয় মুদ্রাও এবার আন্তর্জাতিক বাণিজ্যে ব্যবহৃত হবে। সেই উদ্দেশ্যকে সফল করার জন্য আরও একধাপ এগোল ভারত। আন্তর্জাতিক বাণিজ্যের জন্য ভারতের মুদ্রা ব্যবহারের বিষয়ে সম্মতি দিল শ্রীলঙ্কা। শ্রীলঙ্কার ব্যাঙ্কগুলি ভারতীয় মুদ্রা ব্যবহার করে বাণিজ্যের জন্য এরমধ্যেই স্পেশাল রুপি ট্রেডিং অ্যাকাউন্ট খুলেছে, যার নাম দেওয়া হয়েছে 'স্পেশাল ভস্ত্রো রুপি অ্যাকাউন্টস'। কেন্দ্রীয় সরকার জানিয়েছে, বিশ্বের যেসব দেশে অর্থনৈতিক দুর্বলতার কারণে মার্কিন ডলারের অভাব রয়েছে, সেসব দেশকে ভারতীয় মুদ্রার বাণিজ্য নিষ্পত্তি প্রক্রিয়ার অধীনে আনার উপায় খোঁজা হচ্ছে। সেই উদ্যোগেরই প্রথম সঙ্গী হল শ্রীলঙ্কা।

❑ ২৭ ফেব্রুয়ারি থেকে ৫ মার্চ, ভারতের প্রথম 'বিশ্ব টেবল টেনিস' সিরিজ ইভেন্ট আয়োজন করবে গোয়া। গোয়া বিশ্ববিদ্যালয় ক্যাম্পাসের 'শ্যামা প্রসাদ মুখার্জি ইন্ডোর স্টেডিয়াম'এ, এই সিরিজটি আয়োজিত হবে। গোয়া সরকার ও 'ভারতীয় টেবল টেনিস ফেডারেশন'এর সহযোগিতায়, 'স্তপা অ্যানালিটিক্স কোম্পানি' এই অনুষ্ঠানটি আয়োজন করবে।

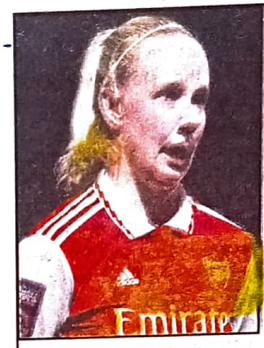

২০২২ সালে 'বিবিসি বর্ষসেরা ক্রীড়া ব্যক্তিত্ব'এর শিরোপা পেলেন ইংল্যান্ডের মহিলা ফুটবলার বেথ মিড। প্রথম মহিলা ফুটবলার হিসাবে এই পুরস্কার পেলেন ২৭ বছর বয়সি বেথ। এবছর মহিলাদের ইউরো'তে সর্বোচ্চ স্কোরার ছিলেন তিনি। এই টুর্নামেন্টে ৬টি গোল করার পর, 'সোনার বুট' জেতেন ও টুর্নামেন্টের সেরা খেলোয়াড়েরও স্বীকৃতি পান তিনি।

❑ রাষ্ট্রসঙ্ঘের সাধারণ পরিষদের ৫৬ তম পূর্ণাঙ্গ সভায়, পিসবিল্ডিং কমিশনের সদস্য হিসাবে নির্বাচিত হল নেপাল। ২০২৩ সালের ১ জানুয়ারি থেকে, ২ বছরের জন্য এই সদস্যপদ পেল নেপাল।

❑ ২০২৩ সালে নয়া দিল্লিতে 'এশিয়ান রেসলিং চ্যাম্পিয়নশিপ' আয়োজিত হবে। ২৮ মার্চ থেকে ২ এপ্রিল পর্যন্ত হবে এই চ্যাম্পিয়নশিপ।

২২ ডিসেম্বর : সৌদি আরবে, ভারতের পরবর্তী রাষ্ট্রদূত হলেন ড.সুহেল আজাজ খান।

❑ এসবিআই ফান্ডস ম্যানেজমেন্ট'এর ম্যানেজিং ডিরেক্টর ও চিফ এক্সিকিউটিভ অফিসার হলেন শামসের সিং।

❑ ২০২২ সালে 'ডিজিটাল ইন্ডিয়া পুরস্কার'এ, 'প্ল্যাটিনাম আইকন' জিতল কেন্দ্রীয় সরকারের 'স্মার্ট সিটি মিশন'। 'ডাটা স্মার্ট সিটিস : এমপাওয়ারিং সিটিস থ্রো ডাটা' উদ্যোগের জন্য, 'ডাটা শেয়ারিং অ্যান্ড ইউজ ফর সোশিও ইকোনমিক ডেভেলপমেন্ট' বিভাগে এই সম্মান পেল তারা। ২০১৫ সালের ২৫ জুন, ভারতে স্মার্ট সিটি মিশন চালু করেছিলেন প্রধানমন্ত্রী নরেন্দ্র মোদী। এই প্রকল্পে ভারতের বিভিন্ন শহরের উন্নয়ন ও কর্মসংস্থান বাড়ানোর ও নাগরিক পরিষেবার উন্নতির কথা বলা হয়েছে।

❑ ভারতের প্রথম কার্বন-নিরপেক্ষ পাওয়ার এক্সচেঞ্জে পরিণত হল ভারতের শীর্ষস্থানীয় ও প্রিমিয়র এনার্জি মার্কেট প্ল্যাটফর্ম 'ইন্ডিয়ান এনার্জি এক্সচেঞ্জ'। কার্বন নির্গমন নিঃসরণ করতে, বাজার-ভিত্তিক ব্যবসায়িক যন্ত্র ব্যবহার করে কার্বন-নিরপেক্ষ পাওয়ার এক্সচেঞ্জে পরিণত হল তারা। প্রসঙ্গত উল্লেখ্য, ইউএনইপি ২০২২ রিপোর্ট অনুযায়ী, বিশ্ব উষ্ণায়ণকে ১.৫ ডিগ্রিতে সীমাবদ্ধ রাখতে ২০৩০ সালের মধ্যে গ্লোবাল গ্রিনহাউস গ্যাস নির্গমন অবশ্যই ৪৫% কমানো দরকার।

❑ 'ভিনফিউচার প্রাইজ কাউন্সিল'এর তরফ থেকে, ২০২২ সালে 'ভিনফিউচার বিশেষ পুরস্কার' পেলেন প্রখ্যাত গবেষক তথা মাদ্রাজ আইআইটি'র অধ্যাপক থালাপ্পিল প্রদীপ। ভূগর্ভস্থ জল থেকে আর্সেনিক ও অন্যান্য ধাতব পদার্থ দূরীকরণে কম খরচে পরিস্রবণের বিশেষ পদ্ধতি উদ্ভাবনের জন্য, 'উন্নয়নশীল দেশ থেকে উদ্ভাবকদের জন্য উৎসর্গীকৃত বিশেষ পুরস্কার' পেলেন তিনি।

❑ ট্রান্সজেন্ডার আইন পাস করল স্পেনের সংসদের নিম্নকক্ষ। এই আইন অনুযায়ী, ১৬ বছর বা তার বেশি বয়সি যে কেউ চিকিৎসা তত্ত্বাবধানের প্রয়োজন ছাড়াই, আইনিভাবে নিজেদের লিঙ্গ পরিবর্তন করতে পারবেন। এই আইনের পক্ষে ভোট পড়েছে ১৮৮টি ও বিপক্ষে ভোট পড়েছে ১৫০টি। চূড়ান্ত অনুমোদনের জন্য এখন এটিকে সেনেটে পাঠানো হয়েছে।

❑ ঐতিহাসিক মোধেরার সূর্য মন্দির-সহ ভারতের আরও ৩টি স্থান 'ইউনেস্কো' হেরিটেজ সাইটের অস্থায়ী তালিকায় যুক্ত হল। মোধেরা ছাড়াও, বাকি ২টি স্থান হল গুজরাতের ভাদনগর শহর ও ত্রিপুরার উনাকোটির পাথর কেটে তৈরি ভাস্কর্য। এর ফলে, ইউনেস্কো'র অস্থায়ী তালিকায় ভারতের এমন ৫২টি স্থান রয়েছে, যেগুলি ভারতের বিভিন্ন সাংস্কৃতিক ও প্রাকৃতিক সম্পদ তুলে ধরে।

❑ সাম্প্রতিক ফিফা র‍্যাঙ্কিংসে ১০৬ তম স্থান পেল ভারত। প্রথম ও দ্বিতীয় স্থানে রয়েছে যথাক্রমে ব্রাজিল ও আর্জেন্তিনা।

❑ ভারতীয় উপমহাদেশের জন্য, ২০২৪ সালের 'প্যারিস অলিম্পিক্স' ও ২০২৪ সালের 'শীতকালীন যুব অলিম্পিক্স' সম্প্রচারের একচেটিয়া স্বত্ব পেল মুকেশ আম্বানির সংস্থা 'রিলায়েন্স গোষ্ঠী'র শাখা 'ভায়াকম ১৮'। এই স্বত্বের মাধ্যমে টেলিভিশন চ্যানেল ও অনলাইন, দুই মাধ্যমেই খেলা সম্প্রচার করতে পারবে রিলায়েন্স। প্রসঙ্গত উল্লেখ্য, এই ভারতীয় উপমহাদেশের মধ্যে রয়েছে ভারত, বাংলাদেশ, ভুটান, মলদ্বীপ, নেপাল, পাক-ই-স্তান ও শ্রীলঙ্কা।

২৩ ডিসেম্বর : কার্ডিয়াক সমস্যায় ভুগছেন, এমন ব্যক্তিদের জন্য কৃত্রিম হৃদপিণ্ড তৈরি করলেন আইআইটি কানপুরের গবেষকরা। আইআইটি কানপুরের ডিরেক্টর অভয় করন্দিকর জানিয়েছেন, ২০২৩ সালে এটি প্রাণীদের ওপর পরীক্ষা করা হবে। সারা দেশ ও আইআইটি কানপুরের ১০ জন হৃদরোগ বিশেষজ্ঞের একটি দল এই কৃত্রিম হৃদপিণ্ডটি তৈরি করেছেন। এই গবেষণাটি সফল হলে, আগামী ২ বছরের মধ্যে এটি মানুষের শরীরে প্রতিস্থাপন করা সম্ভব হবে। প্রসঙ্গত উল্লেখ্য, হৃদরোগীদের জন্য স্টেন্ট-সহ এই ধরনের সরঞ্জাম ৮০% বিদেশ থেকে আমদানি করে ভারত। মাত্র ২০% সরঞ্জাম ভারতে তৈরি হয়।

❑ ২৮ তম 'কলতাতা আন্তর্জাতিক চলচ্চিত্র উৎসব'এ, 'ইন্টারন্যাশনাল কম্পিটিশন : ইনোভেশন ইন মুভিং ইমেজ' বিভাগে 'সেরা চলচ্চিত্র'এর পুরস্কার জিতে নিল বাংলাদেশের মুহাম্মদ কাইউম পরিচালিত চলচ্চিত্র 'কুড়া পক্ষীর শূন্যে উড়া'। স্পেনের 'আপন এন্ট্রি' চলচ্চিত্রের সঙ্গে যৌথভাবে 'গোল্ডেন রয়্যাল বেঙ্গল টাইগার পুরস্কার' পেল এই চলচ্চিত্রটি। প্রসঙ্গত উল্লেখ্য, এই উৎসবের আন্তর্জাতিক প্রতিযোগিতা বিভাগে একমাত্র বাংলাদেশি চলচ্চিত্র হিসাবে নির্বাচিত হয়েছিল 'কুড়া পক্ষীর শূন্যে উড়া'। দেশের হাওর অঞ্চলের শ্রমজীবী মানুষের জীবনসংগ্রামের গল্প নিয়ে তৈরি হয়েছে এই চলচ্চিত্রটি।

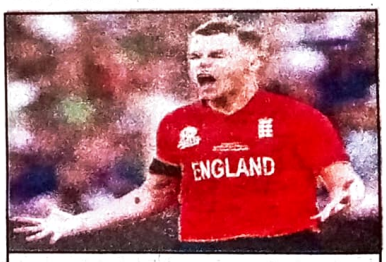

'ইন্ডিয়ান প্রিমিয়র লিগ'এর সর্বকালের সবথেকে বেশি দামে বিক্রি হলেন ইংল্যান্ড ক্রিকেট দলের তারকা অলরাউন্ডার স্যাম কারান। দক্ষিণ আফ্রিকার প্রাক্তন অলরাউন্ডার ক্রিস মরিসের (২০২১ সালে আইপিএল টুর্নামেন্টে রাজস্থান রয়্যালস ১৬ কোটি ২৫ লাখ টাকায় কিনেছিল তাঁকে) অতীত রেকর্ড ভেঙে, ১৮ কোটি ৫০ লাখ টাকার রেকর্ড দামে কারানকে দলে নিল 'পঞ্জাব কিংস'। ফলে, আইপিএল ইতিহাসের সবথেকে দামি ক্রিকেটারে পরিণত হলেন ২৪ বছর বয়সি কারান।

❑ ভারতের প্রথম মুসলিম মহিলা ফাইটার পাইলট ও রাজ্যের প্রথম আইএএফ পাইলট হতে চলেছেন উত্তর প্রদেশের মির্জাপুর দেহাত কোতোয়ালি থানার অন্তর্গত যশোভার গ্রামের বাসিন্দা সানিয়া মির্জা। 'ন্যাশনাল ডিফেন্স আকাদেমি' পরীক্ষায় উত্তীর্ণ হয়ে এই যোগ্যতা অর্জন করেছেন তিনি। ২৭ ডিসেম্বর, পুণের এনডিএ খাড়কওয়াসলায় যোগ দেবেন তিনি।

বিশেষ বিজ্ঞপ্তি

কর্মসংস্থান পত্রিকায় প্রকাশিত যে কোনো বিতর্কিত আলোচনা বা, নিবন্ধের যাবতীয় দায়িত্ব লেখকের। কর্মসংস্থান কর্তৃপক্ষ কোনোভাবেই এজন্য দায়ী থাকবে না। ওই মতামত কারো পছন্দসই না হলে, প্রতিবাদ জানাতে পারেন। সেক্ষেত্রে তাও যথাযোগ্য মর্যাদায় ছাপা হবে। কারণ, এটি গণমাধ্যম।

Karmasangsthan

সাপ্তাহিক ঘটনাপ্রবাহ

❑ মালয়েশিয়ান কুয়ালালামপুরে, 'টপ অ্যারেনা জুনিয়র ইন্টারন্যাশনাল ব্যাডমিন্টন চ্যাম্পিয়নশিপ' জিতল অরুণাচল প্রদেশের ৭ বছর বয়সি শেতো সোবা। মালয়েশিয়ার জগরল তেহকে হারিয়ে, অনূর্ধ্ব-৯ বিভাগে এই খেতাব জিতল সে। ২ মাসে এটি সোবার দ্বিতীয় আন্তর্জাতিক ব্যাডমিন্টন শিরোপা। এর আগে, নভেম্বরে তাইল্যান্ডের ব্যাঙ্কক 'রিটিওয়াই ইয়োনেক্স সিঙ্গ চ্যাম্পিয়নশিপ'এ অনূর্ধ্ব-৯ ছেলেদের বিভাগে সিঙ্গলস খেতাব জিতেছিলেন তিনি।

২৪ ডিসেম্বর : ফিজি'র প্রধানমন্ত্রী হলেন সিতিভেনি রাবুকা।

❑ ইক্যুইটাস স্মল ফিনান্স ব্যাঙ্ক'এর ম্যানেজিং ডিরেক্টর ও চিফ এক্সিকিউটিভ অফিসার হিসাবে আবার নিযুক্ত হলেন পি এন বাসুদেবন।

❑ মার্কিন যুক্তরাষ্ট্রের টেক্সাস থেকে কানাডার কেবেক পর্যন্ত কয়েক হাজার কিলোমিটার বিস্তীর্ণ এলাকা জুড়ে চলছে প্রবল তুষারঝড়। এই তুষারঝড়ের নাম দেওয়া হয়েছে 'বম্ব সাইক্লোন'। প্রায় ২০ কোটি মানুষ প্রভাবিত হয়েছে এই ঝড়ে। এই তুষারঝড়ের জেরে মিনেসোটা, আইওয়া, বাফেলো, নিউইয়র্ক, উইসকনসিন ও মিশিগানে দৃশ্যমানতা শূন্যে নেমে গিয়েছে। নিউইয়র্ক, জর্জিয়া, কেন্টাকি, ওকলাহোমা, উত্তর ক্যারোলিনা, পশ্চিম ভার্জিনিয়ায় সতর্কতা জারি রয়েছে। প্রসঙ্গত উল্লেখ্য, 'বম্ব সাইক্লোন' হল এমন একটি সাইক্লোন, যেখানে ভূপৃষ্ঠের কাছাকাছি বাতাস তাড়াতাড়ি বায়ুমণ্ডলে প্রবেশ করে। যার ফলে বারোমেট্রিক চাপ কমতে শুরু করে। ২৪ ঘন্টার মধ্যে কমপক্ষে ২৪ মিলিবারের বারোমেট্রিক চাপে আকস্মিক হ্রাস ঘটায়। এরপর বাতাস কুণ্ডলীকৃত হয়ে ঝড়ের রূপে ঘূর্ণি তৈরি করে। এই ঝড়ের চাপের তারতম্যের সঙ্গে বোমা বিস্ফোরণের সময়ের চাপের তারতম্যকে তুলনা করে এই ঝড়ের নাম দেওয়া হয়েছে 'বম্ব সাইক্লোন'।

❑ ২০২২ সালে ৩০ এম 'একলব্য পুরস্কার' পেলেন ভারতীয় সাইক্লিস্ট স্বস্তি সিং। পুরস্কার মূল্য হিসাবে ৫ লাখ টাকা ও একটি শংসাপত্র পেয়েছেন তিনি। জাতীয় পর্যায়ে ২টি সোনার পদক-সহ অনেক রুপোর পদক পেয়েছেন তিনি। স্বস্তি ছাড়াও, ফুটবল খেলোয়াড় প্যারি জাক্সা ও হকি খেলোয়াড় শিলান্দা লাকরাকেও এই পুরস্কার দেওয়া হয়েছে। প্রসঙ্গত উল্লেখ্য, তরুণ ক্রীড়া প্রতিভাদের উৎসাহিত করতে, ১৯৯৩ সাল থেকে এই পুরস্কার দেওয়া হচ্ছে। ওড়িশার সবথেকে মর্যাদাপূর্ণ ক্রীড়া পুরস্কার এটি।

❑ ২০২৩ সালে ওড়িশায়, এফআইএইচ পুরুষ হকি বিশ্বকাপের জন্য ১৮ সদস্যের ভারতীয় দল ঘোষণা করা হল। এই দলের অধিনায়কত্বে থাকছেন ডিফেন্ডার হরমনপ্রীত সিং। মনপ্রীত সিংয়ের জায়গায় দলের দায়িত্ব নেবেন তিনি। দলের সহ-অধিনায়ক করা হয়েছে ডিফেন্ডার অমিত রোহিদাসকে। ১৩ জানুয়ারি থেকে ২৯ জানুয়ারি পর্যন্ত চলবে এই টুর্নামেন্ট।

২৫ ডিসেম্বর : নেপালের প্রধানমন্ত্রী হলেন পুষ্প কমল দহাল ওরফে 'প্রচণ্ড'।

❑ পোর্টালের মাধ্যমেই ঘরে বসে খারাপ পণ্য সারাতে, 'রাইট টু রিপেয়ার' নামে একটি পোর্টাল চালু করলেন কেন্দ্রীয় খাদ্য ও ক্রেতা সুরক্ষা মন্ত্রী পীযূষ গোয়েল। যেখানে কোনো পণ্যের প্রস্তুতকারক সংস্থা বিভিন্ন পণ্যের ম্যানুয়াল প্রকাশ করবে। ফলে, পণ্য খারাপ হয়ে গেলে সেই ম্যানুয়াল দেখে ক্রেতা নিজে বা অন্য কোনো পক্ষকে দিয়ে তা সারাই করে নিতে পারবেন। এর ফলে, যেমন ক্রেতা উপকৃত হবেন, তেমন অন্যদিকে ওই ধরনের দোকানগুলিরও ব্যবসা বাড়বে। প্রাথমিকভাবে এই পোর্টালে মোবাইল ফোন, ইলেক্ট্রনিক্স, ভোগ্যপণ্য, অটোমোবাইল ও কৃষি সরঞ্জামগুলিতে ব্যবহৃত যন্ত্রপাতির জন্য সুবিধা পাওয়া যাবে।

❑ দিল্লি মেট্রোর নতুন করিডর চালু হল। নতুন এই স্টেশনে এবার সংযুক্ত হল নয়ডা-গ্রেটার নয়ডা, গুরুগ্রাম। নতুন এই করিডরের মধ্যে প্রায় ৪০০ কিলোমিটার নেটওয়ার্ক বিস্তৃত হয়েছে। সহোদরা থেকে তিস হাজারি পর্যন্ত প্রায় ৮.২ কিলোমিটার বিস্তৃত করা হল এই মেট্রো করিডর।

❑ দেশের প্রাক্তন প্রধানমন্ত্রী অটল বিহারী বাজপেয়ীর নামে একটি নক্ষত্রের নামকরণ করা হল। পৃথিবী থেকে ৩৯২.০১ আলোকবর্ষ দূরে অবস্থান করছে এই নক্ষত্রটি। 'ইন্টারন্যাশনাল স্পেস রেজিস্ট্রি সার্টিফিকেট'এর তরফ থেকে জানানো হয়েছে, ইন্টারন্যাশনাল স্পেস রেজিস্ট্রিতে ২৫ ডিসেম্বর একটি নক্ষত্র নথিভুক্ত করা হয়েছে। নক্ষত্রটির কোঅর্ডিনেট ১৪ ০৫ ২৫.৩-৬০ ২৮ ৫১.৯। নক্ষত্রটির নাম দেওয়া হয়েছে 'অটল বিহারী বাজপেয়ী জি', যার রেজিস্ট্রেশন নম্বর সিএক্স১৬৪০৮ইউএস। দাবি করা হচ্ছে, এটিই সূর্যের সবথেকে কাছের নক্ষত্র।

❑ দুর্নীতি ও অর্থ পাচার মামলায়, মলদ্বীপের প্রাক্তন প্রেসিডেন্ট আবদুল্লা ইয়ামিনকে ১১ বছরের কারাদণ্ড-সহ ৫০ লাখ মার্কিন ডলার জরিমানার আদেশ দিল দেশটির আদালত। একটি বেসরকারি কোম্পানির কাছ থেকে সুবিধা নেওয়ার অভিযোগ আনা হয়েছে তাঁর বিরুদ্ধে।

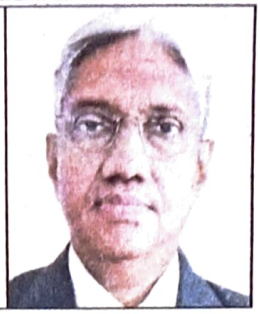

২৬ ডিসেম্বর : ভারতীয় সেনাবাহিনীর ইঞ্জিনিয়ার-ইন-চিফ হচ্ছেন লেফটেন্যান্ট জেনারেল অরবিন্দ ওয়ালিয়া।

ভারতীয় রেল বোর্ডের চেয়ারম্যান ও চিফ এক্সিকিউটিভ অফিসার হচ্ছেন অনিল কুমার লাহোতি।

❑ 'ফুড সেফটি অ্যান্ড স্ট্যান্ডার্ডস অথরিটি অফ ইন্ডিয়া'র চিফ এক্সিকিউটিভ অফিসার হলেন পল্লী কমল ভি.রাও।

❑ 'ন্যাশনাল হাইওয়ে অথরিটি অফ ইন্ডিয়া'র চেয়ারম্যান হলেন সন্তোষ কুমার।

❑ 'নাইগলেরিয়া ফাউলেরি' অর্থাৎ, 'মস্তিষ্ক খাওয়া অ্যামিবা' সংক্রমণের প্রথম ঘটনা ধরা পড়ল দক্ষিণ কোরিয়ায়। তাইল্যান্ড থেকে ফেরার পর, মারা যাওয়া একজন কোরিয়ান নাগরিক 'নাইগলেরিয়া ফাউলেরি'তে আক্রান্ত হয়েছিলেন বলে নিশ্চিত করেছে 'কোরিয়া ডিজিজ কন্ট্রোল অ্যান্ড প্রিভেনশন এজেন্সি'। এটি এমন একটি রোগ, যা মানুষের মস্তিষ্ককে নষ্ট করে দেয়। 'নাইগলেরিয়া ফাউলেরি' হল একটি অ্যামিবা, যাদের সাধারণত উষ্ণ মিঠে জলের হ্রদ, নদী, খাল ও পুকুরে পাওয়া যায়। এই রোগটি দক্ষিণ কোরিয়ায় রিপোর্ট করা প্রথম সংক্রমণ, যা প্রথম মার্কিন যুক্তরাষ্ট্রে ১৯৩৭ সালে রিপোর্ট করা হয়েছিল।

❑ ২০২৩ সালে 'গ্রেট প্লেস টু ওয়ার্ক ইনস্টিটিউট'এর তরফ থেকে, 'কাজের জন্য চমৎকার পরিবেশ' সার্টিফিকেশন পেল 'টাটা স্টিল লিমিটেড'। একটি অন্তর্ভুক্তিমূলক ও টেকসই সংগঠন গড়ে তোলার ক্ষেত্রে অসামান্য প্রচেষ্টার জন্য, টানা ৬ বছর এই স্বীকৃতি পেল তারা।

❑ আনুষ্ঠানিকভাবে 'প্রধানমন্ত্রী গরিব কল্যাণ অন্ন যোজনা' বন্ধ করে দিচ্ছে কেন্দ্রীয় সরকার। এই প্রকল্পের আওতায়, দেশের ৮০ কোটি গরিব মানুষকে প্রতি মাসে বিনামূল্যে ৫ কেজি করে খাদ্যশস্য দেওয়া হয়। কোভিডের সময় থেকে চলা এই প্রকল্পের মেয়াদ শেষ হচ্ছে ডিসেম্বরেই। তবে, এই প্রকল্প বন্ধ হয়ে গেলেও 'জাতীয় খাদ্য সুরক্ষা আইন'এর আওতায় বিনামূল্যে রেশন দেওয়ার যে ঘোষণা কেন্দ্র করেছে, তা চলবে।

❑ অস্ট্রেলিয়ার বর্ষসেরা পুরুষ টেস্ট ক্রিকেটারের পুরস্কারের নাম বদলে প্রয়াত ক্রিকেটার শেন ওয়ার্নের নামে রাখা হল। এখন থেকে এই পুরস্কারের নাম হবে 'শেন ওয়ার্ন পুরস্কার'। অস্ট্রেলিয়া ও দক্ষিণ আফ্রিকার মধ্যে বক্সিং ডে টেস্ট চলার সময় সিএ ও এসিএ এই ঘোষণা করেছে। প্রসঙ্গত উল্লেখ্য, ২০২২ সালের ৪ মার্চ তাইল্যান্ডের কোহ সামুই দ্বীপে ছুটি কাটানোর সময় হৃদরোগে আক্রান্ত হয়ে মারা যান সর্বকালের সেরা এই স্পিনার।

☛ এরপর আগামী সপ্তাহে

সঙ্কলক : পল্লবী দেওয়ান

বাংলায় প্রথম বন্দে ভারত এক্সপ্রেস

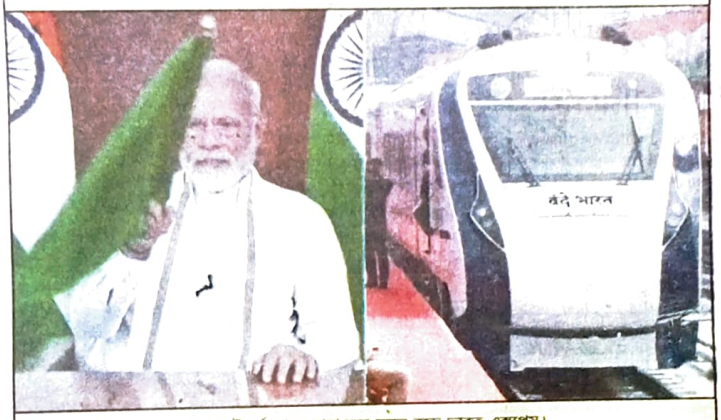

৩০ ডিসেম্বর, আহমেদাবাদ থেকে ভার্চুয়ালি, বাংলার প্রথম বন্দে ভারত এক্সপ্রেস ট্রেনের উদ্বোধন করলেন প্রধানমন্ত্রী নরেন্দ্র মোদী। উদ্বোধনী অনুষ্ঠানে উপস্থিত ছিলেন কেন্দ্রীয় রেলমন্ত্রী অশ্বিনী কুমার বৈষ্ণব, রাজ্যপাল সি.ভি.আনন্দ বোস ও রাজ্যের মুখ্যমন্ত্রী মমতা বন্দ্যোপাধ্যায়। রাজ্যের প্রথম তথা দেশের সপ্তম বন্দে ভারত এক্সপ্রেস এটি। একনজরে এই ট্রেনের খুঁটিনাটি।

❑ হাওড়া স্টেশনের ২২ নম্বর প্ল্যাটফর্ম থেকে যাত্রা শুরু করল বন্দে ভারত এক্সপ্রেস।

❑ নিউ জলপাইগুড়ির উদ্দেশ্যে রওনা হল আপ ২২৩০১ হাওড়া-নিউ জলপাইগুড়ি বন্দে ভারত এক্সপ্রেস।

❑ এই ট্রেনে হাওড়া থেকে নিউ জলপাইগুড়ি পৌঁছাতে সময় লাগবে মোট সাড়ে ৭ ঘন্টা।

❑ হাওড়া স্টেশন থেকে নিউ জলপাইগুড়ির উদ্দেশ্যে ভোর ৫টা ৫৫ মিনিটে এই ট্রেন ছাড়বে। নিউ জলপাইগুড়ি পৌঁছাবে দুপুর ১টা ২০ মিনিটে। মাঝে বোলপুর (৭টা ৪৩ মিনিটে), মালদহ টাউন (১০টা ৩২ মিনিটে) ও বরসৌইয়ে (১১টা ৫০ মিনিটে) ট্রেন থামবে।

❑ আবার ডাউন ২২৩০২ বন্দে ভারত এক্সপ্রেস নিউ জলপাইগুড়ি স্টেশন থেকে হাওড়ার উদ্দেশ্যে ছাড়বে দুপুর ৩টে ৫ মিনিটে। হাওড়ায় পৌঁছাবে রাত ১০টা ৩৫ মিনিটে। মাঝে বরসৌই (৪টে ৪৪ মিনিটে), মালদহ টাউন (৫টা ৫০ মিনিটে) ও বোলপুরে (৮টা ২২ মিনিটে) ট্রেন থামবে।

❑ সপ্তাহে ৬ দিন চলবে এই ট্রেন। বুধবার ২ প্রান্ত থেকেই এই ট্রেনের চলাচল বন্ধ থাকবে।

❑ বন্দে ভারত এক্সপ্রেসের গতিবেগ ঘন্টায় সর্বাধিক ১৮০ কিলোমিটার। তবে, রেললাইনের কারণে হাওড়া-নিউ জলপাইগুড়ি রুটে এই ট্রেনের সর্বোচ্চ গতিবেগ ঘন্টায় ১৩০ কিলোমিটার পেরোবে না বলে মনে করা হচ্ছে। এই গতিবেগও সবজায়গায় এক থাকবে না।

❑ এই ট্রেনে ২ ধরনের কামরার ব্যবস্থা থাকছে। একটি হল এসি চেয়ার কার ও অন্যটি হল এক্সিকিউটিভ চেয়ার কার।

❑ আইআরসিটিসি'র তথ্য অনুযায়ী, এই ট্রেনের এসি চেয়ার কারের ভাড়া ১,৫৬৫ টাকা ও এক্সিকিউটিভ চেয়ার কারের ভাড়া ২,৮২৫ টাকা।

❑ চালকের জন্য ২টি-সহ মোট ১৬টি কামরা রয়েছে ট্রেনটিতে।

❑ এই ট্রেনে থাকছে মোট ১০৬টি সিসিটিভি ক্যামেরা, বসার আসনের নীচে প্রত্যেক যাত্রীর জন্য থাকছে আলাদা মোবাইল চার্জিং পয়েন্ট, রিডিং লাইটের সুবিধা-সহ আরও অত্যাধুনিক সুযোগ-সুবিধা। এছাড়াও থাকছে স্লাইডিং ফুটস্টেপ ও মেট্রো রেকের মতোই অটোমেটিক দরজা।

❑ যাত্রীদের জন্য এই ট্রেন পরিষেবা চালু হয়েছে ১ জানুয়ারি থেকে।

❑ হাওড়া-নিউ জলপাইগুড়ি বন্দে ভারত এক্সপ্রেস প্রথম চালাচ্ছেন অনিল কুমার। যিনি গত ৩২ বছর ধরেই ট্রেনের চালক হিসাবে দায়িত্ব পালন করেছেন। সহকারী লোকো পাইলট হিসাবে তাঁর সঙ্গে ছিলেন কমলেশ কুমার।

❑ এর আগে, সারা দেশে মোট ৬টি বন্দে ভারত এক্সপ্রেস চালু হলেও, কলকাতা তথা পূর্ব ভারতের জন্য এটিই প্রথম বন্দে ভারত এক্সপ্রেস।

❑ ২০১৯ সালে প্রথমবার বন্দে ভারত এক্সপ্রেস ট্রেন চালু করেছিল ভারতীয় রেল।

❑ প্রসঙ্গত উল্লেখ্য, বন্দে ভারত এক্সপ্রেসের প্রথম ৬টি রুট রয়েছে দিল্লি থেকে বারাণসী, দিল্লি থেকে কাটরা, গান্ধীনগর থেকে মুম্বই, নয়া দিল্লি থেকে হিমাচল প্রদেশের অম্ব অন্দৌরা, চেন্নাই থেকে মহীশউর ও বিলাসপুর থেকে নাগপুর।

এয়ারপোর্ট অথরিটিতে

১ পাতার পর

২৭ বছরের মধ্যে অর্থাৎ, জন্ম-তারিখ হতে হবে ২-১-১৯৯৫ থেকে ১-১-২০০৪'এর মধ্যে। তপশিলীরা ৫ বছর, ও.বি.সি.'রা ৩ বছর বয়সে ছাড় পাবেন। চাকরি হবে ৩ বছরের চুক্তিতে।

মূল মাইনে : বেসিক পে ১৫,০০০ টাকা। এছাড়াও হাউস রেন্ট অ্যালাউন্স ৯%/১৮%/২৭%, যাতায়াত খরচ ২,০০০ টাকা, মেডিক্যাল আউটডোর ১,০০০ টাকা, ধোবী ভাতা ২,০০০ টাকা, স্ত্রিনার ভাতা ২,০০০ টাকা, এ.ভি.এস.ই.সি. ভাতা ২,৫০০ টাকা, স্পেশাল ভাতা ২৫০ টাকা। বার্ষিক ইনক্রিমেন্ট ৩%।

শূন্যপদ : ৪০০টি (প্যান ইন্ডিয়া)।

প্রার্থী বাছাই পদ্ধতি : প্রার্থী বাছাই হবে ইন্টারভিউয়ের মাধ্যমে। তারপর হবে ডাক্তারি পরীক্ষা।

দরখাস্ত করার পদ্ধতি : দরখাস্ত করবেন অনলাইনে, এই ওয়েবসাইটে : www.aaiclas.aero অনলাইনে দরখাস্ত করার আগে CHSL/CGL পরীক্ষার (২০১৯/২০২০/২০২১ সালের) টায়ার- I-এর রেজাল্ট কার্ড, এক্সকার তোলা ১ কপি পাশপোর্ট মাপের রঙিন ফটো (২০ কেবির মধ্যে) আর সিগনেচার (২০ কেবির মধ্যে) স্ক্যান করে নেবেন। প্রথমে ওপরের ওই ওয়েবসাইটে গিয়ে যাবতীয় তথ্য দিয়ে সাবমিট করলেই নাম রেজিস্ট্রেশন হয়ে যাবে। তারপর সিস্টেম জেনারেটেড অ্যাপ্লিকেশন ফর্ম প্রিন্ট করে নেবেন।

Karmasangsthan

স্টাফ সিলেকশনের

■ পশ্চিমবঙ্গ স্টাফ সিলেকশন কমিশন গঠন হয়েছে কি? নতুন বিজ্ঞপ্তি কবে বেরোবে? — বিশ্বজিৎ বিশ্বাস, ডাবোলা, উত্তর দিনাজপুর।

■■ পশ্চিমবঙ্গ স্টাফ সিলেকশন কমিশন নতুনভাবে গঠিত হয়েছে। আগের থেকে ঢেলে সাজানো হয়েছে। এবছরই পশ্চিমবঙ্গ স্টাফ সিলেকশন কমিশনের মাধ্যমে নিয়োগ হবে।

■ কম্বাইন্ড হায়ার সেকেন্ডারি লেভেলের বিজ্ঞপ্তি বেরিয়েছে কি? শিক্ষাগত যোগ্যতা ও বয়স জানাবেন। — রীতা ঘোষ, বড়জাগুলিয়া, নদিয়া। কাজল মণ্ডল, হাবড়া, উত্তর ২৪ পরগনা।

■■ কেন্দ্রীয় সরকারের বিভিন্ন মন্ত্রকালয়, বিভাগ ও অফিসে গ্রুপ-সি'র জন্য 'লোয়ার ডিভিশন ক্লার্ক / জুনিয়র সেক্রেটারিয়েট অ্যাসিস্ট্যান্ট' ও 'ডাটা এন্ট্রি অপারেটর' পদে ৪,৫০০ জন ছেলেমেয়ে নেওয়ার জন্য ২০২২ সালের কম্বাইন্ড হায়ার সেকেন্ডারি লেভেল-এর বিজ্ঞপ্তি গত বছর বেরিয়েছে। দরখাস্ত করার শেষ তারিখ ৪ জানুয়ারি। উচ্চমাধ্যমিক পাশ ছেলেমেয়েরা কম্পিউটারে ইংরিজি টাইপিংয়ে মিনিটে অন্তত ৩৫টি শব্দ তোলার গতি থাকলে কিংবা প্রতি ঘন্টায় ১০,৫০০ কী ডিপ্রেশনে গতি থাকলে 'লোয়ার ডিভিশন অ্যাসিস্ট্যান্ট/ জুনিয়র সেক্রেটারিয়েট অ্যাসিস্ট্যান্ট' পদের জন্য আবেদন করতে পারেন। উচ্চমাধ্যমিক পাশ ছেলেমেয়েরা কম্পিউটারে ডাটা এন্ট্রির কাজে ঘন্টায় অন্তত ৮,০০০ কী ডিপ্রেশনে গতি থাকলে 'ডাটা এন্ট্রি অপারেটর (ডাটা এন্ট্রি অপারেটর গ্রেড-এ কম্পাট্রোলার অ্যান্ড অডিটর জেনারেল অফ ইন্ডিয়া ছাড়া) পদের জন্য যোগ্য। অঙ্ক অন্যতম বিষয় হিসাবে নিয়ে সায়েন্স শাখায় উচ্চমাধ্যমিক পাশ ছেলেমেয়েরা কম্পিউটারে ডাটা এন্ট্রির কাজে ঘন্টায় অন্তত ১৫,০০০ কী ডিপ্রেশনে গতি থাকলে 'ডাটা এন্ট্রি অপারেটর গ্রেড-এ কম্পাট্রোলার অ্যান্ড অডিটর জেনারেল অফ ইন্ডিয়া' পদের জন্য আবেদন করতে পারেন। বয়স হতে হবে ০১-০১-২০২২'র হিসাবে ১৮ থেকে ২৭ বছরের মধ্যে। প্রার্থী বাছাইয়ের জন্য দু'টি পর্যায়ের পরীক্ষা হবে। প্রথম পর্যায়ের কম্পিউটার বেসড পরীক্ষা হবে ফেব্রুয়ারি-মার্চ নাগাদ। দ্বিতীয় পর্যায়ের কম্পিউটার বেসড পরীক্ষা কবে হবে তা পরে জানানো হবে।

এই পরীক্ষায় অবজেক্টিভ মাল্টিপল চয়েজ টাইপের ২০০ নম্বরের ১০০টি প্রশ্ন হবে এই ৪টি পার্টে : (ক) জেনারেল ইন্টেলিজেন্স - ৫০ নম্বরের ২৫টি প্রশ্ন, (খ) ইংলিশ ল্যাঙ্গোয়েজ (বেসিক নলেজ) - ৫০ নম্বরের ২৫টি প্রশ্ন, (গ) কোয়ান্টিটেটিভ অ্যাপ্টিটিউড (বেসিক অ্যারিথমেটিক স্কিল) - ৫০ নম্বরের ২৫টি প্রশ্ন, (ঘ) জেনারেল অ্যাওয়ারনেস - ৫০ নম্বরের ২৫টি প্রশ্ন। সময় ৬০ মিনিট। প্রশ্ন হবে ইংরিজি ও হিন্দিতে। লিখিত পরীক্ষায় নেগেটিভ মার্কিং আছে। সফল হলে দ্বিতীয় পর্যায়ের পরীক্ষা। দ্বিতীয় ধাপের (দ্বিতীয় টায়ার) পরীক্ষায় থাকবে ৩টি পেপার। প্রথম পেপারে সেশন-।'এ থাকবে ৩টি সেকশন। সেকশন-১'এ থাকবে ১৮০ নম্বরের ৬০টি প্রশ্ন। এইসব বিষয়ে : (ক) ম্যাথমেটিক্যাল এবিলিটি- ৩০টি প্রশ্ন, (খ) রিজনিং অ্যান্ড জেনারেল ইন্টেলিজেন্স-৩০টি প্রশ্ন। প্রতিটি প্রশ্নে থাকবে ৩ নম্বর। সেকশন-২'এ থাকবে ১৮০ নম্বরের ৬০টি প্রশ্ন। এইসব বিষয়ে : (ক) ইংলিশ ল্যাঙ্গোয়েজ ও কমপ্রিহেনশন-৪০টি প্রশ্ন, (খ) জেনারেল অ্যাওয়ারনেস - ২০টি প্রশ্ন। প্রতিটি প্রশ্নে থাকবে ৩ নম্বর। সেকশন -১ ও সেকশন -২-এ সময় থাকবে ১ ঘন্টা। সেকশন-৩'এ থাকবে ৪৫ নম্বরের ১৫টি প্রশ্ন কম্পিউটার নলেজ মডিউল-১। প্রতিটি প্রশ্নে থাকবে ৩ নম্বর। সময় ১৫ মিনিট। দ্বিতীয় ধাপের (সেকেন্ড টায়ার) পরীক্ষা কবে হবে তা পরে জানানো হবে।

ওপরের ওইসব পেপারেই প্রশ্ন হবে অবজেক্টিভ মাল্টিপল চয়েজ টাইপের। প্রথম ও দ্বিতীয় ধাপের পরীক্ষায় নেগেটিভ মার্কিং আছে। টায়ার-।'এর বেলায় প্রতিটি প্রশ্নের ভুল উত্তর দিলে প্রাপ্ত নম্বর থেকে ০.৫০ নম্বর কাটা হবে। টায়ার-।।'এর বেলায় সেকশন-১, সেকশন-২ ও সেকশন -৩'এর মডিউল-১'এর প্রতিটি প্রশ্নের ভুল উত্তরের জন্য প্রাপ্ত নম্বর থেকে ১ নম্বর কাটা হবে।

সেকশন-।।।-তে থাকবে স্কিল টেস্ট বা, টাইপিং টেস্ট। ডাটা এন্ট্রি অপারেটর পদের বেলায় ১৫ মিনিটের স্কিল টেস্ট হবে আর লোয়ার ডিভিশন ক্লার্ক বা, জুনিয়র সেক্রেটারিয়েট অ্যাসিস্ট্যান্ট পদের বেলায় ১৫ মিনিটের টাইপিং টেস্ট হবে। পরীক্ষা সংক্রান্ত আরো বিস্তারিত তথ্য পাবেন এই ওয়েবসাইটে : www.ssc.nic.in

পি.এস.সি.'র

■ *কৃষি প্রযুক্তি সহায়ক পদের জন্য বয়স, শিক্ষাগত যোগ্যতা জানাবেন। — রাজু অধিকারী, পিপলি, গাইঘাটা, উত্তর ২৪ পরগনা।*

■■ যে কোনো শাখায় উচ্চমাধ্যমিক পাশ ছেলেমেয়েরা আবেদন করতে পারেন। গ্র্যাজুয়েট বা, পোস্ট গ্র্যাজুয়েট ছেলেমেয়েরাও আবেদনের যোগ্য। বাংলা ভাষায় লিখতে, বলতে ও পড়তে জানা দরকার। বয়স হতে হবে ১৮ থেকে ৩৭ বছরের মধ্যে।

■ *মোটর ভেহিক্যাল ইন্সপেক্টর (নন-টেকনিক্যাল) পদের পরীক্ষা কবে হয়? এই পরীক্ষার জন্য শিক্ষাগত যোগ্যতা, বয়স, প্রার্থী বাছাই পদ্ধতি জানাবেন। কবে বিজ্ঞপ্তি বেরোবে? — মিলন দত্ত, ত্রিবেণী, হুগলি।*

■■ রাজ্য সরকারের পরিবহণ দফতরে কাজের জন্য 'মোটর ভেহিক্যাল ইন্সপেক্টর (নন-টেকনিক্যাল)' পদে প্রতি বছরই প্রায় লোক নেওয়া হয়। যে কোনো শাখার গ্র্যাজুয়েটরা আবেদন করতে পারেন। শরীরের মাপজোখ হতে হবে লম্বায় অন্তত ১৭০ (তপশিলী উপজাতি ও পাহাড়ি এলাকার প্রার্থীদের বেলায় ১৬০) সেমি, বুকের ছাতি না-ফুলিয়ে ৮১ সেমি ও ফুলিয়ে ৮৬ সেমি। মোটর মেকানিজম ও ড্রাইভিংয়ের কাজে জ্ঞান থাকলে ভালো হয়। বয়স হতে হবে ৩১ বছরের মধ্যে। তপশিলী সম্প্রদায়ের প্রার্থীরা ৫ বছর, অন্যান্য অনগ্রসর সম্প্রদায়ের প্রার্থীরা ৩ বছর, দৈহিক প্রতিবন্ধীরা (৪০% ও তার বেশি হলে) ১৩ বছর ও প্রাক্তন সমরকর্মীরা যথারীতি বয়সের ছাড় পাবেন। মূল মাইনে : ৭,১০০-৩৭,৬০০ টাকা ও গ্রেড পে ৩,৯০০ টাকা। প্রার্থী বাছাই করবে 'পশ্চিমবঙ্গ পাবলিক সার্ভিস কমিশন'। প্রথমে স্ক্রিনিং টেস্ট / লিখিত পরীক্ষা হয়। সফল হলে ইন্টারভিউ। ২০০ নম্বরের পরীক্ষায় ১০০টি প্রশ্ন হবে এইসব বিষয়ে : (১) সায়েন্স ও হিউম্যানিটিজ -সহ জেনারেল স্টাডিজ ৭৫টি প্রশ্ন, (২) অ্যারিথমেটিক ২৫টি প্রশ্ন। প্রশ্ন হবে মাধ্যমিক মানের। সময় থাকবে দেড় ঘন্টা। এরপর হবে ৫০ নম্বরের পার্সোন্যালিটি টেস্ট। বিজ্ঞপ্তি বেরোলে বিস্তারিত তথ্য 'কর্মসংস্থানে' দেওয়া হয়। এছাড়াও পাবেন এই ওয়েবসাইটে : www.pscwbapplication.in

প্রাইমারি টিচারের

■ *সি-টেট পাশরা কি প্রাইমারির ইন্টারভিউয়ের জন্য যোগ্য? — নুপুর বিশ্বাস, বাদামতলা, খড়গপুর, মেদিনীপুর।*

■■ কলকাতা হাই কোর্টের নির্দেশে 'সি-টেট' পাশরা প্রাইমারির ইন্টারভিউয়ের জন্য যোগ্য। এমনই নির্দেশ কলকাতা হাই কোর্টের। সম্প্রতি প্রাথমিক শিক্ষা পর্ষদ এক বিজ্ঞপ্তিতে জানায়, 'সি-টেট' পাশরা প্রাইমারির ইন্টারভিউয়ের জন্য দরখাস্ত করতে পারবেন। খুব শিগগিরই ওঁদের দরখাস্ত নেওয়া হবে।

■ *২০১৭ সালের 'টেট'এ সফল যাঁদের বয়স ৪০ বছরের বেশি হয়ে গেছে, তাঁরা কি এবারের প্রাইমারির ইন্টারভিউয়ের জন্য দরখাস্ত করতে পারবে? — মনিকা দাস, বহরমপুর, মুর্শিদাবাদ।*

■■ হ্যাঁ, পারবেন। ২০১৭ সালের প্রাইমারি 'টেট' পরীক্ষায় যাঁরা কোয়ালিফাই করেছেন কিন্তু বয়স ৪০ বছরের বেশি হয়ে গেছে, তাঁরাও এবার প্রাইমারির ইন্টারভিউয়ের জন্য দরখাস্ত করতে পারবেন। ১২-৫-২০১৭ থেকে ২৭-১২-২০২২'এর মধ্যে যে সব প্রার্থী ২০১৭ সালের প্রাইমারি 'টেট' পাশ করেছেন কিন্তু বয়স ৪০ বছরের বেশি হয়ে গেছে, তাঁরাও ২০২২ সালের প্রাইমারি টিচার নিয়োগের পরীক্ষায় অর্থাৎ, ইন্টারভিউয়ে অংশ নিতে পারবেন। ওইসব প্রার্থীরা অনলাইনে কবে থেকে দরখাস্ত করতে পারবেন সে বিষয়ে বিস্তারিত তথ্য ওয়েবসাইটে দেওয়া হবে। পশ্চিমবঙ্গ প্রাথমিক শিক্ষা পর্ষদ ২৭ ডিসেম্বর এক বিজ্ঞপ্তিতে একথা জানায়।

পশ্চিমবঙ্গ পুলিশে

■ *পশ্চিমবঙ্গ পুলিশ ও কলকাতা পুলিশের সাব-ইন্সপেক্টর পদের জন্য বয়স, শিক্ষাগত যোগ্যতা ও শরীরের মাপজোখ কেমন থাকা দরকার? — মনোজিৎ ঘোষ, ন'পাড়া, বারাসাত, উত্তর ২৪ পরগনা।*

■■ যেকোনো শাখার গ্র্যাজুয়েট ছেলেমেয়েরা ২০ থেকে ২৭ বছরের মধ্যে বয়স থাকলে কলকাতা ও রাজ্য পুলিশের সাব-ইন্সপেক্টর পদের জন্য আবেদন করতে পারেন।

পশ্চিমবঙ্গ পুলিশের 'সাব-ইন্সপেক্টর (আন-আর্মড)' পদের বেলায় শরীরের মাপজোখ হতে হবে ছেলেদের বেলায় লম্বায় অন্তত ১৬৭ (তপশিলী উপজাতিদের বেলায় ১৬০) সেমি, ওজন অন্তত ৫৬ (তপশিলী উপজাতিদের বেলায় ৫২ কেজি) আর বুকের ছাতি না-ফুলিয়ে ৭৪ (তপশিলী উপজাতিদের বেলায় ৭১ সেমি) ও ৫ সেমি প্রসারণক্ষম হতে হবে। পশ্চিমবঙ্গ পুলিশের 'সাব-ইন্সপেক্টর (আর্মড)' পদের বেলায় শরীরের মাপজোখ হতে হবে ছেলেদের বেলায় লম্বায় অন্তত ১৭৩ (তপশিলী উপজাতিদের বেলায় ১৬৩) সেমি, ওজন অন্তত ৬০ (তপশিলী উপজাতিদের বেলায় ৫৪ কেজি) আর বুকের ছাতি না-ফুলিয়ে ৮১ (তপশিলী উপজাতিদের বেলায় ৭৬ সেমি) ও ৫ সেমি প্রসারণক্ষম হতে হবে।

পশ্চিমবঙ্গ পুলিশের 'লেডি সাব-ইন্সপেক্টর (আন-আর্মড)' পদের বেলায় শরীরের মাপজোখ হতে হবে লম্বায় অন্তত ১৬০ (তপশিলী উপজাতিদের বেলায় ১৫৫) সেমি, ওজন অন্তত ৪৮ (তপশিলী উপজাতিদের বেলায় ৪৫) কেজি। কলকাতা পুলিশের 'সাব-ইন্সপেক্টর' পদের জন্য শরীরের মাপজোখ হতে হবে ছেলেদের বেলায় লম্বায় অন্তত ১৬৭ সেমি, ওজন অন্তত ৫৬ কেজি আর বুকের ছাতি না-ফুলিয়ে ৭৪ সেমি ও ৫ সেমি প্রসারণক্ষম হতে হবে। 'লেডি-সাব-ইন্সপেক্টর' পদের জন্য শরীরের মাপজোখ হতে হবে মেয়েদের বেলায় লম্বায় অন্তত ১৬০ সেমি আর ওজন অন্তত ৪৮ কেজি।

'সার্জেন্ট' পদের জন্য ছেলেদের বেলায় লম্বায় অন্তত ১৭৩ সেমি, ওজন অন্তত ৬০ কেজি আর বুকের ছাতি না-ফুলিয়ে ৮১ সেমি ও ৫ সেমি প্রসারণক্ষম হতে হবে। মহিলারা এই পদে যোগ্য নন।

■ *পশ্চিমবঙ্গ পুলিশের কনস্টেবল পদের বয়সসীমা ২৭ বছর থেকে বাড়িয়ে ৩০ বছর হবে বলে মুখ্যমন্ত্রী জানিয়েছিলেন। কবে থেকে নতুন বয়স কার্যকরী হবে? — বর্ণালী ব্যানার্জী, আখিরা, রামপুরহাট, বীরভূম।*

■■ এবছর কনস্টেবল পদের নতুন যে বিজ্ঞপ্তি বেরোবে তাতে নতুন বয়স কার্যকরী হবে।

রেলে চাকরির

■ *রেলের গ্রুপ-ডি ও এন.টি.পি.সি.'র নতুন বিজ্ঞপ্তি কবে বেরোবে? — প্রদীপ সরকার, নদিয়া।*

■■ এবছরের মাঝামাঝি নাগাদ নতুন বিজ্ঞপ্তি বেরোনোর সম্ভাবনা আছে।

■ *রেলের গ্রুপ-ডি পদের লিখিত পরীক্ষার ফল বেরিয়েছে কি? — অর্পণ মান্নি, গোপালনগর, কলাণ্ডা, উত্তর ২৪ পরগনা।*

■■ হ্যাঁ, ফল বেরিয়েছে।

রাজ্য ও কেন্দ্রীয় সরকারের যেসব পদে এখনো দরখাস্ত করতে পারবেন

রাজ্য ও কেন্দ্রীয় সরকারের বিভিন্ন দফতরে লোক নেওয়ার খবর বেরোলেই তা যথাসময়ে 'কর্মসংস্থান'এ দেওয়া হয়। অনেক ক্ষেত্রে দেখা যায়, প্রার্থী সেই সংখ্যা সংগ্রহ করতে না পারার জন্য দরখাস্ত করতে পারেন না। তাই প্রার্থীদের সুবিধার জন্য এখনো কোন কোন পদে দরখাস্ত করার সুযোগ আছে, তা এক নজরে দেওয়া শুরু হল।

পদ	যোগ্যতা	শূন্যপদ	শেষ তারিখ	ওয়েবসাইট
দুর্গাপুর স্টিল প্ল্যান্টে টেকনিশিয়ান	ITI ও ডিপ্লোমা	৫৯	৭-১-২৩	www.sail.co.in
এয়ারপোর্টস অথরিটিতে জুনিয়র এক্সিকিউটিভ	গ্র্যাজুয়েট	৫৯৬	১১-১-২৩	www.airportsindia.org.in
কোলফিল্ডে সার্ভেয়র	ডিপ্লোমা	২৯৫	২৩-১-২৩	www.mahanadicoal.in
মধ্য রেলে অ্যাপ্রেন্টিস	মাধ্যমিক, ITI	১৩৫	১৫-১-২৩	www.rrccr.com
নিউক্লিয়ার পাওয়ার কর্পোঃ অ্যাসিস্ট্যান্ট, স্টেনো	ডিপ্লোমা, আই.টি.আই.	৮৬	৬-১-২৩	www.npcilcareers.co.in
আই.আই.টি. কানপুরে জুনিয়র টেকনিশিয়ান	ডিগ্রি ও ডিপ্লোমা	১০০	৯-১-২৩	www.iitk.ac.in/infocell/recruitment
মুর্শিদাবাদ জেলায় অঙ্গনওয়াড়ি কর্মী ও সহায়িকা	এইট পাশ ও মাধ্যমিক	-	৭-১-২৩	www.recruitmentmurshidabad.in
বীরভূম জেলায় আশাকর্মী	মাধ্যমিক	২৩২	২০-১-২৩	www.birbhum.nic.in
রাজ্যে ভেটেরিনারি অফিসার	গ্র্যাজুয়েট	১৫৮	২০-২-২৩	www.pscwbapplication.in
জবলপুর ক্যান্টনমেন্ট বোর্ডে গ্রুপ-ডি	এইট, মাধ্যমিক	৪৪	৮-১-২৩	www.mponline.gov.in
এয়ারপোর্টস অথরিটিতে জুনিয়র এক্সিকিউটিভ	ডিগ্রি	৩৫৬	২১-১-২৩	www.aai.aero
ন্যাশনাল টেকনিক্যাল রিসার্চ অর্গানাইজেশনে অ্যাসিস্ট্যান্ট	ডিগ্রি	১৮২	২১-১-২৩	https://recruit-ndl.neilit.gov.in
ইসরোতে অ্যাসিস্ট্যান্ট, ক্লার্ক স্টেনোগ্রাফার	ডিগ্রি	৫২৬	৯-১-২৩	www.isro.gov.in
পোর্ট ট্রাস্টে অ্যাপ্রেন্টিস	মাধ্যমিক ও ITI	৫০	১০-১-২৩	www.apprenticeshipindia.org
ইউ.পি.এস.সি.'র এন.ডি.এ. পরীক্ষার মাধ্যমে আর্মি, নেভিতে অফিসার	উচ্চমাধ্যমিক	৩৯৫	১০-১-২৩	www.upsconline.nic.in
ইউ.পি.এস.সি.'র সি.ডি.এস. পরীক্ষার মাধ্যমে আর্মি, নেভিতে অফিসার	গ্র্যাজুয়েট	৩৪১	১০-১-২৩	www.upsconline.nic.in
বার্ণপুর স্টিল প্ল্যান্টে টেকনিশিয়ান	ডিপ্লোমা আই.টি.আই.	১৩৩	১০-১-২৩	www.sail.co.in

জিজ্ঞাসা

সাম্প্রতিক তথ্যে ভরা

চাকরির পরীক্ষার কোনো প্রশ্ন আছে? দরখাস্ত করেও কোনো খবর পাচ্ছেন না, নাকি পরীক্ষা দিয়েও ফল কবে বেরোবে জানতে পারছেন না? দরখাস্ত বাতিল হয়ে যাবে কিনা ভাবছেন? কবে, কোথায় পরীক্ষা হবে? কী কী বিষয় থাকবে? অ্যাডমিট কার্ড এখনো পাননি, কবে পাবেন বুঝতে পারছেন না? বিজ্ঞপ্তি কবে বেরোবে? কোথায় যোগাযোগ করবেন? এইসব প্রশ্নের উত্তর জানতে এইসব সাত-সতেরো প্রশ্নের উত্তর ধারাবাহিকভাবে দিচ্ছেন রঞ্জিৎ ঘোষ।

এই বিভাগে উত্তর পেতে হলে E-mail করুন এই নম্বরে : karmajiggasa@gmail.com ই-মেলে নিজের নাম, পুরো ঠিকানা, ফোন নম্বর উল্লেখ করবেন।

Karmasangsthan

GENERAL KNOWLEDGE

1. The capital of Pakistan till 1959 was :
(a) Islamabad (b) Karachi (c) Lahore (d) Hyderabad

2. The author of the book "India Wins Freedom : The Complete Version" is :
(a) Kuldeep Nayyar (b) Maulana Abul Kalam Azad (c) Jawahar Lal Nehru (d) Indira Gandhi

3. What is quorum required for convening the Lok Sabha?
(a) $\frac{1}{6}$ th (b) $\frac{1}{8}$ th (c) $\frac{1}{10}$ th (d) $\frac{1}{5}$ th

4. In the Parliamentary form of Government "He is the first among equals". Who is he?
(a) President (b) Prime Minister (c) Leader of Opposition (d) Speaker of lower house

5. Gandhiji's movement of boycotting the foreign goods aimed at :
(a) Full independence (b) Creating anti-British sentiment (c) Promotion of welfare state (d) Promotion of cottage industries

6. What is the maximum age limit prescribed for the post of the President of India ?
(a) 58 years (b) 60 years (c) 62 years (d) There is no maximum age limit

7. The author of the book 'The Story of My Experiments With Truth' is :
(a) Maulana Abul Kalam Azad (b) Govind Ballabh Pant (c) Mahatma Gandhi (d) Tara Ali Baig

8. The relationship between the value of money and the price level in an economy is :
(a) Direct (b) Inverse (c) Proportional (d) Stable

9. Depreciation equal to :
(a) Gross National Product - Net National Product (b) Net National Product - Gross National Product (c) Gross National Product - Personal Income (d) Personal Income - Personal Taxes

10. Which one of the following rivers forms an estuary?
(a) Narmada (b) Kaveri (c) Krishna (d) Mahanadi

11. The Nagarjuna Sagar Dam is constructed on the river
(a) Krishna (b) Chambal (c) Kosi (d) Sutlej

12. Who said 'Swaraj is my birthright and I shall have it'?
(a) Mahatma Gandhi (b) Bal Gangadhar Tilak (c) Gopal Krishna Gokhale (d) Bhimrao Ramji Ambedkar

13. 'Charak' was the famous court physician of :
(a) Harsha (b) Chandragupta Maurya (c) Ashoka (d) Kanishka

14. The resources which can be used continuously, year-after-year are called :
(a) Biotic (b) Abiotic (c) Non-renewable (d) Renewable

15. The coast that belongs to Kerala known as :
(a) Konkan Coast (b) Malabar Coast (c) Coromandel Coast (d) Canara Coast

16. Great Stupa at Sanchi is in :
(a) Uttar Pradesh (b) Madhya Pradesh (c) Arunachal Pradesh (d) Andhra Pradesh

17. Why do birds not have respiratory trouble at the time of flying at high altitude?
(a) Their lungs are very large (b) They fly inactively (c) They have extra air sacs (d) They use less oxygen

18. After the Chauri-Chaura incident, Gandhiji suspended the :
(a) Civil Disobedience Movement (b) Khilafat Movement (c) Non-Cooperation Movement (d) Quit India Movement

19. Refrigerators keep food unspoiled because :
(a) at its low temperature, bacteria and moulds are inactive (b) at its low temperature, the germs are killed (c) at its low temperature, the germs are frozen (d) it sterilized the food

20. Select the one which is not a mixture.
(a) Air (b) Gasoline (c) LPG (d) Distilled water

MATHEMATICS

৮ কেন্দ্রীয় বাহিনীর কনস্টেবল

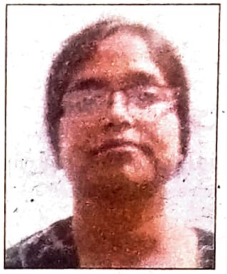

কেন্দ্রীয় সরকারের স্বরাষ্ট্র মন্ত্রকের অধীন বর্ডার সিকিউরিটি ফোর্স, সেন্ট্রাল ইন্ডাস্ট্রিয়াল সিকিউরিটি ফোর্স, ইন্দো-তিব্বত সীমান্ত পুলিশ, সশস্ত্র সীমা বল ও সেক্রেটারিয়েট সিকিউরিটি ফোর্স (এস.এস.এফ.)'এ 'কনস্টেবল (জেনারেল ডিউটি)' পদে আর অসম রাইফেলসে 'রাইফেলম্যান (জেনারেল ডিউটি)' আর 'নারকোটিক্স কন্ট্রোল ব্যুরোতে (সেপাই)' পদে ৪৫২৮৪ জন ছেলেমেয়ে নেওয়া হচ্ছে। প্রার্থী বাছাইয়ের জন্য প্রথমে 'কম্পিউটার বেসড পরীক্ষা (সি.বি.ই.)' হবে ১০ জানুয়ারি থেকে ১৪ ফেব্রুয়ারি। এই পরীক্ষায় ১৬০ নম্বরের ৮০টি অবজেক্টিভ মাল্টিপল চয়েজ টাইপের প্রশ্ন হবে এইসব বিষয়ে : (১) পার্ট-এ : জেনারেল ইন্টেলিজেন্স অ্যান্ড রিজনিং - ৪০ নম্বরের ২০টি প্রশ্ন, (২) পার্ট-বি : জেনারেল নলেজ অ্যান্ড জেনারেল অ্যাওয়ারনেস - ৪০ নম্বরের ২০টি প্রশ্ন, (৩) পার্ট-সি : এলিমেন্টারি ম্যাথমেটিক্স - ৪০ নম্বরের ২০টি প্রশ্ন, (৪) পার্ট-ডি : ইংরিজি /হিন্দি - ৪০ নম্বরের ২০টি প্রশ্ন। সময় থাকবে ১ ঘণ্টা। পরীক্ষায় প্রশ্ন হবে ইংরিজি, হিন্দিতে। প্রশ্ন হবে মাধ্যমিক মানের। এই পরীক্ষায় যেমন ধরনের প্রশ্ন এবার আসার সম্ভাবনা তেমনই ১ সেট প্রশ্নোত্তর নিয়ে আলোচনা করছেন চাকরির পরীক্ষায় বিশেষজ্ঞ শুচিস্মিতা দে।

(a) 164 (b) 152 (c) 156 (d) None of these

22. 3352 + 3331 + 3109 + 3456 = 28810 - ?
(a) 13748 (b) 15602 (c) 13478 (d) 15562

23. A trader sells 40 metres of cloth for Rs. 8,200 at a profit of Rs. 25 per meters of cloth. How much profit will the trader earn on 40 meters of cloth?
(a) Rs. 950 (b) Rs. 1,500 (c) Rs. 1,000 (d) Rs. 1,200

24. What approximate value should come in place of the question mark (?) in the following question?
$(35^2 \times 25) \div 185 = ?$
(a) 150 (b) 175 (c) 160 (d) 165

25. Mr Pandit divided an amount of Rs. 1,18,000 amongst his two daughter and three sons. Each daughter received thrice the amount as each the sons. How much amount did each daughter receive?
(a) Rs. 12,000 (b) Rs. 72,000 (c) Rs. 24,000 (d) None of these

26. $(63)^2 \div (?)^2 + 3^2 = 58$
(a) 81 (b) 6 (c) 9 (d) 36

27. $\frac{25 \times 90}{12\% \text{ of } 250} = ?$
(a) 50 (b) 80 (c) 75 (d) 45

28. The cost of 4 bags and 122 purses is Rs. 1,520. What is the cost of 10 bags and 305 purses ?
(a) Rs. 3,600 (b) Rs. 3,500 (c) Rs. 4,000 (d) None of these

29. In how many different ways can the letters of the word SCENIC be arranged ?
(a) 120 (b) 720 (c) 60 (d) 360

30. 8452 + 1208 = ? × 28
(a) 345 (b) 365 (c) 355 (d) 325

31. (3750 - 2580) ÷ 25 ×6 = ?
(a) 7.80 (b) 280.80 (c) 15.80 (d) 250.80

32. $\sqrt{1764} \times \sqrt{576} + (4)^2 = (?)^2$
(a) 32 (b) 36 (c) 28 (d) 24

33. In a sale, a discount of 15% was available on all the articles. If Vinit purchased an article for Rs. 4,284 in the sale, what was the actual selling price of the articles?
(a) Rs. 5,050 (b) Rs. 5,000 (c) Rs. 5,140 (d) None of these

34. If the numerator of a fraction is increased by 200% and the denominator of the fraction is increased by 120%, the resultant fraction is $\frac{9}{11}$.
(a) $\frac{2}{5}$ (b) $\frac{4}{5}$ (c) $\frac{1}{5}$ (d) $\frac{3}{5}$ e) None of these

35. 55% of 560 - 28% of ? = 229.6
(a) 250 (b) 260 (c) 300 (d) None of these

36. The area of a circular plot is twice the area of a rectangular plot. If the area of the rectangular plot is 11088 sq. metres, what is the perimeter of the circular plot?
(a) 484 metres (b) 572 metres (c) 528 metres (d) 440 metres

37. (10248 ÷ 56) - (7568 ÷ ?) = 11
(a) 42 (b) 54 (c) 48 (d) None of these

38. $\left(74 \times \sqrt{676}\right) - 42 \times \sqrt{?} = 496$
(a) 1024 (b) 1296 (c) 1156 (d) 1089

39. The sum of the two digits of a two-digit number and the difference between the two digits of the two-digit number is 8, what is the two digit number?
(a) 80 (b) 44 (c) 88 (d) Cannot be determined e) None of these

40. The cost of 14 kgs. of rice is Rs. 672 the cost of 12 kgs of wheat is Rs. 432 and the cost of 18 kgs sugar is Rs. 504. What is the total cost of 20 kgs of rice, 15 kgs wheat and 10 kgs of sugar ?
(a) Rs. 1,898 (b) Rs. 1,780 (c) Rs. 2,020 (d) Rs. 1,960

ENGLISH

Direction (Qs. 41–45) : *Read the sentence to find out whether there is any grammatical error in it. The error, if any, will be in one part of the sentence. The number of that part is the answer. If there is no error, the answer is (e) i.e. 'No error' (Ignore the errors of punctuation, if any).*

41. The noise was so faintly (a) / that one had to strain (b) / one's ears to hear it (c) / No error (d)

42. When he found out that (a) / the girls had escaped (b) / he was absolute irritated and furious. (c) / No error (d)

43. The weather is (a) / much more warmer that it was (b) / a few days ago (c) / No error (d)

44. A vast numbers of people greeted (a) / the film star on his arrival (b) / at the airport (c) / No error (d)

45. When I heard footsteps (a) / behind me I was being scred (b) / that I would be attacked (c) / No error (d)

Direction (Qs. 46–50) : *Pick out the most effective word given from the to fill in the blanks to make the sentence meaningfully complete.*

46. We were so late we ... ... had time to catch the train.
(a) nearly (b) almost (c) hardly (d) simply

47. He ... ... to all his friends that he was getting married.
(a) told (b) related (c) announced (d) spoke

48. Today's paper ... ... that we shall have an election this years.
(a) states (b) admits (c) expressed (d) proposes

49. Has the committee ... ... a decision yet?
(a) done (b) made (c) confronted (d) arrived

50. The old man was ... ... by a truck on the zebra crossing on the main road.
(a) got hit (b) run across (c) run out (d) knocked down

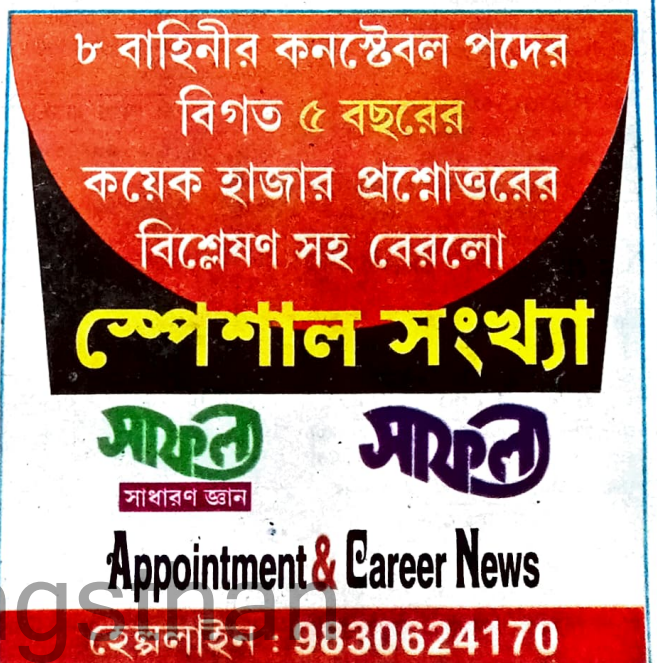

Direction (Qs. 51–55) : *Rearrange the following six sentences A, B, C, D, E and F, in the proper sequence so as to form a meaningful paragraph. Then answer the questions given below them.*

A. "Certainly" aid the wolf and began to howl. B. know" said the sheep but please grant me my last wish C. Hearing him howl the farmer's dogs rushed to the spot and drove him away. D. A young wolf cornered sheep in the farm. E. My wish is that you sing me

Karmasangsthan

escape from me", said the proud wolf.

51. Which of the following should be the SIXTH (LAST) sentence after the rearrangement?
(a) E (b) B (c) D (d) C

52. Which of the following should be the FIRST sentence after the rearrangement?
(a) A (b) D (c) F (d) C

53. Which of the following should be the FIFTH sentence after the rearrangement ?
(a) A (b) D (c) F (d) B

54. Which of the following should be the SECOND sentence after the rearrangement?
(a) B (b) C (c) E (d) F

55. Which of the following should be the FOURTH sentence after the rearrangement?
(a) D (b) F (c) B (d) E

Direction (Qs. 56–60) : *Choose the appropriate preposition to fill in the blank.*

56. Tagore was awarded the Nobel Prize _____ literature.
(a) in (b) of (c) for (d) about

57. A miser cannot part _____ his gold.
(a) from (b) to (c) of (d) with

58. Sabitri got divorce _____ her husband.
(a) from (b) of (c) to (d) at

59. I can write a book _____ grammar.
(a) on (b) of (c) about (d) in

60. Employees who have twenty-five years' service become entitled _____ a pension.
(a) of (b) on (c) to (d) towards

GENERAL INTELLIGENCE

61. In a certain code KINETIC is written as TICDKIN. How is MACHINE written in that code?
(a) ENIGMAC (b) INEGMAC (c) INEGCAM (d) ENIGCAM

62. If P means '×', Q means '÷', R means '-' and S means '+' then - 46 R 12 P 3 S 18 Q 9 = ?
(a) 13.3 (b) 014 (c) 36.5 (d) 12

63. If each vowel of the word DEFAULTS is changed to the next letter in the English alphabetical series and each consonant is changed to the previous letter in the English alphabetical series, how many alphabets will appear twice in the new formation?
(a) None (b) One (c) Two (d) Three

64. 'VT' is related to 'GO' in the same way as 'MK' is related to -
(a) HF (b) IG (c) RP (d) JG

65. The positions of how many digits will remain the same if the digits in the number 35928164 are rearranged in the ascending order from left to right ?
(a) None (b) One (c) Two (d) Three

66. There are four bags T, S, V and W, each having a different weight. Bag T is lighter only than S. V is lighter than W and W is lighter than T. Which of the four bags is the lightest?
(a) S (b) W (c) T (d) V

67. If it possible to make only one meaningful word with the first, fifth, seventh and the eleventh letters of the word RECIPROCATE which would be the second letter of the word from the left? If more than one such word can be formed give X as the answer. If no such word can be formed, give Z as your answer.
(a) R (b) P (c) E (d) X

68. Meghna drives 10 km. towards South, takes a right turn and drives 6 km. She then takes another right turn, drives 10 km. and stops. How far is she from the starting point ?
(a) 16 km (b) 6 km (c) 4 km (d) 12 km

Direction (Qs. 69–73) : *Study the following information carefully and answer the given questions.*

Eight friends L, M, P, Q, R, S, T and V are sitting around a circle facing the centre. L sits third to the right of M and L sits second to the left of P. R and S sit next to each other and none of them is an immediate neighbour of L. Q sits second to the right of T. V sits second to the right of S.

69. Who sits third to the left of V?
(a) Q (b) R (c) P (d) L

70. Which of the following pairs represents the immediate neighbours of P ?
(a) RS (b) QT (c) MP (d) RQ

71. In which of the following groups of people is the third person sitting exactly in the middle of the first and the second persons?
(a) PRS (b) MST (c) IAT (d) MPR

72. Four of the following five are alike in a certain way based on their positions in the above arrangement and so form a group. Which is the one that does not belong to that group?
(a) SQ (b) PT (c) VR (d) VP

73. Starting from L, if all the friends are made to sit in the alphabetical order of their names in the clock wise direction, the positions of how many (except L) will remain unchanged ?
(a) None (b) One (c) Two (d) Three

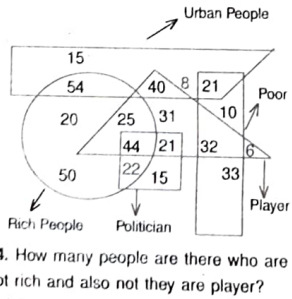

Direction (74–78) : *Study the following diagram. The numbers represent the number of persons in given categories.*

74. How many people are there who are not rich and also not they are player?
(a) 21 (b) 36 (c) 15 (d) None

75. How many people are there who are poor but do not live in urban areas?
(a) 10 (b) 42 (c) 33 (d) 75

76. How many people are there who are politicians as well as players?
(a) 65 (b) 36 (c) 66 (d) 102

77. How many politicians live in urban areas?
(a) 65 (b) 66 (c) 37 (d) None

78. How many rich players are there?
(a) 66 (b) 91 (c) 69 (d) 44

79. How many rich people are neither urban, nor politician, nor they are player?
(a) 72 (b) 50 (c) 20 (d) 70

80. How many urban rich people are there?
(a) 48 (b) 54 (c) 29 (d) 15

৮ কেন্দ্রীয় বাহিনীর কনস্টেবল

উত্তর

GENERAL KNOWLEDGE

1(b). 2(b). 3(c). 4(b). 5(d). 6(d). 7(c). 8(b). 9(a). 10(a). 11(a). 12(b). 13(d). 14(d). 15(b). 16(b). 17(c). 18(c). 19(a). 20(d).

MATHEMATICS

21(d). 22(d).

23(c). 40 metre × 25 = Rs. 1000/-.

24(d). 25(d). মনে করি, তার পুত্ররা প্রত্যেকে x টাকা পেয়েছে।

তাহলে x + x + x + 3x + 3x = 1,18,000

তাহলে 9x = 1,18,000

তাহলে প্রত্যেকটি মেয়ে পেয়েছে $\frac{118000}{3} = 39333\frac{1}{3}$ টাকা। **26(c). 27(c).**

28(d). (4 bags+122 purses) × 2.5 times = 10 bags + 305 purses = 1520 × 2.5 = Rs. 3,800/-.

29(d). 30(a). 31(b). 32(a).

33(d). 85% of selling price = 4284

তাহলে 100% of selling price = $\frac{4284 \times 100}{85}$ = Rs. 5040/-.

34(d). 35(d).

36(c). Area of circular plot = 11088 × 2 = 22176 sq. metre.

আমরা জানি, $\pi r^2 = 22176$

তাহলে $r^2 = 7056$ বা, r = 84.

তাহলে পরিসীমা = $2\pi r = 2 \times \frac{22}{7} \times 84$ = 528 metre.

37(d). 38(c). 39(b).

40(b). Rice per kg = $\frac{672}{14}$ = 48/-

Wheat per kg = $\frac{432}{12}$ = 36/-

Sugar per kg = $\frac{504}{18}$ = 28/-

তাহলে Total Cost = (20×48) + (15×36) + (10×28) = Rs. 1780/-.

ENGLISH

41(a). faintly-এর বদলে faint হবে, যেহেতু noise একটি noun শব্দ, তাই এখানে adverb বসবে না।

42(c). absolute এর বদলে absolutely হবে।

43(b). much more warmer that it was-এর বদলে much warmer than that it was হবে।

44(a). numbers-এর বদলে number হবে।

45(b). I was being scared-এর বদলে I was scared হবে।

46(c). 47(d). 48(a). 49(b). 50(d). 51(d). 52(b). 53(a). 54(d). 55(d). 56(c). 57(d). 58(a). 59(a). 60(c).

GENERAL INTELLIGENCE

61(b). 62(d). 63(a). 64(a). 65(a). 66(d). 67(d).

68(b).

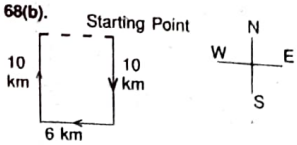

Starting Point to finishing point = 6 km.

69–

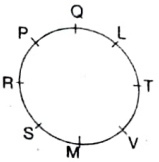

73 : The sitting arrangement is :

69(b). 70(d). 71(c). 72(d). 73(a). 74(c). 75(d). 76(a). 77(d). 78(c). 79(d). 80(b).

৫৬৭ অপারেটর, ড্রাইভার

১ পাতার পর

জন ছেলে নিচ্ছে। কারা কোন পদের জন্য যোগ্য।

সিরিয়াল নং ৩ : ড্রাইভার মেকানিক্যাল ট্রান্সপোর্ট (অর্ডিনারি গ্রেড)। মাধ্যমিক পাশরা ভারি গাড়ি চালানোর বৈধ লাইসেন্স থাকলে যোগ্য। বয়স হতে হবে ১৮ থেকে ২৭ বছরের মধ্যে। মূল মাইনে : ১৯,৯০০-৬৩,২০০ টাকা। শূন্যপদ : ৯টি (জেনা: ৪, তঃজাঃ ৩, ও.বি.সি. ২)।

সিরিয়াল নং ৪ : ভেহিকল মেকানিক। মাধ্যমিক পাশরা আই.টি.আই. আই.টি.সি. বা, এন.সি.টি.ভি.টি. থেকে মোটর ভেহিক্যাল মেকানিক /ডিজেল /হীট ইঞ্জিন ট্রেডের সার্টিফিকেট কোর্স পাশ হলে আবেদন করতে পারেন। বয়স হতে হবে ১৮ থেকে ২৭ বছরের মধ্যে। মূল মাইনে : ১৯,৯০০-৬৩,২০০ টাকা। শূন্যপদ : ২৩৬টি (জেনা: ১১৯, তঃজাঃ ৩৬, তঃউঃজাঃ ১৪, ও.বি.সি. ৪৪, ই.ডব্লু.এস. ২৩)।

সিরিয়াল নং ৭ : মাল্টি স্কিল্ড ওয়ার্কার (পেইন্টার)। মাধ্যমিক পাশরা আই.টি.আই. থেকে পেইন্টার ট্রেডের সার্টিফিকেট কোর্স পাশ হলে যোগ্য। বয়স হতে হবে ১৮ থেকে ২৫ বছরের মধ্যে। মূল মাইনে : ১৮,০০০-৫৬,৯০০ টাকা। শূন্যপদ : ৫টি (তঃজাঃ ২, তঃউঃজাঃ ১, ও.বি.সি. ২)।

সিরিয়াল নং ৮ : মাল্টি স্কিল্ড ওয়ার্কার (মেস ওয়েটার)। মাধ্যমিক পাশরা সংশ্লিষ্ট ট্রেডে দক্ষতা থাকলে আবেদন করতে পারেন। বয়স ও মাইনে ওপরের মতো। শূন্যপদ : ১টি (জেনা:)।

সিরিয়াল নং ৬ : মাল্টি স্কিল্ড ওয়ার্কার (ম্যাসন)। মাধ্যমিক পাশরা বিল্ডিং কনস্ট্রাকশন বা, ব্রিক্স ম্যাসন ট্রেডের সার্টিফিকেট কোর্স পাশ হলে আবেদন করতে পারেন। বয়স ও মাইনে ওপরের মতো। শূন্যপদ : ১৪৯টি (জেনা: ৫২, তঃজাঃ ২৬, তঃউঃজাঃ ৫, ও.বি.সি. ৫২, ই.ডব্লু.এস. ১৪)।

সিরিয়াল নং ৫ : মাল্টি স্কিল্ড ওয়ার্কার (ড্রিলার)। মাধ্যমিক পাশরা সংশ্লিষ্ট ট্রেডে দক্ষতা থাকলে যোগ্য। বয়স ও মাইনে ওপরের মতো। শূন্যপদ : ১১টি (জেনা: ৪, তঃউঃজাঃ ১, ও.বি.সি. ৫, ই.ডব্লু.এস. ১)।

সিরিয়াল নং 06: অপারেটর (কমিউনিকেশন)। মাধ্যমিক পাশরা আই.টি.আই. থেকে ওয়্যারলেস অপারেটর বা, রেডিও মেকানিক ট্রেডে সার্টিফিকেট কোর্স পাশ হলে যোগ্য। বয়স হতে হবে ১৮ থেকে ২৭ বছরের মধ্যে। মূল মাইনে ১৯,৯০০-৬৩,২০০ টাকা। শূন্যপদ : ৫৫টি (জেনা: ৬২, তঃজাঃ ২৫, তঃউঃজাঃ ৯, ও.বি.সি. ৪৩, ই.ডব্লু.এস. ১৫)।

সিরিয়াল নং 01: রেডিও মেকানিক। মাধ্যমিক পাশরা আই.টি.আই., আই.টি.সি. বা, এন.সি.টি.ভি.টি. থেকে রেডিও মেকানিক ট্রেডের সার্টিফিকেট কোর্স পাশ হলে আর কোনো সংস্থায় অন্তত ২ বছর কাজের অভিজ্ঞতা থাকলে যোগ্য। বয়স হতে হবে ১৮ থেকে ২৭ বছরের মধ্যে। মূল মাইনে : ২৫,৫০০-৮১,১০০ টাকা। শূন্যপদ : ২টি (জেনা:)।

বয়স : ওপরের সব পদের বেলায় বয়স গুণতে হবে ২০-২-২০২৩ এর হিসাবে। তপশিলীরা ৫ বছর, ও.বি.সি. প্রার্থীরা ৩ বছর, প্রতিবন্ধীরা ১০ বছর আর বিভাগীয় কর্মী ও প্রাক্তন সমরকর্মীরা যথারীতি বয়সে ছাড় পাবেন। শরীরের মাপজোখ হতে হবে লম্বায় অন্তত ১৫৭ সেমি, বুকের ছাতি না-ফুলিয়ে ৭৫ সেমি, ফুলিয়ে ৮০ সেমি আর অন্তত ৫০ কেজি ওজন। সিকিম, ত্রিপুরা-সহ উত্তর পূর্বাঞ্চল ও দার্জিলিং জেলার পার্বত্য এলাকার বাসিন্দারা লম্বায় ৫ সেমি ও ওজনে ২.৫ কেজি ছাড় পাবেন। দৃষ্টিশক্তি হতে হবে ভালো চোখে ৬/১২ ও খারাপ চোখে ৬/৩৬ আর কাছের বেলায় ভালো চোখে ০.৬ বা, J2 ও খারাপ চোখে 1 বা, J6. ড্রাইভার পদের বেলায় চশমা ছাড়া দু'চোখে ৬/১২, ভালো চোখে ৬/৬ কিংবা খারাপ চোখে ৬/৩৬। কাছের বেলায় চশমা ছাড়া ভালো চোখে ০.৬ বা, J2 ও খারাপ চোখে 1 বা, J6. মহিলারা কোনো পদেই আবেদনের যোগ্য নন। **বিজ্ঞপ্তি নং : 04/2022.**

প্রার্থী বাছাই পদ্ধতি : প্রার্থী বাছাইয়ের জন্য প্রথমে শারীরিক সক্ষমতার পরীক্ষা হবে। তাতে সফল হলে মোট শূন্যপদের ১০ গুণ প্রার্থীকে লিখিত পরীক্ষার জন্য ডাকা হবে। তারপর প্র্যাক্টিক্যাল টেস্ট হবে। শারীরিক সক্ষমতার পরীক্ষায় ১০ মিনিটে এক মাইল দৌড়তে হবে। সব পরীক্ষা হবে এই কেন্দ্রে : BRO School & Centre (Formerly known as GREF Centre & Records), Dighi Camp, Alandi Road, Pune-411015.

দরখাস্ত করার পদ্ধতি : দরখাস্ত করবেন নির্দিষ্ট ফর্মে। দরখাস্তের ফর্ম ডাউনলোড করতে পারবেন এই ওয়েবসাইট থেকে : www.bro.nic.in পূরণ-করা দরখাস্তের সঙ্গে দেবেন : (ক) এখনকার তোলা ৩ কপি পাশপোর্ট মাপের রঙিন ফটো (১ কপি দরখাস্তের নির্দিষ্ট জায়গায় সেঁটে ১ কপি অ্যাডমিট কার্ডে সেঁটে ও আরেক কপি দরখাস্তের সঙ্গে গোঁথে), (খ) বয়স, শিক্ষাগত যোগ্যতা, কাস্ট সার্টিফিকেট ইত্যাদি প্রমাণপত্রের স্ব-প্রত্যয়িত নকল, (গ) বাসিন্দা সার্টিফিকেটের স্ব-প্রত্যয়িত নকল, (ঘ) পরীক্ষা ফী বাবদ ৫০ টাকার ই-রিসিপ্ট (দরখাস্ত করার আগে টাকা অনলাইনে জমা দেবেন এই লিঙ্কে https://www.onlinesbi.sbi/sbicollect/icollecthome.htm?corpID=1232156 ও ই-রিসিপ্ট প্রিন্ট করে নেবেন) (তপশিলী ও প্রতিবন্ধীদের ফী লাগবে না)। খামের ভরা খামের ওপর লিখবেন 'APPLICATION FOR THE POST OF .....CATEGORY UR / SC/ ST/ OBC /EWS/ PwBD/ESM/ CPL. WEIGHTAGE PERCENTAGE IN ESSENTIAL QUALIFICATION.....'. দরখাস্ত পাঠাবেন রেজিস্ট্রি ডাকে। দরখাস্ত চাই ২০ ফেব্রুয়ারির মধ্যে। এই ঠিকানায় : The Commandant, BRO School & Cente, Dighi Camp, Pune - 411015.

Karmasangsthan

চাকরির পরীক্ষার গাইড

জেনারেল ইংলিশ

Direction (Qs. 1-2): In each of the questions a set of three words is given which are the different meanings of a certain word. Choose the word out of the marked (A), (B), (C) and (D).

1. Roughly, loose, imprecise
(A) actual (B) approximate (C) sparse (D) unscrewed

2. Refuse, reject, spurn
(A) condemn (B) deny (C) repudiate (D) scorn

Direction (Qs. 3-7): In each of the five questions four idiomatic comparisons marked (A), (B), (C) and (D) are given. One of these is incorrectly matched. Find out that one.

3. as cold as ice (A)/ as cold as a frog (B)/ as cold as a cucumber (C)/ as cold as a stone (D).
4. as black as pitch (A)/ as black as midnight (B)/ as black as soot (C)/ as black as a bat (D).
5. as greedy as a dog (A) as greedy as a lamb (B)/ as greedy as pig (C)/ as greedy as a wolf (D).
6. as dry as a bone (A)/ as dry as a stick (B)/ as dry as a rock (C)/ as dry as dust (D).
7. as silent as the grave (A)/ as silent as the dead (B)/ as silent as an eel (C)/ as silent as the stars (D).

Direction (Qs. 8-10): In the following three questions, sentences are given with blanks to be filled by prepositions. Four alternative sets of prepositions are suggested. Choose the correct set.

8. I do not concur .....you....that opinion
(A) by, for (B) with, in (C) with, for (D) to, for
9. I exchanged ... him my gramophone .... a camera.
(A) with, to (B) for, with (C) with, for (D) to, for
10. Let us vie..... one another.... doing good.
(A) with, in (B) for, for (C) with, on (D) to, for

Direction (Qs. 11–15) : *Pick out the most effective word from the given words to fill in the blank to make the sentence meaningfully complete.*

11. The question is likely to become — in view of the approaching elections.
(A) Ignored (B) Politicised (C) Materialised (D) Answered
12. It seems that the administration is in no hurry to — the matters right.
(A) Implement (B) Ignore (C) Listen to (D) Set
13. Nationalisation is no longer the — for industrial ills.
(A) Panacea (B) Boon (C) Bane (D) Cause
14. The India banking industry is sick today and the cure is to — it from a staff-oriented to a customer-oriented competitive industry.
(A) Revert (B) Divert (C) Convert (D) Conserve
15. The government should not — to the pressure tactics of the employee's union.
(A) Overcome (B) Accept (C) Ignore (D) Succumb

Direction (Qs. 16–20) : *In the following passed some of the words have been left out. First read the passage over and try to understand what it is all about. Then fill in the blanks with the help of the alternatives given.*

An old lady was walking down the middle of the street in a large city to the 1 confusion of the traffic and with no small 2 to herself. It was pointed out to her that the 3 was the place for foot passengers, but she replied, 'I am going to walk where I like. We have got 4 now". It did not 5 to the old lady that if liberty entitled the foot passengers to walk down the middle of the road, it also entitled the cab driver to drive on the pavement.

16. (A) greater (B) small (C) great (D) dangerous
17. (A) liberty (B) fear (C) guilt (D) peril
18. (A) street (B) pavement (C) road (D) corner
19. (A) libbrty (B) freedom (C) latches (D) concession
20. (A) happen (B) make (C) occur (D) like

Direction (Qs. 21 & 22) : *Pick out the most effective word from the given words to fill in the blanks.*

21. He saw the river into its full stream.
(A) Wafting (b) spurting (C) flowing (D) pouring
22. Kamal the Doctorate of Science after much effort.
(A) won (B) obtained (C) got (D) received

Direction (Qs. 23–25) : *Pick out the word that is most OPPOSITE in meaning to the word printed in bold.*

23. **EXPEDIENT**
(A) Untimely (B) unsuitable (C) advisable (D) unprofitable
24. **STRIVES**
(A) delinks (B) reaches (C) endeavours (D) desists
25. **SENSITIVE**
(A) insusceptible (B) appreciable (C) ascetic (D) reactionary

Directions (Qs. 26-27) : *Choose the word which expresses the same meaning of the word used in capitals.*

26. **CHIVALROUS**
(A) coarse (B) wellbred
(C) gallant (D) fashioned
27. **PARAPHERNALIA**
(A) personal (B) longing (C) odds and ends (D) useless baggage

Directions (Qs. 28–32) : *In the following questions, each question consists of an incomplete sentence. Four words / phrases, marked (A), (B), (C) & (D) are given beneath the sentences. You are to choose the one word or phrase that best completes the sentence.*

28. Flight nineteen from New York and Washington is now arriving at ...
(A) gate two (B) the gate two (C) the two gate (D) second gate
29. ____ 1000 species of finch have been identified.
(A) As many as (B) As many (C) As much (D) Much as
30. The greater the demand ___ the price.
(A) higher (B) high (C) the higher (D) the high
31. The United States is ___ that there are five time Jones.
(A) much big (B) too big (C) so big (D) very big
32. Benjamin West contributed a great deal to American art ___.
(A) Painting, teaching and lecturing (B) Painting, as a teacher and lecturer (C) Painting, teaching and as a lecturer (D) Painting, a teacher and a lecturer.

Directions (Qs. 33-37) : Find out which part of a sentence (ABC) has an error. If there is no error, mark your answer as (D)

33. The information officer at the bank (A)/told his customers that (B)/ there was several different kinds of checking accounts available (C)/ No error (D).
34. The first electric lamp has (A)/ two carbon rods from which vapour serves (B)/ to conduct the current across the gap (C)/ No error (D).
35. The department of Fine Arts and Architecture has (A)/ been criticized for not having (B)/ much required courses scheduled for this semester (C)/ No error (D).
36. In order to get married in this state (A)/ one must present a medical report (B)/ along with your identification (C)/ No error (D).
37. Although no country has exactly the same folk music (A)/ like that of any other, it is significant (B)/ that similar songs exist among widely separated people(C)/ No error (D).

সেকেন্ডে উত্তরের কৌশল

1(B). Roughly – মোটামুটিভাবে, loose – অনাবদ্ধ, Imprecise – সংক্ষিপ্তভাবে নয়। actual – সঠিক, approximate – প্রায়, sparse – বিরল, unscrewed – স্ক্রু খুলে, rude – কঠোর। **2(D).** Refuse – অস্বীকৃত বা পরিত্যক্ত, reject – বাতিল, spurn – ঠেলে ফেলা। Condemn – তিরস্কার করা বা দোষী সাব্যস্ত করা, deny – অস্বীকার করা, repudiate – দূর করা, scorn – অবজ্ঞা, abandoned – পরিত্যক্ত। **3(C).** Cucumber – শব্দ বা কাঁকুড়। বরফ, ব্যাঙ বা পাথরের উপরিতল যেমন ঠান্ডা, কাঁকুর বা শসার গা তেমন ঠান্ডা নয়। **4(D).** Soot – ঝুল বা ভুষো। Bat – বাদুড়। বাদুড়ের গায়ের রঙ পুরো কালো নয়। **5(B).** Lamb – ভেঁড়া, লোভী নয়, বরং বোকা বলেই পরিচিত। **6(C).** ধুলো, হাড় ও লাঠি যেমন শুকনো, পাথর তেমন শুকনো হয় না। **7(C).** eel – বাইন বা তোরা মাছ। এই মাছটি কিন্তু ছটফটে হয়। **8(B).** Concur – একমত হওয়া। কারো সঙ্গে একমত হওয়ার ক্ষেত্রে preposition হিসাবে 'with' আসবে, কোনো বিষয় হলে preposition হিসাবে 'in' বসবে। **9(C).** Exchange – বিনিময় করা। কারো সঙ্গে বিনিময় করলে preposition হিসাবে with ও কোনো কিছু বিনিময় করলে preposition হিসাবে 'for' বসবে। **10(A).** Vie – প্রতিযোগিতা করা। কারো সঙ্গে প্রতিযোগিতা করলে preposition হিসাবে 'with' ও কোনো ব্যাপারে প্রতিযোগিতা হলে preposition হিসাবে 'in' বসবে। **11(B).** Ignored — অগ্রাহ্য; প্রত্যাখ্যাত; Politicised — রাজনীতি সংক্রান্ত করা হয়েছিল; Materialised — বাস্তবে পরিণত করেছিল; Answered — উত্তর করেছিল; Extinct — নির্বাপিত। **12(D).** Implement — কার্যে পরিণত করা, Listen — শোনা; Encourage — অনুপ্রাণিত করা। **13(A).** Panacea — সর্ব রোগনিবারক ঔষধ; Boon — উপহার, আশীর্বাদ; Bane — বিষ; সর্বনাশের কারণ। **14(C).** Revert — পূর্বাবস্থায় বা পূর্ব-অধিকারীর নিকট ফিরিয়া আশা; Divert — কাজকর্ম বা পড়াশুনা হতে অন্যমনস্ক করা; Convert — পরিবর্তিত করা; Conserve — সংরক্ষণ করা; Controvert — আপত্তি করা; বিতর্ক করা। **15(D).** Overcome — জয় করা; Succumb — দমিয়া যাওয়া; Respect — সম্মান করা।

16 থেকে **20** নম্বর প্রশ্নের উত্তর চটপট দিতে হলে আগে passageটি ভালোভাবে পড়ে বুঝতে হবে। **16(C).** Confusion, অর্থাৎ সংশয় কখনো ছোটো হয় না। বড় হয়, কিন্তু বৃহত্তর (greater) বা সাঙ্ঘাতিক (dangerous) হয় না। **17(E).** এখানে যতগুলি উত্তর আছে তার মধ্যে peril- দায় অর্থে বসতে পারে। কিন্তু liberty – মুক্তি, guilt – পাপ, fear – ভয়। **18(B).** পথচারীদের হাঁটার জায়গার নাম ফুটপাত বা pavement. তাই এখানে pavement বসবে। **19(A).** We have got-এর পর এক্ষেত্রে স্বাধীনতা শব্দ বসবে। freedom শব্দের অর্থ কোনো দেশের স্বাধীনতা। আর ব্যক্তি বিশেষের হলে liberty বসবে। **20(C)** কোনো ঘটনা ঘটলে happen বসে। কিন্তু মনের মধ্যে কিছু উদিত হলে occur বসে। তাই বৃদ্ধার মনের মধ্যে একবারও পাক খেল না যে রাস্তার মাঝখান দিয়ে পথচারীরা গেলে, গাড়ির ড্রাইভাররা ফুটপাথ দিয়ে গাড়ি চালানোর অবাধ স্বাধীনতা পাবে। **21(C).** pouring – ভর্তি করা, spurting – স্রোতের আকারে বেরোনো, flowing – বহা, wafting – ভাসা বা উড়ে যাওয়া। এখানে নদী আছে বলে flowing বসবে। **22(B).** ডক্টরেট পাওয়া অর্থে সব সময় obtained বসবে। কারণ, খেটে অর্জন করতে হয়। **23(B).** EXPEDIENT – উপযোগী, untimely – অসময়োচিত, unprofitable – অলাভজনক। **24(D).** STRIVES – চেষ্টা করা, delink – সংযোগ বিচ্ছিন্ন করা, reach – পৌঁছনো, endeavour – উদ্যম, desist – ক্ষান্ত হওয়া। **25(A).** SENSITIVE – অনুভূতিসম্পন্ন, insusceptible – তীক্ষ্ণানুভূতিহীন, appreciable – প্রশংসার যোগ্য, ascetic – সন্ন্যাসী, reactionary – প্রতিক্রিয়াশীল। **26(C).** CHIVALROUS শব্দটির অর্থ সাহসী; শিষ্টাচারী। Coarse – অসভ্য; **27(D).** PARAPHERNALIA শব্দটির অর্থ ব্যক্তিগত জিনিসপত্র। Personal – ব্যক্তিগত, Longing – আকাঙ্ক্ষা; Odds and ends – টুকরো-টুকরো জিনিস; Useless baggage –অপ্রয়োজনীয় জিনিসপত্র। Gallant – সাহসী; Fashioned – নির্মিত। **28(A).** এখানে উত্তরগুলির মধ্যে 'Second gate'-এর আগে 'the' থাকলে সঠিক উত্তর হত। কিন্তু গেট নং ১, ২ বা ৩ থাকলে তার আগে কখনো 'the' বসবে না। প্রথম, দ্বিতীয় ইত্যাদি ordinal সংখ্যার আগে 'the' বসে। কিন্তু ১, ২ ইত্যাদি Cardinal সংখ্যার আগে কখনো 'the' বসে না। **29(A).** many ব্যবহৃত হয় গণনাযোগ্য 'বহু'-র ক্ষেত্রে। কিন্তু যদি অগণনাযোগ্য বহু পরিমাণ বোঝায় তবে বসে much. গণনযোগ্য সংখ্যা থাকলে 'many'-র আগে 'as' বসলে পরেও 'as' বসবে। **30(C).** যখন কোনো ব্যক্তি বা বস্তুর মানের (Quality) সঙ্গে অপর কোনো মানের তুলনা করা হয়, তখন প্রত্যেক adjective'এর আগে 'the' বসে। **31(C).** কোনো complex sentence'এ দুটি clause-এর মধ্যে পরের clauseটি যদি that দিয়ে শুরু হয়, তবে সেক্ষেত্রে প্রথম clause-এর adjective-এর আগে So বসবে। **32(A).** কর্ম হিসাবে কোনো বাক্যে যখন একাধিক গুণ বসে, তখন সব গুণের বা কাজের ক্ষেত্রেই ক্রিয়াপদের Gerund রূপ বসে। object হিসাবে ক্রিয়াপদ এলেই Gerund রূপ হবে। কোনো ক্রিয়াপদ যখন বিশেষ্য রূপে বসে, তখন ক্রিয়াপদের গায়ে 'ing' বসে 'Gerund' রূপ হয়। **33(C).**যখন কোনো বাক্য বা কোনো Clause 'there' দিয়ে শুরু হয়, তখন তার সাহায্যকারী ক্রিয়াপদটি একবচন কি বহুবচনের হবে তা নির্ভর করবে 'there' দিয়ে শুরু হওয়া বাক্যটির subjectটির ওপর। **34(B)** এখানে একই বাক্যের দুটি clause-এর প্রথম ক্রিয়াপদটি অতীতকালের আছে বলে পরের clause-এর ক্রিয়াপদও অতীতকালের হবে। **35(C).** গোণার (count) যোগ্য কোনো বস্তু বা সামগ্রীর পরিমাণ অনেক বোঝাতে 'many' বসে। uncountable noun-এর বেলায় বসে 'much'। **36(C).** এই বাক্যটিতে বাক্যের শুরুতেই 'one' থাকায়, পরবর্তী সর্বনাম হিসাবে 'one' বা 'his' বসবে। **37(B).** এখানে প্রথমে same-এর জন্য 'like'-এর বদলে 'as' বসবে।

Karmasangsthan

রাষ্ট্রীয় কেমিক্যাল ফার্টিলাইজারে ১৮১ অপারেটর

নিজস্ব সংবাদদাতা, **মুম্বই** : রাষ্ট্রীয় কেমিক্যাল অ্যান্ড ফার্টিলাইজার্স লিমিটেড 'অপারেটর (কেমিক্যাল) ট্রেনি' পদে ১৮১ জন লোক নিচ্ছে।

পোস্ট কোড : OPTR CHEMTR / 122022: অপারেটর (মেকানিক্যাল) ট্রেনি : ফিজিক্স অন্যতম বিষয় হিসাবে নিয়ে কেমিস্ট্রির বি.এসসি. কোর্স পাশরা মোট অন্তত ৫৫% (তপশিলী হলে ৫০%) নম্বর পেয়ে থাকলে আর এন.সি.ভি.টি.'র অনুমোদিত সংস্থা থেকে অ্যাটেন্ডান্ট অপারেটর (কেমিক্যাল প্ল্যান্ট) ট্রেডের সার্টিফিকেট কোর্স পাশ হলে যোগ্য। বি.এসসি. কোর্স পাশের পর এন.সি.ভি.টি.'র কোর্স পাশ হতে হবে। কেমিক্যাল ইঞ্জিনিয়ারিংয়ের ডিপ্লোমা কোর্স পাশরা মোট অন্তত ৫৫% (তপশিলী হলে ৫০%) নম্বর পেয়ে থাকলে আর ১ বছরের অ্যাপ্রেন্টিস ট্রেনিং করে থাকলেও যোগ্য। সায়েন্স শাখায় উচ্চমাধ্যমিক পাশরা কেমিক্যাল ইঞ্জিনিয়ারিংয়ের ডিপ্লোমা কোর্সের দ্বিতীয় / তৃতীয় সেমেস্টারে ভরতি হয়ে থাকলে আর এক বছরের অ্যাপ্রেন্টিস ট্রেনিং করে থাকলেও যোগ্য।

বয়স : বয়স হতে হবে ১-১২-২০২২'এর হিসাবে ২৯ বছরের মধ্যে। তপশিলীরা ৫ বছর, ও.বি.সি.'রা ৩ বছর ও প্রতিবন্ধীরা যথারীতি বয়সে ছাড় পাবেন।

মূল মাইনে : ২২,০০০-৬০,০০০ টাকা।

শূন্যপদ : ১৮১টি (জেনাঃ ৮০, তঃজাঃ ১৮, তঃউঃজাঃ ১৭, ও.বি.সি. ৪৮, ই.ডব্লু.এস. ১৮)। এর মধ্যে প্রতিবন্ধী ১১টি।

প্রার্থী বাছাই পদ্ধতি : প্রার্থী বাছাই হবে অনলাইন টেস্ট বা, ট্রেড টেস্টের মাধ্যমে। সফল হলে ইন্টারভিউ ও ডাক্তারি পরীক্ষা। কম্পিউটার বেসড টেস্টে ১০০টি অবজেক্টিভ টাইপের প্রশ্ন হবে এইসব বিষয়ে : ৫০টি প্রশ্ন হবে সংশ্লিষ্ট শিক্ষাগত যোগ্যতার ওপর আর ৫০টি প্রশ্ন হবে জেনারেল ইংলিশ, কোয়ান্টিটেটিভ অ্যাপ্টিটিউট, রিজনিং, জেনারেল নলেজ / অ্যাওয়ারনেস। প্রতিটি প্রশ্নে থাকবে ১ নম্বর। নেগেটিভ মার্কিং আছে। সময় থাকবে ৯০ মিনিট। পরীক্ষা হবে মুম্বই ও নাগপুরে। প্রশ্ন হবে ইংরিজিতে। সফল হলে ১০০ নম্বরের ট্রেড টেস্ট।

দরখাস্ত করার পদ্ধতি : দরখাস্ত করবেন অনলাইনে, ১৬ জানুয়ারি পর্যন্ত। এই ওয়েবসাইটে : www.rcfltd.com অনলাইনে দরখাস্ত করার সময় বৈধ ই-মেল আই.ডি. থাকতে হবে। এছাড়াও পাশপোর্ট মাপের ফটো, সিগনেচার, লেফট থাম্ব ইমপ্রেশন ও হ্যান্ড রিটেন ডিক্লারেশন জে.পি.ই.জি. ফর্মাটে স্ক্যান করে নিয়ে যাবেন। এবার ওপরের ওই ওয়েবসাইটে গিয়ে যাবতীয় তথ্য সঠিকভাবে দিয়ে 'সাবমিট' করলেই নাম রেজিস্ট্রেশন হয়ে যাবে। এবার পরীক্ষা ফী বাবদ ৭০০ (তপশিলী, প্রতিবন্ধী ও মহিলাদের ফী লাগবে না) টাকা অনলাইনে জমা দেবেন। টাকা জমা দেওয়ার পর সিস্টেম জেনারেটেড অ্যাপ্লিকেশন ফর্ম প্রিন্ট করে নেবেন। আরো বিস্তারিত তথ্য পাবেন ওপরের ওই ওয়েবসাইটে।

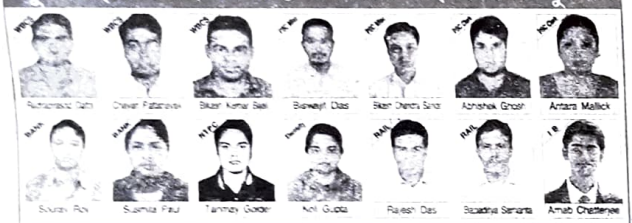

নতুন বছরে কেন্দ্র ও রাজ্য সরকারে বহু চাকরির সুযোগ

সম্প্রতি প্রকাশিত রেল গ্রুপ-ডির লিখিত পরীক্ষায় GSCE ছাত্রছাত্রীদের পাশের হার ৮৫%

WBCS
Preliminary + Main (Compulsory + Sconing Optional) + Interview

TET SSC

Newly launched
Competitive Exams Foundation Course (CEFC)
কোর্স ফি সাধ্যের মধ্যে

Regular Combined
Staff Selection, Bank (P.O. & Clerk), Rail, Police, PSC, Army, LIC etc

Interview & Personality Grooming

Helpline : 9830277100 / 200 / 300 Website : www.gsceindia.org

GSCE পড়লেই সরকারি চাকরি
George Telegraph • Since 1920

রাষ্ট্রীয় কেমিক্যাল ফার্টিলাইজারে ৬৬ টেকনিশিয়ান

নিজস্ব সংবাদদাতা, মুম্বই : রাষ্ট্রীয় কেমিক্যাল অ্যান্ড ফার্টিলাইজার্স লিমিটেড 'টেকনিশিয়ান (মেকানিক্যাল /ইলেক্ট্রিক্যাল / ইন্সট্রুমেন্টেশন)' পদে ৬৬ জন লোক নিচ্ছে। নেওয়া হবে এইসব শাখায় :

পোস্ট কোড : TEC MECH / 122022: টেকনিশিয়ান (মেকানিক্যাল) ট্রেনি : মেকানিক্যাল বা, অ্যালায়েড মেকানিক্যাল শাখার ৩ বছরের ডিপ্লোমা কোর্স পাশরা যোগ্য। সায়েন্স শাখায় উচ্চমাধ্যমিক পাশরা মেকানিক্যাল ইঞ্জিনিয়ারিংয়ের ডিপ্লোমা কোর্সের দ্বিতীয় /তৃতীয় সেমেস্টারে ভরতি হয়ে থাকলে আর ১ বছরের অ্যাপ্রেন্টিস ট্রেনিং করে থাকলেও যোগ্য। শূন্যপদ : ৩৮টি (জেনাঃ ১৬, তঃজাঃ ৩, তঃউঃজাঃ ৪, ও.বি.সি. ১১, ই.ডব্লু.এস. ৪)।

পোস্ট কোড : TEC ELECT / 122022: টেকনিশিয়ান (ইলেক্ট্রিক্যাল) ট্রেনি : ইলেক্ট্রিক্যাল বা, অ্যালায়েড ইলেক্ট্রিক্যাল শাখার ৩ বছরের ডিপ্লোমা কোর্স পাশরা যোগ্য। সায়েন্স শাখায় উচ্চমাধ্যমিক পাশরা মেকানিক্যাল ইঞ্জিনিয়ারিংয়ের ডিপ্লোমা কোর্সের দ্বিতীয় /তৃতীয় সেমেস্টারে ভরতি হয়ে থাকলে আর ১ বছরের অ্যাপ্রেন্টিস ট্রেনিং করে থাকলেও যোগ্য। শূন্যপদ : ১৬টি (জেনাঃ ৮, তঃজাঃ ২, তঃউঃজাঃ ১, ও.বি.সি. ৪, ই.ডব্লু.এস. ১)।

পোস্ট কোড : TEC INSTRU /122022: টেকনিশিয়ান (ইন্সট্রুমেন্টেশন) ট্রেনি : কেমিস্ট্রি অন্যতম বিষয় হিসাবে নিয়ে ফিজিক্সের বি.এসসি. কোর্স পাশরা এন.সি.ভি.টি.'র অনুমোদিত সংস্থা থেকে ইন্সট্রুমেন্ট মেকানিক (কেমিক্যাল প্ল্যান্ট) ট্রেডের সার্টিফিকেট কোর্স পাশ হলে যোগ্য। ইন্সট্রুমেন্টেশন বা, অ্যালায়েড ইন্সট্রুমেন্টেশন শাখার ৩ বছরের ডিপ্লোমা কোর্স পাশরা যোগ্য। সায়েন্স শাখায় উচ্চমাধ্যমিক পাশরা ইন্সট্রুমেন্টেশন ইঞ্জিনিয়ারিংয়ের ডিপ্লোমা কোর্সের দ্বিতীয় /তৃতীয় সেমেস্টারে ভরতি হয়ে থাকলে আর ১ বছরের অ্যাপ্রেন্টিস ট্রেনিং করে থাকলেও যোগ্য। শূন্যপদ : ১২টি (জেনাঃ ৬, তঃজাঃ ১, তঃউঃজাঃ ২, ও.বি.সি. ২, ই.ডব্লু.এস. ১)।

ওপরের সব পদের বেলায় শিক্ষাগত যোগ্যতায় মোট অন্তত ৫৫% (তপশিলী হলে ৫০%) নম্বর পেয়ে থাকতে হবে। শুরুতে ১ বছরের ট্রেনিং।

বয়স : বয়স হতে হবে ১-১২-২০২২'র হিসাবে ২৯ বছরের মধ্যে। তপশিলীরা ৫ বছর, ও.বি.সি.'রা ৩ বছর ও প্রতিবন্ধীরা ১০ বছর বয়সে ছাড় পাবেন।

মূল মাইনে : ২২,০০০-৬০,০০০ টাকা।

প্রার্থী বাছাই পদ্ধতি : প্রার্থী বাছাই হবে অনলাইন টেস্ট বা, ট্রেড টেস্টের মাধ্যমে। সফল হলে ইন্টারভিউ ও ডাক্তারি পরীক্ষা। কম্পিউটার বেসড টেস্টের প্রশ্ন হবে অবজেক্টিভ টাইপের। পরীক্ষা হবে মুম্বই ও নাগপুরে। প্রশ্ন হবে ইংরিজিতে।

দরখাস্ত করার পদ্ধতি : দরখাস্ত করবেন অনলাইনে, ১৬ জানুয়ারি পর্যন্ত। এই ওয়েবসাইটে : www.rcfltd.com অনলাইনে দরখাস্ত করার সময় বৈধ ই-মেল আই.ডি. থাকতে হবে। এছাড়াও পাশপোর্ট মাপের ফটো, সিগনেচার, লেফট থাম্ব ইমপ্রেশন ও হ্যান্ড রিটেন ডিক্লারেশন জে.পি.ই.জি. ফর্মাটে স্ক্যান করে নিয়ে যাবেন। এবার ওপরের ওই ওয়েবসাইটে গিয়ে যাবতীয় তথ্য সঠিকভাবে দিয়ে 'সাবমিট' করলেই নাম রেজিস্ট্রেশন হয়ে যাবে। এবার পরীক্ষা ফী বাবদ ৭০০ (তপশিলী, প্রতিবন্ধী ও মহিলাদের ফী লাগবে না) টাকা অনলাইনে জমা দেবেন। সিস্টেম জেনারেটেড অ্যাপ্লিকেশন ফর্ম প্রিন্ট করে নেবেন। আরো বিস্তারিত তথ্য পাবেন ওপরের ওই ওয়েবসাইটে।

৭৫ ওভারসিয়র

১ পাতার পর

মধ্যে। তপশিলীরা ৫ বছর, ও.বি.সি.'রা ৩ বছর ও প্রতিবন্ধীরা যথারীতি বয়সে ছাড় পাবেন। মূল মাইনে : পে ম্যাট্রিক' লেভেল-IV অনুযায়ী।

শূন্যপদ : ৭৫টি (জেনাঃ ৩৫, জেনাঃ প্রতিবন্ধী ২, জেনাঃ প্রাঃসঃকঃ ৩, জেনাঃ মেধাবী খেলোয়াড় ২, তঃজাঃ ১৭, তঃউঃজাঃ ৪, ও.বি.সি. - এ ক্যাটেগরি ৭, ও.বি.সি. - বি ক্যাটেগরি ৫)। এই পদের Advertisement No. 12 of 2022.

প্রার্থী বাছাই পদ্ধতি : প্রার্থী বাছাই করবে মিউনিসিপ্যাল সার্ভিস কমিশন। প্রথমে লিখিত পরীক্ষা হবে কলকাতায়। ২০০ নম্বরের ১০০টি অবজেক্টিভ মাল্টিপল চয়েজ টাইপের প্রশ্ন হবে এইসব বিষয়ে : (ক) জেনারেল নলেজ, (খ) ইংলিশ, (গ) কারেন্ট অ্যাফেয়ার্স, (ঘ) অঙ্ক, (ঙ) রিজনিং। প্রশ্ন হবে মাধ্যমিক মানের। সময় থাকবে ২ ঘন্টা। প্রশ্ন হবে ইংরিজিতে। নেগেটিভ মার্কিং আছে। প্রতিটি প্রশ্নের ভুল উত্তরের জন্য প্রাপ্ত নম্বর থেকে ১ নম্বর কাটা হবে। লিখিত পরীক্ষায় নির্দিষ্ট কোয়ালিফাইং নম্বর পেলে মোট শূন্যপদের ৫ গুণ প্রার্থীকে পার্সোন্যালিটি টেস্টের জন্য ডাকা হবে। চূড়ান্ত তালিকা তৈরির সময় লিখিত পরীক্ষায় পাওয়া নম্বর ও ইন্টারভিউয়ে পাওয়া নম্বর দেখা হবে। পরীক্ষা সংক্রান্ত বিস্তারিত সিলেবাস পরে আপলোড করা হবে এই ওয়েবসাইটে : www.mscwb.org

দরখাস্ত করার পদ্ধতি : দরখাস্ত করবেন অনলাইনে, ২৮ জানুয়ারির মধ্যে। এই ওয়েবসাইটে : www.mscwb.org এজন্য বৈধ একটি ই-মেল আই.ডি. থাকতে হবে। প্রথমে ওপরের ওই ওয়েবসাইটে গিয়ে যাবতীয় তথ্য দেওয়ার পর সাবমিট করলেই নাম রেজিস্ট্রেশন হয়ে যাবে। তখন পরীক্ষা ফী বাবদ ২০০ (তপশিলী, প্রতিবন্ধী হলে ৫০) টাকা অনলাইনে জমা দেবেন Indiaideas.com Limited (Bill Desk)-এ। টাকা জমা দেওয়ার পর সিস্টেম জেনারেটেড অ্যাপ্লিকেশন ফর্ম প্রিন্ট করে নেবেন। আরো বিস্তারিত তথ্য পাবেন ওই ওয়েবসাইটে।

ভর্তি চলিতেছে

আইটিআই পাঠ্যক্রম
• ইলেক্ট্রিশিয়ান • ফিটার • ওয়েল্ডার • রেফ্রিজারেশন ও এসি মেকানিক • অটোমোবাইল মেকানিক

আংশিক সময়ের পাঠ্যক্রম
• সিভিল ড্রাফটসম্যান • চিপ লেভেল রিপিয়ারিং
• মোবাইল ফোন টেকনিশিয়ান • সিসিটিভি টেকনিশিয়ান

আইটি পাঠ্যক্রম
• কম্পিউটার অ্যাপ্লিকেশন ও প্রোগ্রাম
• কম্পিউটার হার্ডওয়্যার ও নেটওয়ার্কিং
• এফ.এ উইথ জি.এস.টি (Tally Prime) • অটোক্যাড
• 3Ds ম্যাক্স উইথ V-Ray • ডিটিপি
• ভিডিও এডিটিং • ওয়েব টেকনোলজি

মাধ্যমিক 3 উচ্চ মাধ্যমিকের জন্য

"কারিগরী শিক্ষাই, একমাত্র দিতে পারে স্বনির্ভরতা, আত্মবিশ্বাস এবং সুনিশ্চিত ভবিষ্যৎ"

আর্ট এবং ডিজাইন পাঠ্যক্রম
• ফ্যাশান ডিজাইন অ্যান্ড টেকনোলজি
• ইন্টিরিওর ডিজাইন
• মাল্টিমিডিয়া অ্যান্ড অ্যানিমেশন

বিউটি অ্যান্ড ওয়েলনেস
স্কিন | হেয়ার | মেক-আপ

সেফটি ম্যানেজমেন্ট পাঠ্যক্রম
• ডিপ্লোমা ইন ফায়ার অ্যান্ড সেফটি ম্যানেজমেন্ট
• অ্যাডভান্স ডিপ্লোমা ইন ফায়ার অ্যান্ড সেফটি ম্যানেজমেন্ট

FACILITIES
• রেলওয়ে কনসেশন • পৃথক বিভাগ অনুযায়ী কর্মশালা
• ইনটার্নশিপ • ইন্ডাস্ট্রি দ্বারা প্রশিক্ষিত ফ্যাকাল্টি • ইন্ডিভিজুয়াল কেয়ার • সিমুলেশন ভিত্তিক প্রশিক্ষণ • অডিও ভিজুয়াল প্রশিক্ষণ
• নিয়মিত মূল্যায়ন • মক ইন্টারভিউ সেশন • ওয়াই-ফাই ক্যাম্পাস
• গ্রন্থাগার • সেমিনার এবং ফ্যাশন শো
• প্লেসমেন্ট অ্যাসিস্ট্যান্স

SRIMATI TECHNO INSTITUTE
An Institute of Design, IT, Mgmt. & Technical Studies
AN ISO 9001-2015 CERTIFIED INSTITUTE

@ 92300 76099/94
১১৪/২এ, হাজরা রোড, কালীঘাট ফায়ার ব্রিগেডের কাছে, কল-২৬

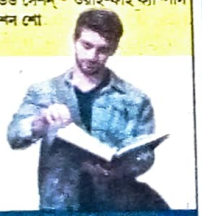

প্লেসমেন্ট সহায়তা

বারুইপুর-92300 62678 | রাজারহাট-92300 62677

অনুসরণ করুন : | www.srimatitechno.org | যোগাযোগের সময় 9.00 AM To 8.00 PM

Owner : Sangsthaan Prakashan Pvt. Ltd., Printer : Mousumi Ghosh, Publisher : Mousumi Ghosh, Published from Flat No. B-3, 2nd Floor, 12/3/4 Jamir Lane, Kolkata - 700 019, Dist. : 24 Parganas (South), West Bengal and Printed from Sangsthaan Prakashan Pvt. Ltd., Vill : Nazirabad - Uchchepota, P.O. : Uchchepota, Gram Panchayet : Kheadaha, Dist. 24 Parganas (South), Kolkata - 700 150, West Bengal, Editor : Mousumi Ghosh. Phone No. : (033) 2460 6211/12, Fax No. : (033) 2460-8233, E-Mail : karmsang@gmail.com

Karmasangsthan